المملكة العربية السعودية

وزارة التعليم
Ministry of Education

قررت وزارة التعليم تدريس
هذا الكتاب وطبعه على نفقتها

الرياضيات

الصف الأول الابتدائي

الفصل الدراسي الثاني

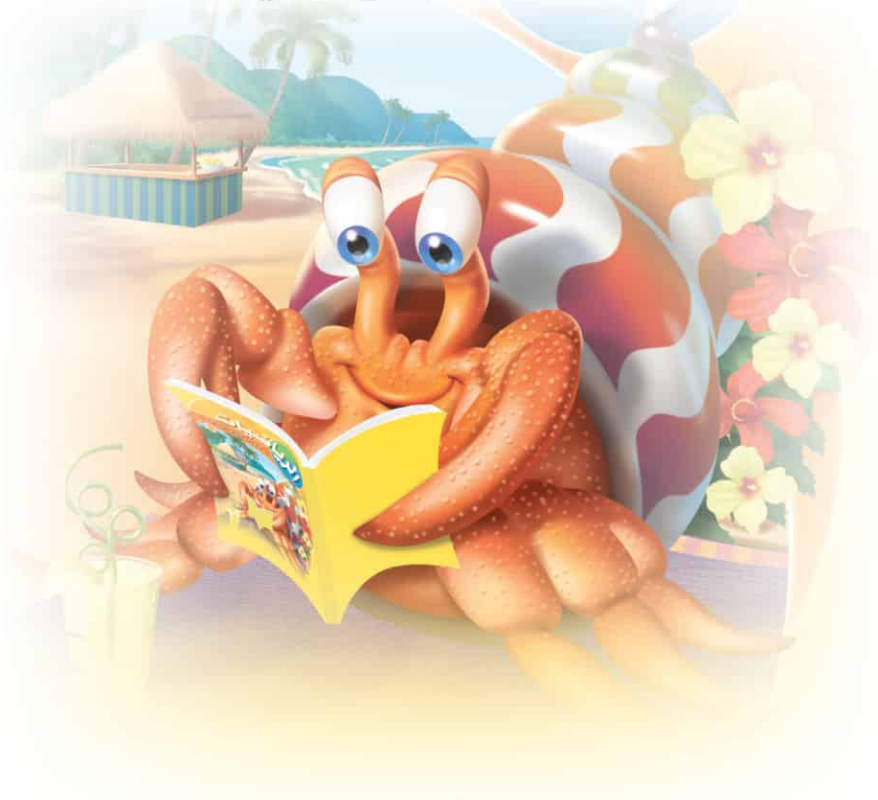

قام بالتأليف والمراجعة

فريق من المتخصصين

طبعة ١٤٤٥ ـ ٢٠٢٣

يُوزع مجاناً ولا يُباع
وزارة التعليم
Ministry of Education
2023 - 1445

ح وزارة التعليم ، ١٤٤٣هـ

فهرسة مكتبة الملك فهد الوطنية أثناء النشر
وزارة التعليم
الرياضيات الصف الأول الابتدائي : الفصل الدراسي الثاني./ وزارة التعليم.
الرياض ، ١٤٤٣هـ .
١٠٢ص ؛ ٢١ X ٢٧,٥ سم
ردمك : ٤-٢١٥-٥١١-٦٠٣-٩٧٨
١ ـ الرياضيات ـ مناهج - السعودية ٢ ـ التعليم الابتدائي السعودية ـ كتب دراسية. أ ـ العنوان
ديوي ٣٧٢.٧٣ ١٤٤٣/١٠٧٨٥

رقم الإيداع : ١٤٤٣/١٠٧٨٥
ردمك : ٤-٢١٥-٥١١-٦٠٣-٩٧٨

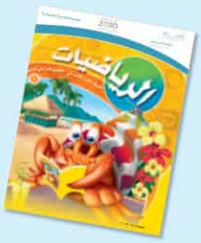

حول الغلاف
يدرس الطالب في هذا الصف الأشكال الهندسية والأنماط.
يحدد الطالب الأشكال الهندسية والأنماط التي يراها على الغلاف.

حقوق الطبع والنشر محفوظة لوزارة التعليم
www.moe.gov.sa

مواد إثرائية وداعمة على "منصة عين الإثرائية"

ien.edu.sa

أعزاءنا المعلمين و المعلمات، والطلاب و الطالبات، وأولياء الأمور ، وكل مهتم بالتربية و التعليم:
يسعدنا تواصلكم؛ لتطوير الكتاب المدرسي، ومقترحاتكم محل اهتمامنا.

fb.ien.edu.sa

وزارة التعليم
Ministry of Education
2023 - 1445

بِسْمِ اللَّهِ الرَّحْمَٰنِ الرَّحِيمِ

وزارة التعليم
Ministry of Education
2023 - 1445

المقدمة

الحمد لله والصلاة والسلام على نبينا محمد وعلى آله وصحبه أجمعين، وبعد:

تعد مادة الرياضيات من المواد الدراسية الأساسية التي تهيِّئ للطالب فرص اكتساب مستويات عُليا من الكفايات التعليمية، مما يتيح له تنمية قدرته على التفكير وحل المشكلات، ويساعده على التعامل مع مواقف الحياة وتلبية متطلباتها.

ومن منطلق الاهتمام الذي توليه حكومة خادم الحرمين الشريفين بتنمية الموارد البشرية، وعيًا بأهمية دورها في تحقيق التنمية الشاملة، كان توجُّه وزارة التعليم نحو تطوير المناهج الدراسية وفي مقدمتها مناهج الرياضيات، بدءًا من المرحلة الابتدائية؛ سعيًا للارتقاء بمُخرجات التعليم لدى الطلاب، والوصول بهم إلى مصاف أقرانهم في الدول المتقدمة.

وتتميز هذه الكتب بأنها تتناول المادة بأساليب حديثة، تتوافر فيها عناصر الجذب والتشويق، التي تجعل الطالب يقبل على تعلمها ويتفاعل معها، من خلال ما تقدمه من تدريبات وأنشطة متنوعة، كما تؤكد هذه الكتب على جوانب مهمة في تعليم الرياضيات وتعلمها، تتمثل فيما يأتي:

- الترابط الوثيق بين محتوى الرياضيات وبين المواقف والمشكلات الحياتية.
- تنوع طرائق عرض المحتوى بصورة جذابة مشوقة.
- إبراز دور المتعلم في عمليات التعليم والتعلم.
- الاهتمام بالمهارات الرياضية، والتي تعمل على ترابط المحتوى الرياضي وتجعل منه كلًّا متكاملًا، ومن بينها: مهارات التواصل الرياضي، ومهارات الحس الرياضي، ومهارات جمع البيانات وتنظيمها وتفسيرها، ومهارات التفكير العليا.
- الاهتمام بتنفيذ خطوات أسلوب حل المشكلات، وتوظيف إستراتيجياته المختلفة في كيفية التفكير في المشكلات الرياضية والحياتية وحلها.
- الاهتمام بتوظيف التقنية في المواقف الرياضية المختلفة.
- الاهتمام بتوظيف أساليب متنوعة في تقويم الطلاب بما يتناسب مع الفروق الفردية بينهم.

هذه الكتب توفر للمعلم مجموعة متكاملة من المواد التعليمية المتنوعة التي تراعي الفروق الفردية بين الطلاب، بالإضافة إلى البرمجيات والمواقع التعليمية، التي توفر للطالب فرصة توظيف التقنيات الحديثة والتواصل المبني على الممارسة، مما يؤكد دوره في عملية التعليم والتعلم.

ونحن إذ نقدّم هذه الكتب لأعزائنا الطلاب، لنأمل أن تستحوذ على اهتمامهم، وتلبي متطلباتهم وتجعل تعلُّمهم لهذه المادة أكثر متعة وفائدة.

والله ولي التوفيق

وزارة التعليم
Ministry of Education
2023 - 1445

الفهرس

الفصل ٥ الأعداد حتى ٢٠

التهيئة ٧
١ العددان ١١ ، ١٢ ..... ٨
٢ الأعداد ١٣ ، ١٤ ، ١٥ ..... ١٠
٣ العددان ١٦ ، ١٧ ..... ١٢
٤ أحل المسألة أبحث عن نمط .. ١٤
اختبار منتصف الفصل ١٦
مراجعة تراكمية ١٧
٥ الأعداد ١٨ ، ١٩ ، ٢٠ ..... ١٨
٦ مقارنة الأعداد حتى ٢٠ ..... ٢٠
٧ ترتيب الأعداد حتى ٢٠ ..... ٢٢
هيا بنا نلعب ٢٤
اختبار الفصل ٢٥
الاختبار التراكمي ٢٦

الفصل ٦ الجمع

التهيئة ٢٩
١ قصص الجمع ٣٠
٢ تمثيل الجمع ٣٢
٣ جمل الجمع ٣٤
٤ الجمع إلى الصفر ٣٦
اختبار منتصف الفصل ٣٨
مراجعة تراكمية ٣٩
٥ أحل المسألة أمثلها ٤٠
٦ تكوين الأعداد: ٤ ، ٥ ، ٦ ..... ٤٢
٧ تكوين الأعداد: ٧ ، ٨ ، ٩ ..... ٤٤
٨ تكوين الأعداد: ١٠ ، ١١ ، ١٢ ..... ٤٦
٩ الجمع الرأسي ٤٨
هيا بنا نلعب ٥٠
اختبار الفصل ٥١
الاختبار التراكمي ٥٢

الفصل ٧ الطرح

التهيئة ٥٥
١ قصص الطرح ٥٦
٢ تمثيل الطرح ٥٨
٣ جمل الطرح ٦٠
٤ طرح الصفر والكل ٦٢
اختبار منتصف الفصل ٦٤
مراجعة تراكمية ٦٥
٥ أحل المسألة أرسم صورة ٦٦
٦ الطرح من الأعداد: ٤ ، ٥ ، ٦ ..... ٦٨
٧ الطرح من الأعداد: ٧ ، ٨ ، ٩ ..... ٧٠
٨ الطرح من الأعداد: ١٠ ، ١١ ، ١٢ . ٧٢
هيا بنا نلعب ٧٥
٩ الطرح الرأسي ٧٦
اختبار الفصل ٧٨
الاختبار التراكمي ٨٠

الفصل ٨ طرائق الجمع والطرح

التهيئة ٨٣
١ الجمع بالعد التصاعدي ٨٤
٢ الجمع باستعمال خط الأعداد ٨٦
٣ الطرح بالعد التنازلي ٨٨
اختبار منتصف الفصل ٩٠
مراجعة تراكمية ٩١
٤ أحل المسألة أكتب جملة عددية ٩٢
٥ الطرح باستعمال خط الأعداد ٩٤
هيا بنا نلعب ٩٦
تدريبات إضافية ٩٧
اختبار الفصل ٩٨
الاختبار التراكمي ١٠٠

وزارة التعليم
Ministry of Education
2023 - 1445

الفصل ٥

اَلأَعْدادُ حَتّى ٢٠

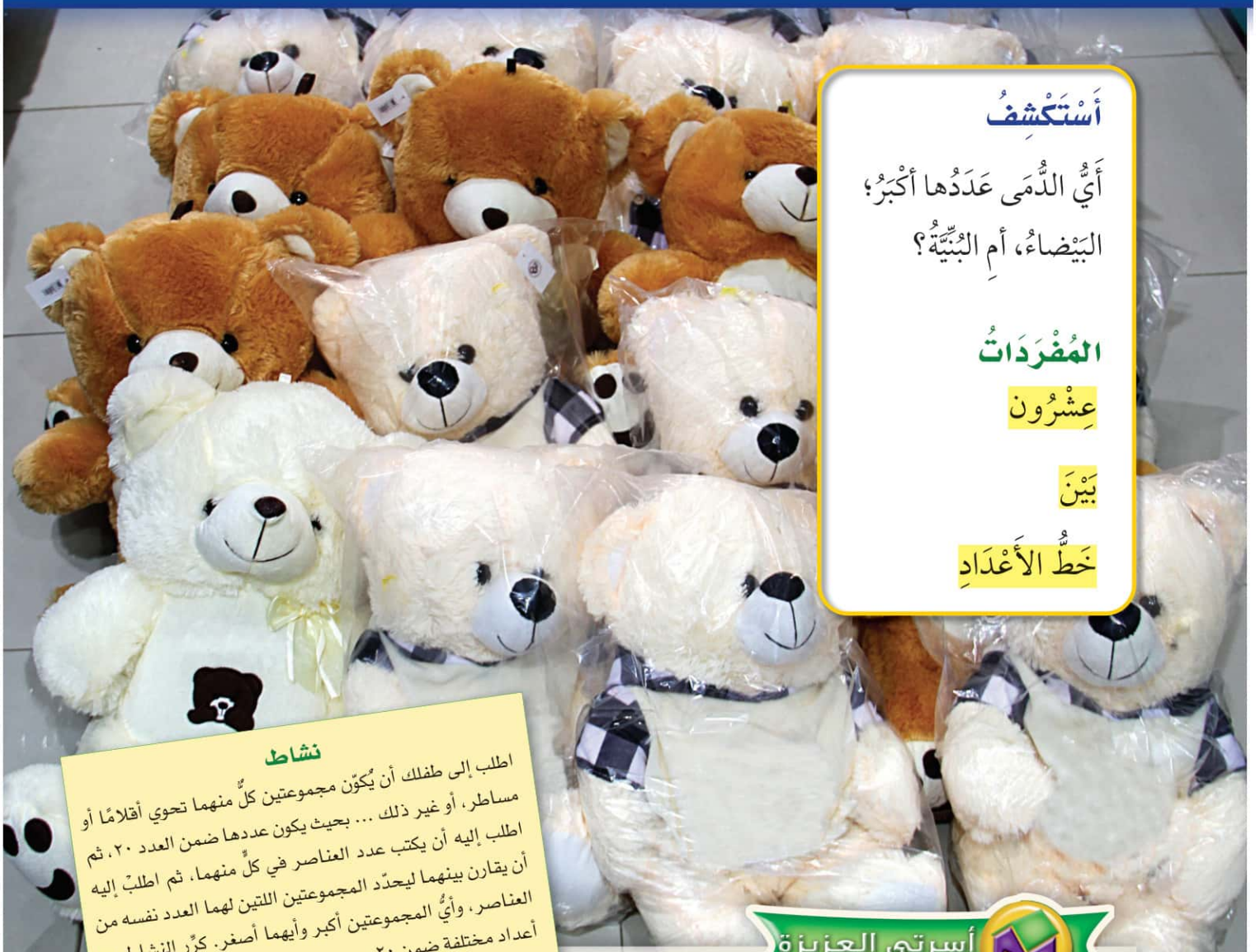

أَسْتَكْشِفُ

أَيُّ الدُّمَى عَدَدُها أَكْبَرُ؛ البَيْضاءُ، أمِ البُنِّيَّةُ؟

المُفْرَدَاتُ

عِشْرُون

بَيْنَ

خَطُّ الأَعْدَادِ

نشاط

اطلب إلى طفلك أن يُكوّن مجموعتين كلٌّ منهما تحوي أقلامًا أو مساطر، أو غير ذلك ... بحيث يكون عددها ضمن العدد ٢٠، ثم اطلب إليه أن يكتب عدد العناصر في كلٍّ منهما، ثم اطلبْ إليه أن يقارن بينهما ليحدّد المجموعتين اللتين لهما العدد نفسه من العناصر، وأيُّ المجموعتين أكبر وأيهما أصغر. كرِّر النشاط مع أعداد مختلفة ضمن ٢٠.

أسرتي العزيزة

أبدأ اليوم دراسة الفصل الخامس، وأتعلم فيه **عدّ الأعداد حتّى ٢٠ وقراءتها وكتابتها، والمقارنة بينها وترتيبها،** وهذا نشاط يمكن أن ننفِّذه معًا.

مع وافر الحبّ، ابنكم / ابنتكم .....

وزارة التعليم
Ministry of Education
2023 - 1445

رابط الدرس الرقمي

www.ien.edu.sa

التَّهْيئةُ

١

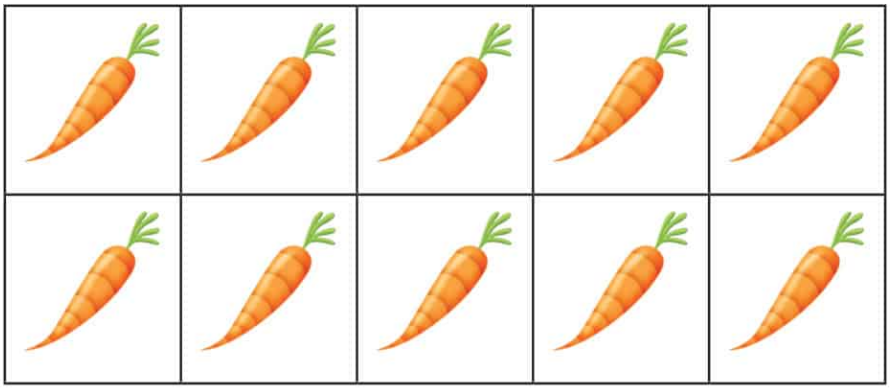

٢

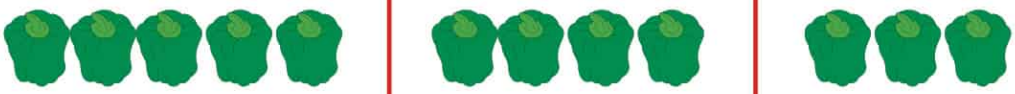

٣

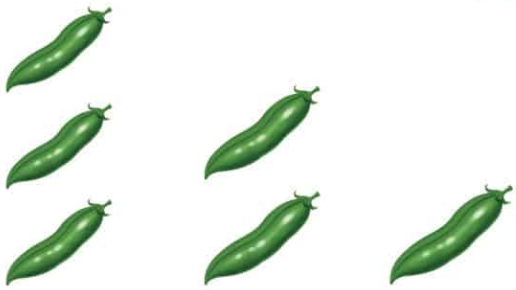

١		٣

٤

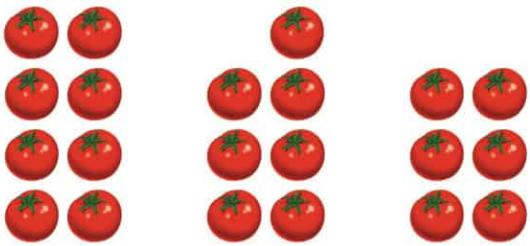

	٧	٨

للمعلم :

١- يعدّ الطالب الجزرات، ويكتب عددها.

٢- يعدّ الطالب حبات الفلفل، ويكتب عددها.

٣-٤ يكتب الطالب العدد المناسب في الفراغ.

رابط الدرس الرقمي

www.ien.edu.sa

٥-١ اَلْعَدَدانِ ١١ ، ١٢

فِكرَةُ الدرسِ

أُسَمّي العَدَدَينِ ١١، ١٢ وأُمَيِّزُهُمَا، وَأَعُدُّهُمَا، وأَكْتُبُهُمَا باسْتِعْمَالِ أَشْيَاءَ مَلْمُوسَةٍ، وَرُسُومٍ تَوضِيحِيَّةٍ.

اَلْمُفْرَداتُ

أَحَدَ عَشَرَ

اِثْنا عَشَرَ

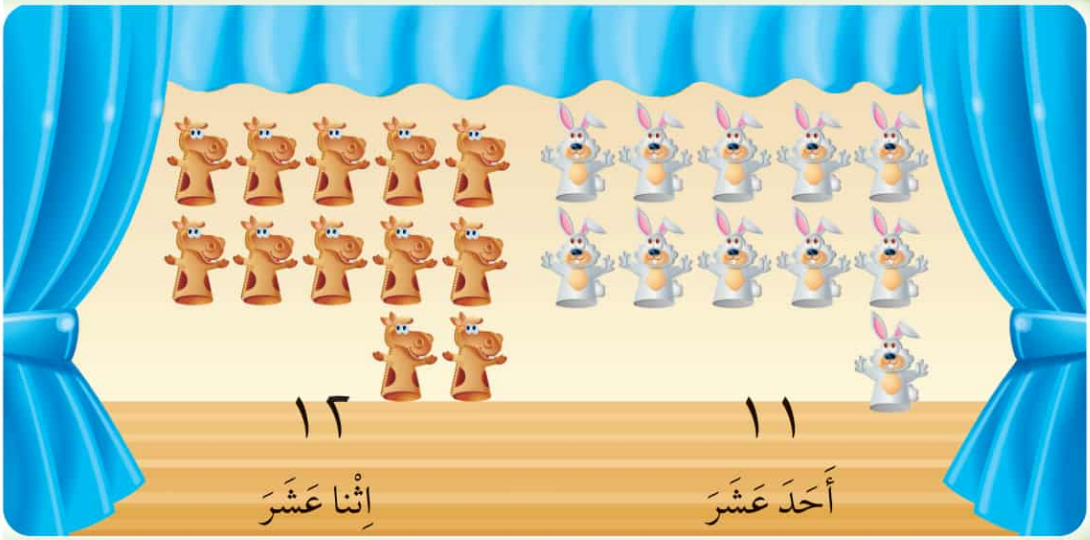

١

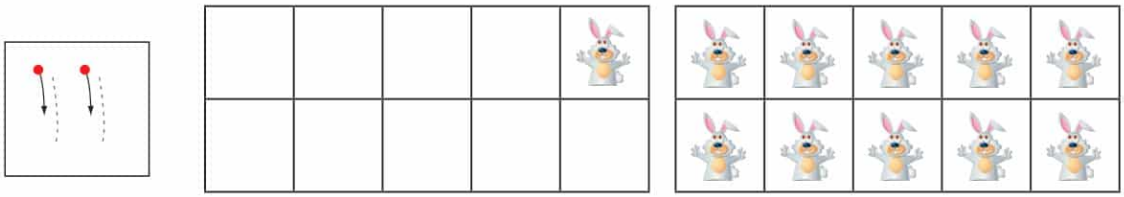

٢

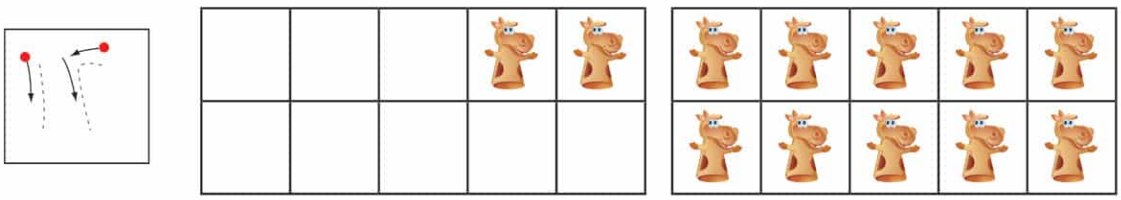

للمعلم :

١-٢ يعدّ الطالب الأشياء، وينطق العدد، ثم يستعمل ورقة العمل(٢) وقطع العدّ لِيُوضِّحَ عددها. ويُمرر قلمه على العدد المنقط ويكتبه.

وزارة التعليم
Ministry of Education
2023 - 1445

٣

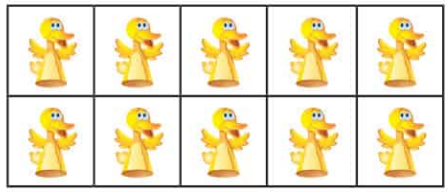

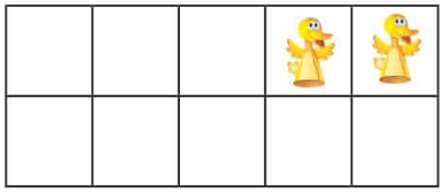

٤

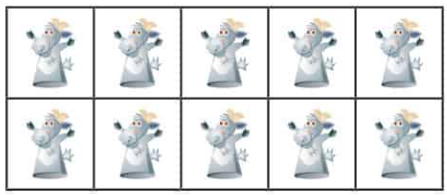

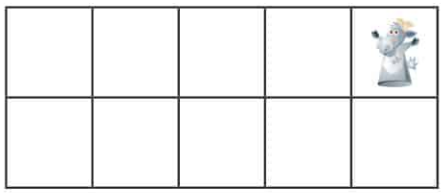

٥

٦

للمعلم :

٣-٤ يعدّ الطالب الأشياء، وينطق عددها ، ثم يستعمل ورقة العمل (٢) وقطع العد؛ ليُمَثِّل العدد ويكتبه.

٥-٦ يمرّر الطالب قلمه على العدد المنقّط، وينطقه ثم يستعمل ورقة العمل (٢) وقطع العد لِيُمَثِّلَ العدد.

نشاط منزلي

أحضر طبق بيض فارغًا، واطلب إلى طفلك أن يضع شيئًا واحدًا مكان كل بيضة في الطبق. ثم اجعله يعدّ أحد عشر شيئًا، ويكتب العدد ١١. ويعدّ اثني عشر شيئًا، ويكتب العدد ١٢.

رابط الدرس الرقمي

www.ien.edu.sa

٥-٢ الأَعْدادُ ١٣ ، ١٤ ، ١٥

فِكرَةُ الدرسِ

أُسَمِّي الأَعْدادَ ١٣، ١٤، ١٥، وأُمَيِّزُها، وأَعُدُّها، وأَكْتُبُها باسْتِعْمالِ أَشْياءَ مَلْمُوسَةٍ، ورُسُومٍ تَوضيحِيَّةٍ.

اَلْمُفْرَداتُ

ثَلاثَةَ عَشَرَ

أَرْبَعَةَ عَشَرَ

خَمْسَةَ عَشَرَ

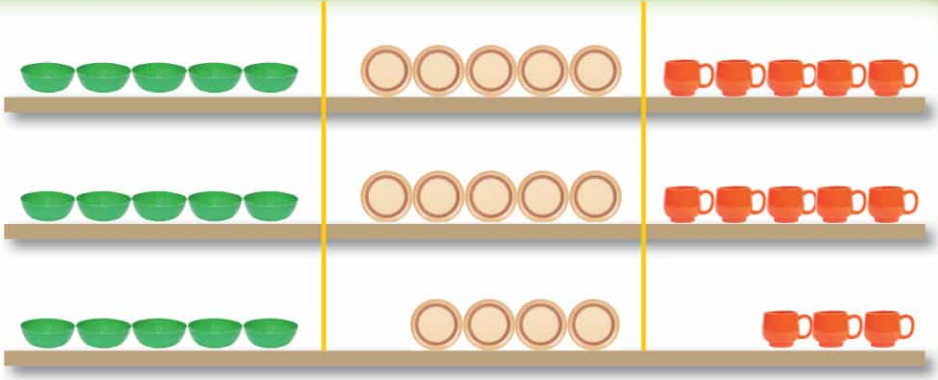

١٣	١٤	١٥
ثَلاثَةَ عَشَرَ	أَرْبَعَةَ عَشَرَ	خَمْسَةَ عَشَرَ

١

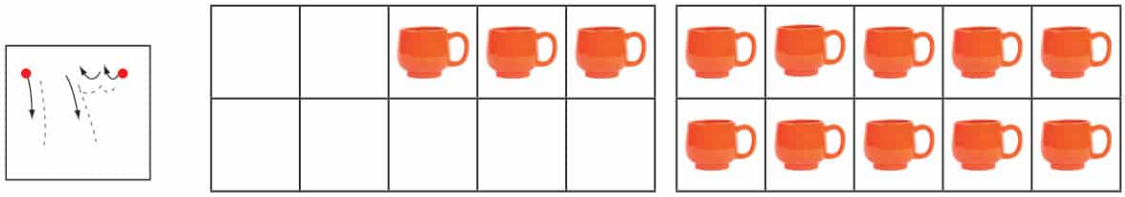

٢

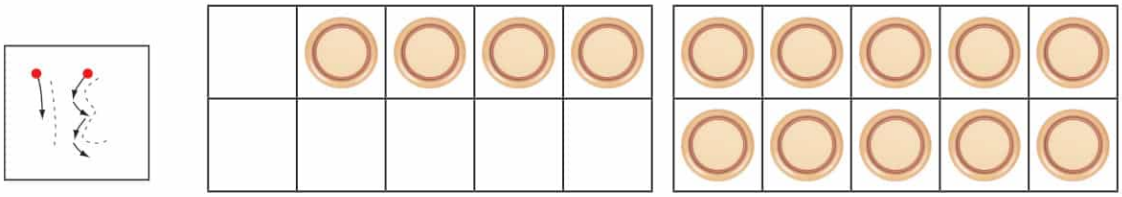

٣

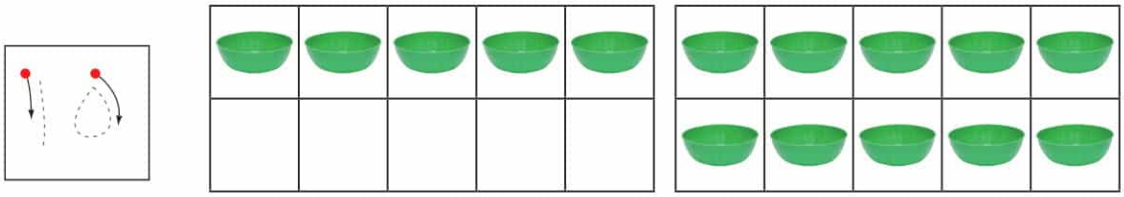

للمعلم :

١-٣ يعدّ الطالب الأشياء، وينطق العدد، ثم يستعمل ورقة العمل (٢) وقطع العد لِيُوضِّحَ عددها. ويمرر قلمه على العدد المنقَّط ويكتبه.

وزارة التعليم
Ministry of Education
2023 - 1445

٤

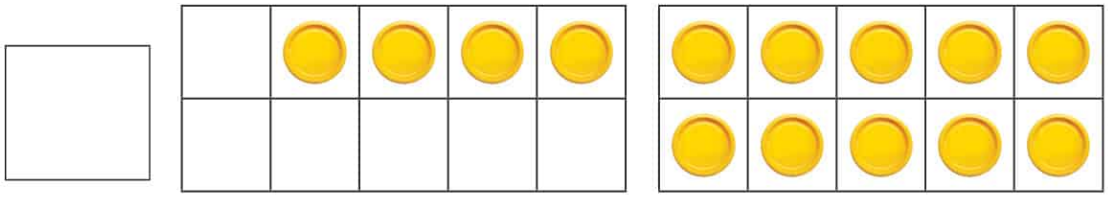

٥

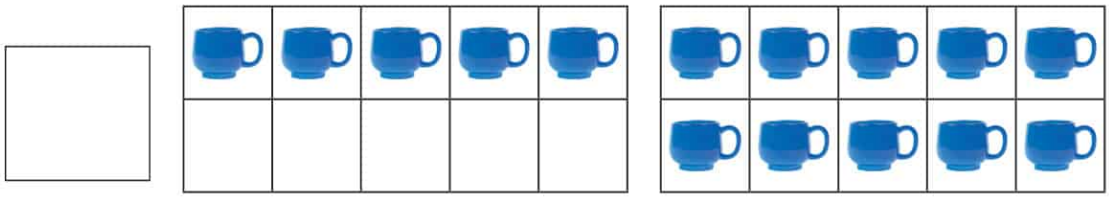

٦

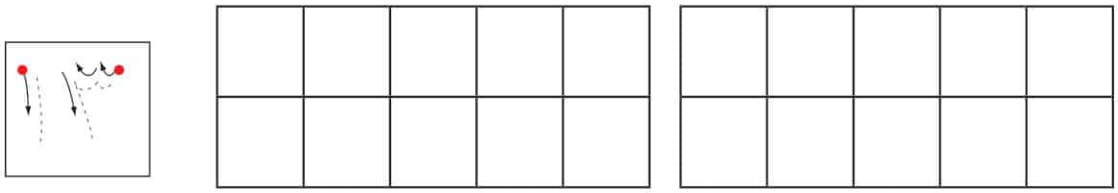

٧

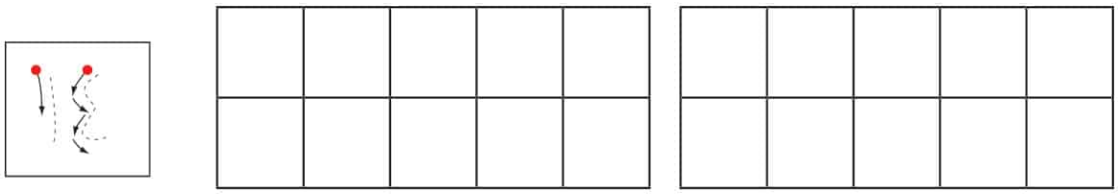

للمعلم :

٤-٥ يعدّ الطالب الأشياء، وينطق عددها ، ثم يستعمل ورقة العمل (٢) وقطع العد؛ ليُمَثِّلَ العدد ثُم يكتبه.

٦-٧ يمرّر الطالب قلمه على العدد المنقّط، وينطقه ثم يستعمل ورقة العمل (٢) وقطع العد ليُمَثِّلَ العدد.

نشاط منزلي

اطلب إلى طفلك أن يرسم دوائر، مُكوّنًا مجموعات من ١٣ و ١٤ و ١٥ دائرة، ثم اطلب إليه أن يعدّ الدوائر في كل مجموعة، ثم يكتب عددها.

رابط الدرس الرقمي

www.ien.edu.sa

٥-٣ اَلْعَدَدانِ ١٦ ، ١٧

فِكرَةُ الدرسِ

أُسَمِّي العَدَدَينِ ١٦، ١٧، وَأُمَيِّزُهُمَا، وأَعُدُّهُمَا، وأَكْتُبُهُمَا باسْتِعْمَالِ أَشْيَاءَ مَلْمُوسَةٍ، وَرُسُومٍ تَوضِيحِيَّةٍ.

اَلْمُفْرَداتُ

سِتَّةَ عَشَرَ

سَبْعَةَ عَشَرَ

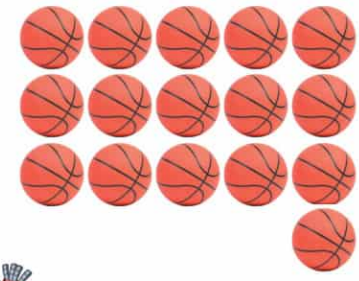

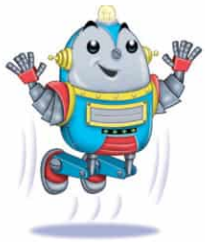

١٦

سِتَّةَ عَشَرَ

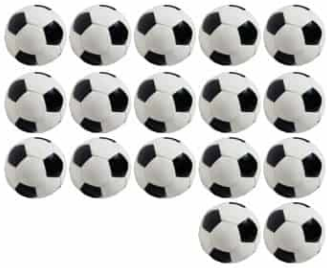

١٧

سَبْعَةَ عَشَرَ

١

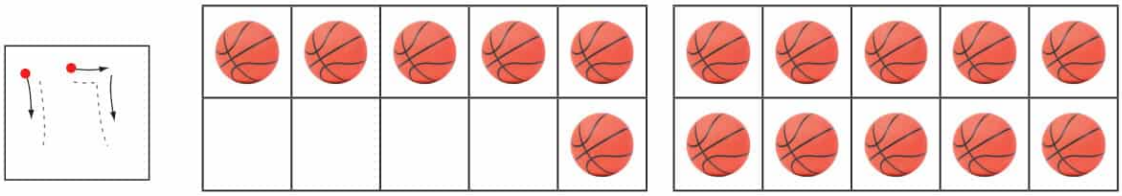

٢

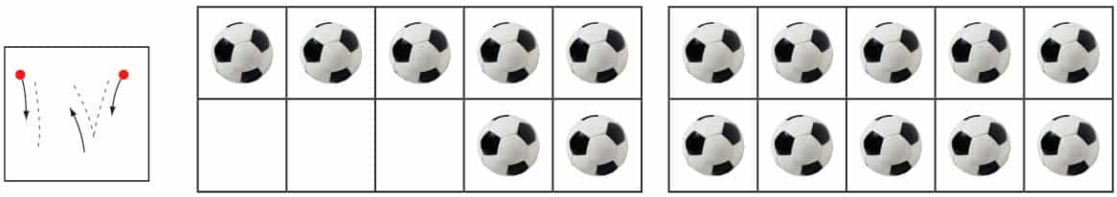

للمعلم :

١-٢ يعدّ الطالب الكرات، وينطق العدد، ثم يستعمل ورقة العمل (٢) وقطع العد لِيُوضِّحَ عددها. ثم يمرِّر قلمه على العدد المنقط ويكتبه.

وزارة التعليم
Ministry of Education
2023 - 1445

٣

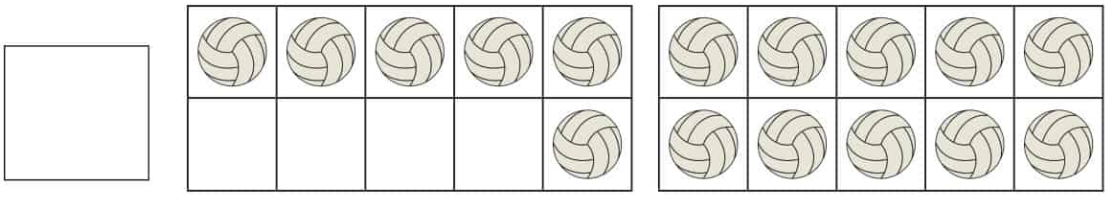

٤

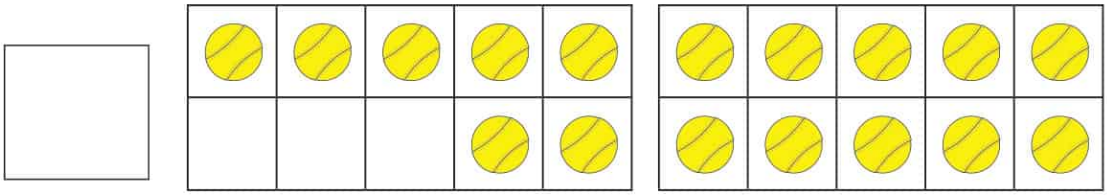

٥

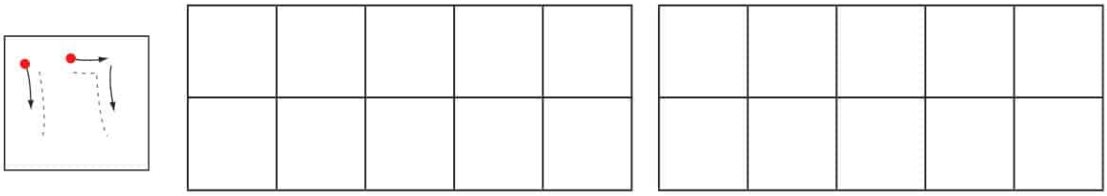

٦

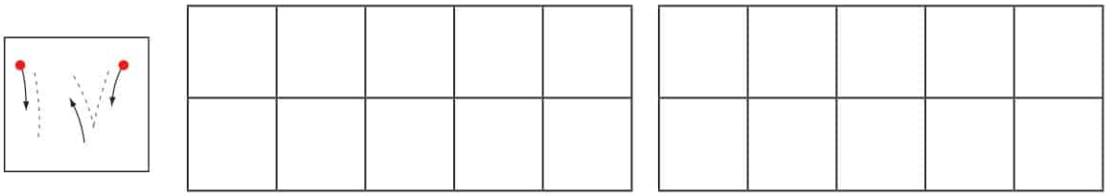

للمعلم :

٣-٤ يعدّ الطالب الكرات، وينطق عددها، ثم يستعمل ورقة العمل (٢) وقطع العدّ لِيُمَثِّلَ العدد، ويكتبه.

٥-٦ يمرّر الطالب قلمه على العدد المنقّط، وينطقه ثم يستعمل ورقة العمل (٢) وقطع العدّ لِيُمَثِّلَ العدد.

نشاط منزلي

باستعمال المكعبات المتداخلة، اطلب إلى طفلك أن يكوّن مجموعات من ١٦ مكعبًا و ١٧ مكعبًا. ثم اطلبْ إليه أن يوضّح كيف تتكوّن كل مجموعة من ١٠ مكعبات و٦ مكعبات، أو من ١٠ مكعبات و ٧ مكعبات. ثم شجعه أن يكتب العددين ١٦، ١٧.

رابط الدرس الرقمي

www.ien.edu.sa

٥ – ٤

أَحُلُّ الْمَسْأَلَةَ

أَبْحثُ عنْ نَمَطٍ

فِكرَةُ الدرسِ

أَحُلُّ مَسَائِلَ عَلَى الأَعدَادِ مِنْ ١١ إِلَى ١٧ بالبَحْثِ عَنْ نَمَطٍ.

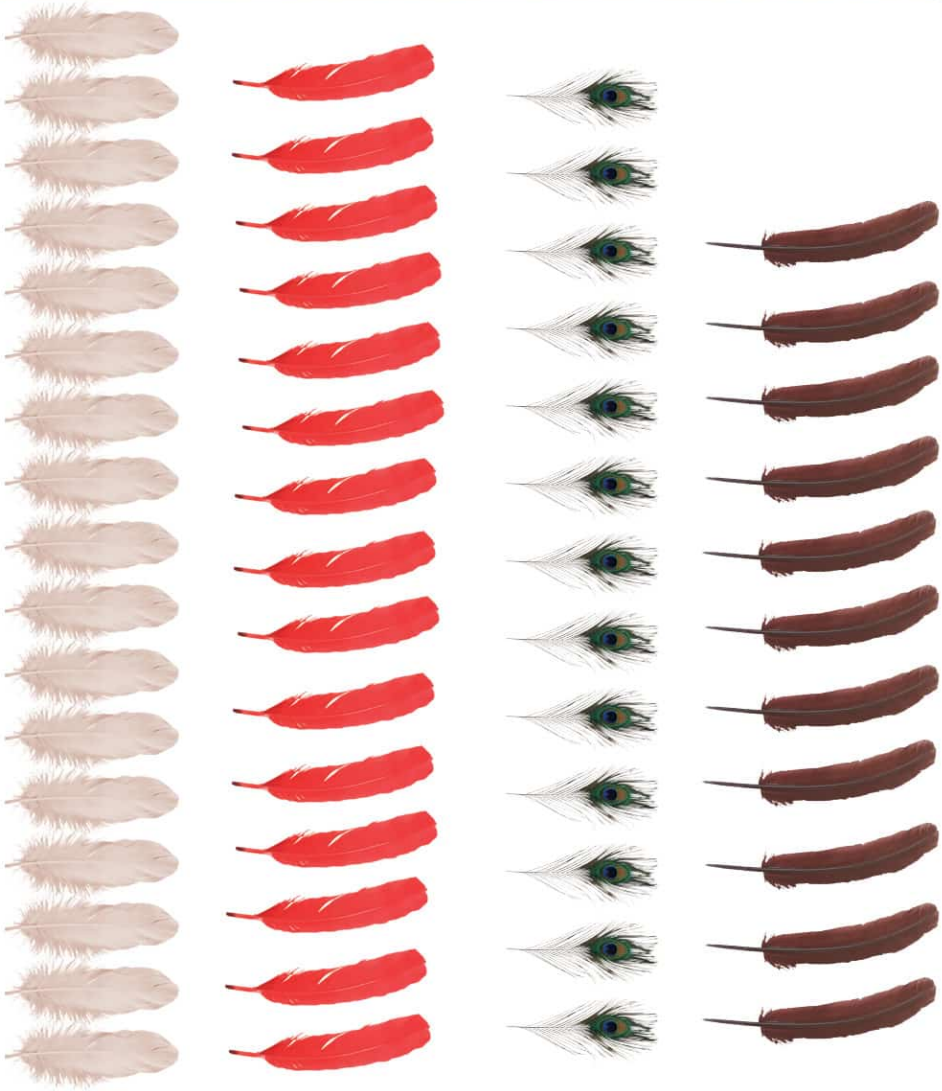

للمعلم :

يعدّ الطالب كل مجموعة من الريش، ويكتب عددها، ثم اسأله: هل يلاحظ نمطًا؟ اطلب إليه أن يحدده ويتحدث عنه.

وزارة التعليم
Ministry of Education
2023 - 1445

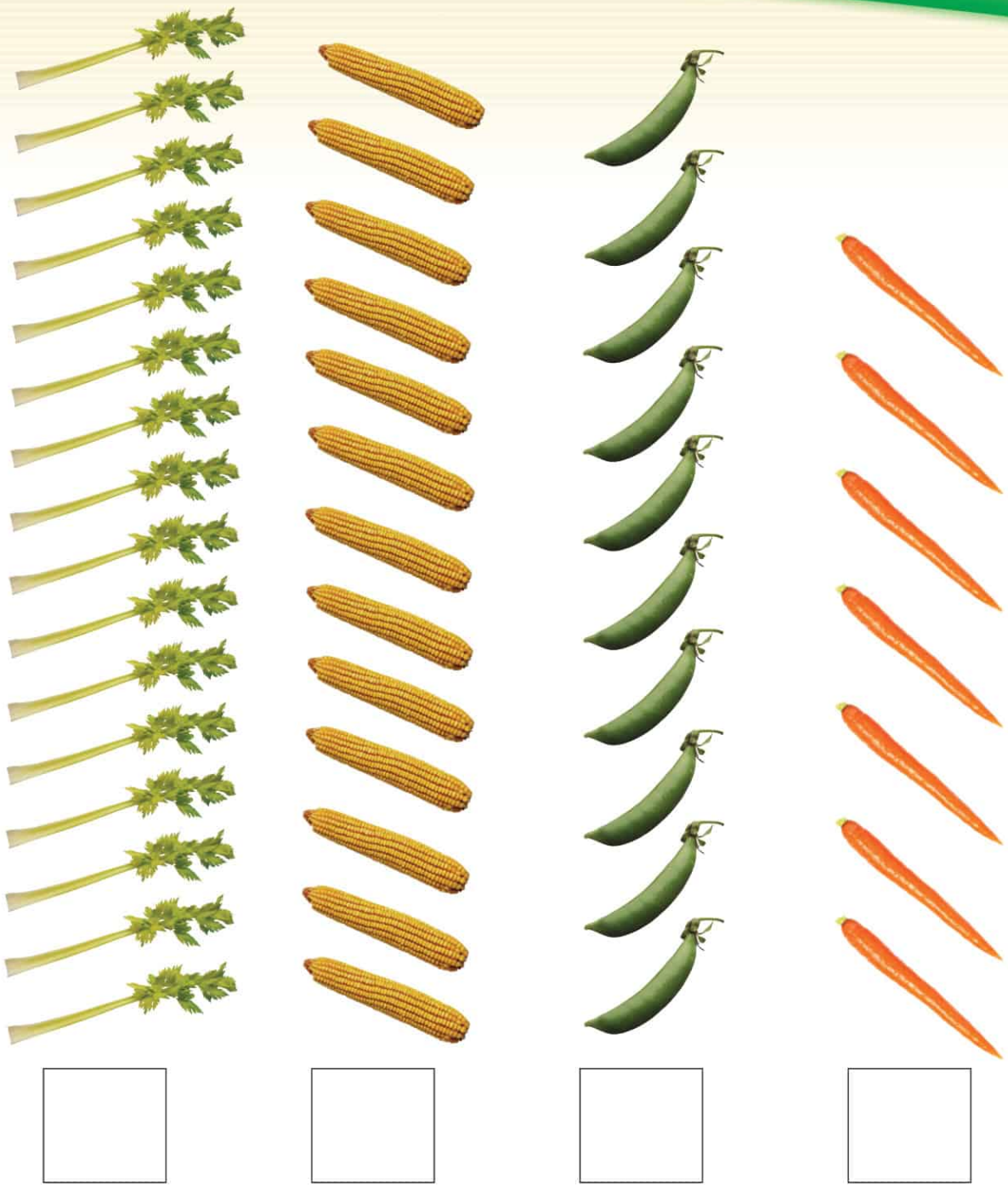

للمعلم :

يعدّ الطالب كل مجموعة من الخضراوات، ويكتب عددها. اسأله: هل يلاحظ نمطًا؟ اطلب إليه أن يحدده ويتحدث عنه.

نشاط منزلي

استفد من فرص حلّ المسألة في الأعمال اليومية المتكرّرة، واطلب إلى طفلك أن يعُدّ السيارات والحافلات التي يراها في الشارع ويُسجّلها. ناقش معه الأنماط التي يلاحظها.

وزارة التعليم
Ministry of Education
2023 - 1445

اِخْتِبارُ مُنْتَصَفِ الفَصْلِ
الدُّرُوسُ ١ - ٤

١

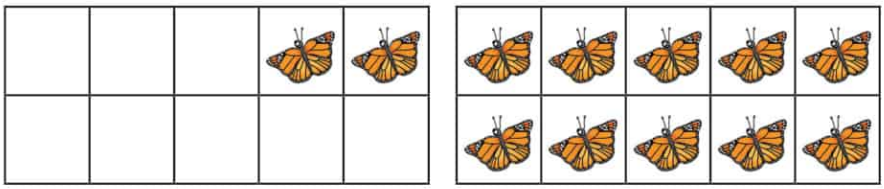

_____

_ _ _

_____

٢

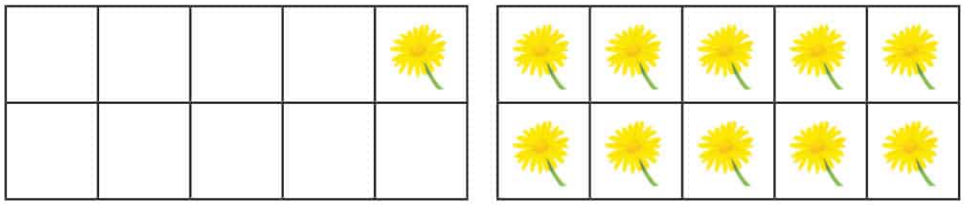

_____

_ _ _

_____

٣

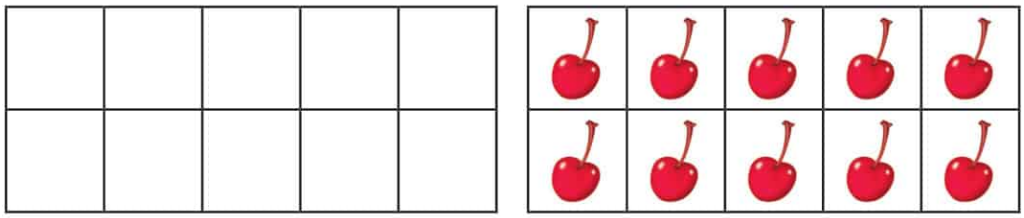

_____

_ _ _

_____

٤

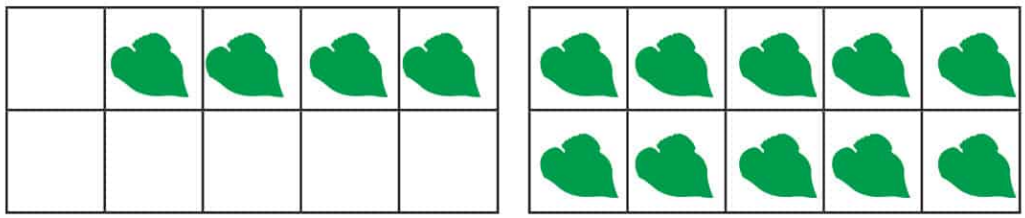

_____

_ _ _

_____

للمعلم:

١ - ٢ يعدّ الطالب الأشياء، وينطق العدد، ثم يكتب العدد في المربع المخصص لذلك.

٣- يعدّ الطالب حبات الكرز، ثم يرسم المزيد من حبات الكرز للحصول على العدد ١٤.

٤- يعدّ الطالب الأوراق، ثم يرسم المزيد من الأوراق للحصول على العدد ١٧.

وزارة التعليم
Ministry of Education
2023 - 1445

مُرَاجَعَةٌ تَرَاكُمِيَّةٌ الفُصُولُ ١ - ٥

١

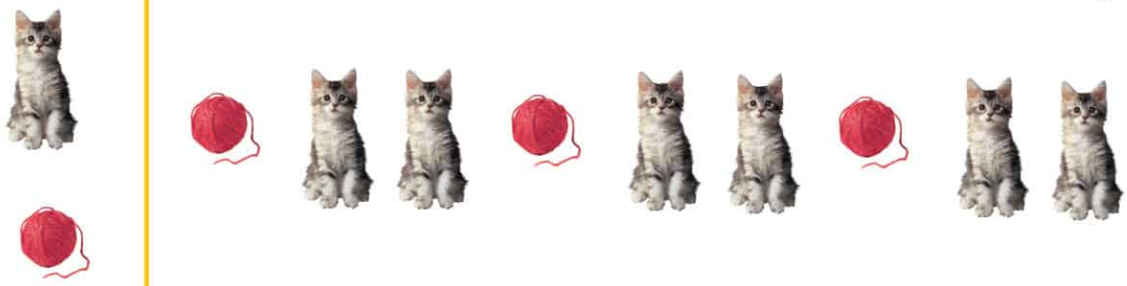

٢

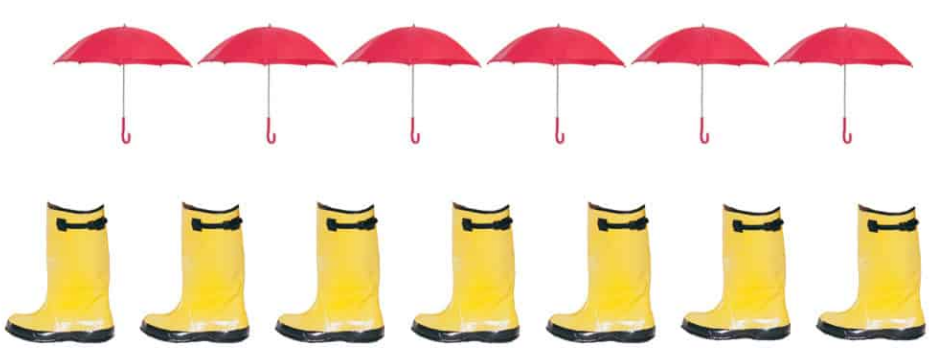

٣

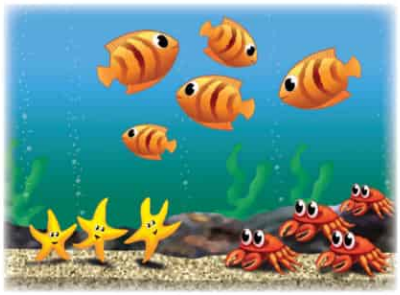

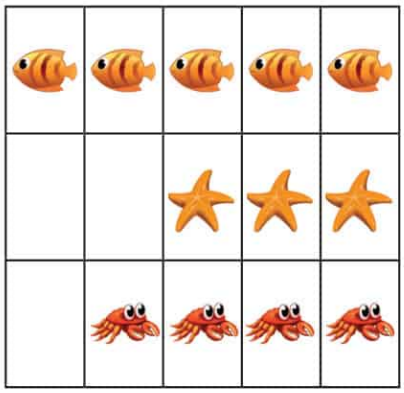

للمعلم :

١- يحوط الطالب الشكل التالي في النمط المعطى.

٢- يعدّ الطالب الأشياء في كل صف، ويكتب عددها، ثم يصل بخطوط بين الأشياء في المجموعتين، ويحوط المجموعة الأكثر عددًا والعدد المكتوب بجوارها.

٣- يعدّ الطالب السمك، ونجم البحر والسرطان. ثم يكتب عددها.

وزارة التعليم
Ministry of Education
2023 - 1445

رابط الدرس الرقمي

www.ien.edu.sa

٥-٥ الأَعْدَادُ ١٨ ، ١٩ ، ٢٠

فِكرَةُ الدرسِ

أُسَمِّي الأَعْدَادَ ١٨، ١٩، ٢٠، وأُمَيِّزُهَا، وأَعُدُّهَا، وأَكْتُبُهَا بِاسْتِعْمَالِ أَشْيَاءَ مَلْمُوسَةٍ، وَرُسُومٍ تَوضِيحِيَّةٍ.

اَلْمُفْرَدَاتُ

ثَمَانِيَةَ عَشَرَ

تِسْعَةَ عَشَرَ

عِشْرونَ

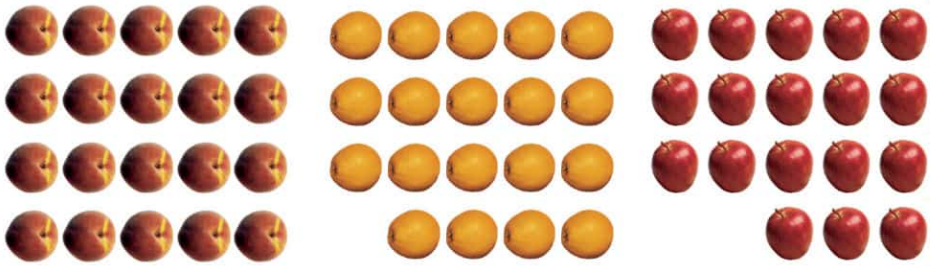

١٨ ثَمَانِيَةَ عَشَرَ

١٩ تِسْعَةَ عَشَرَ

٢٠ عِشْرونَ

١

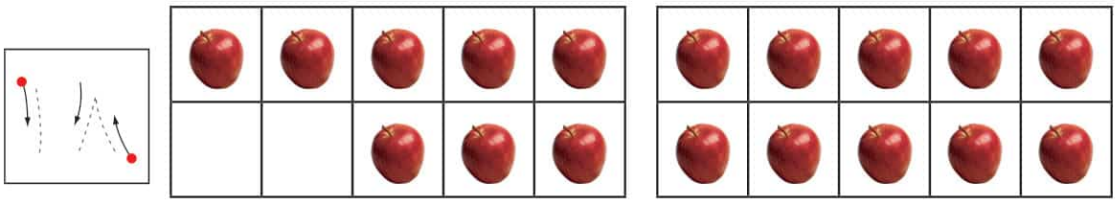

٢

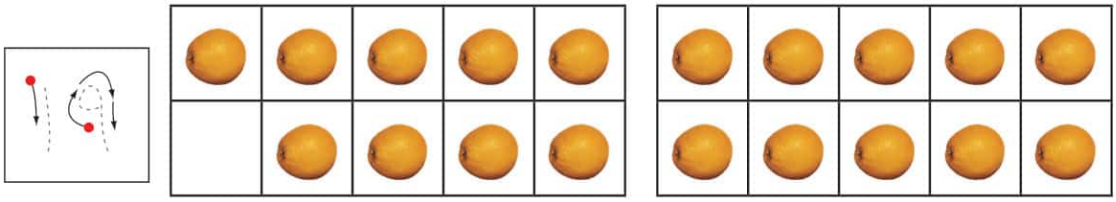

٣

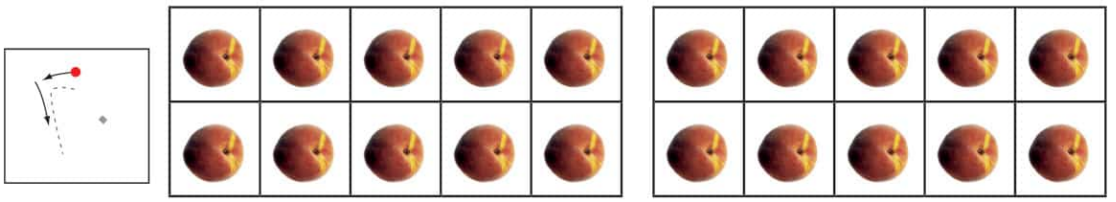

للمعلم :

١-٣ يعدّ الطالب الأشياء بدءًا من العدد ١٠ وينطق العدد، ثم يستعمل ورقة العمل (٢) وقطع العدّ لِيُوضِّحَ عددها. ويمرر قلمه على العدد المنقط ويكتبه.

وزارة التعليم
Ministry of Education
2023 - 1445

٤

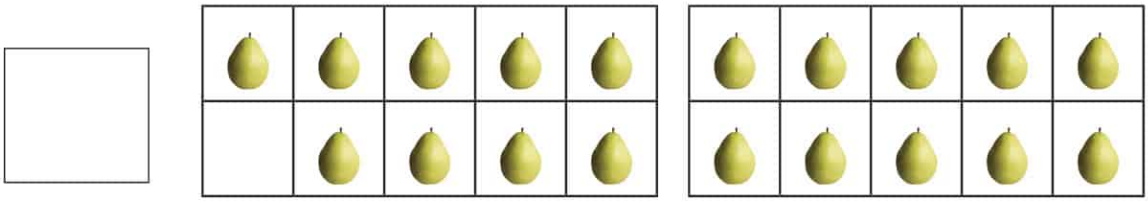

٥

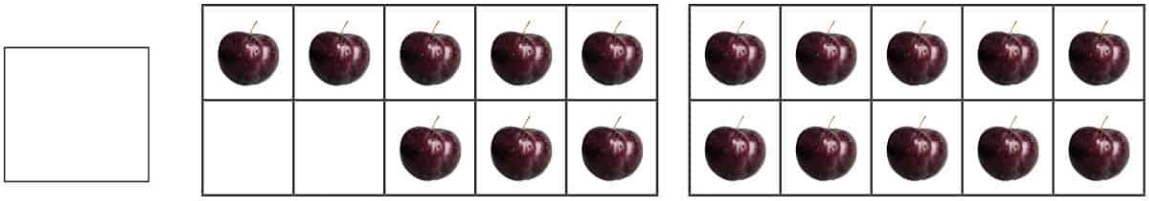

٦

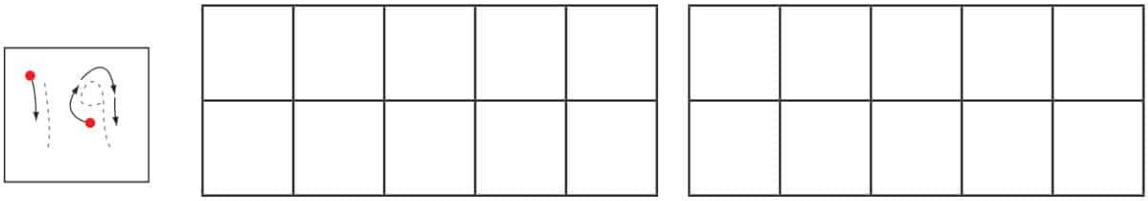

٧

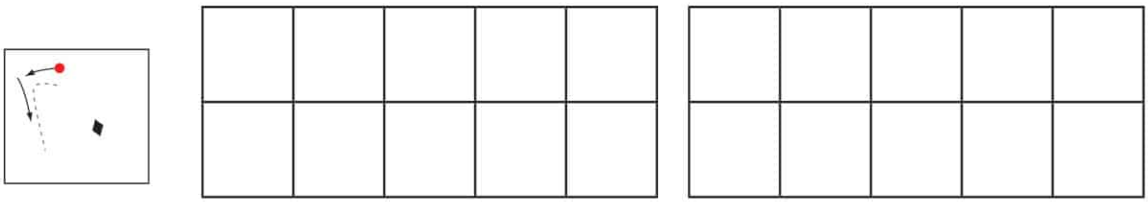

للمعلم :

٤-٥ يعدّ الطالب الأشياء، وينطق عددها، ثم يستعمل ورقة العمل (٢) وقطع العدّ؛ ليُمَثِّلَ العدد ويكتبه.

٦-٧ يمرّر الطالب قلمه على العدد المنقّط وينطقه، ثم يستعمل ورقة العمل (٢) وقطع العدّ ليُمَثِّلَ العدد.

نشاط منزلي

احضر حصّالة نقود. ثم اطلب إلى طفلك أن يحضر أوراقًا نقديةً من فئة الريال الواحد ويضعها في مجموعات تحوي ١٨ ورقة، و١٩ ورقة، و٢٠ ورقة.ثم اطلب إليه أن يضع المجموعة التي تحوي ١٨ ريالًا في الحصّالة ويكتب العدد. كرّر العملية مع المجموعات الأخرى.

وزارة التعليم
Ministry of Education
2023 - 1445

رابط الدرس الرقمي

www.ien.edu.sa

٥-٦ مُقارَنَةُ الأَعْدادِ حَتّى ٢٠

فِكرَةُ الدرسِ

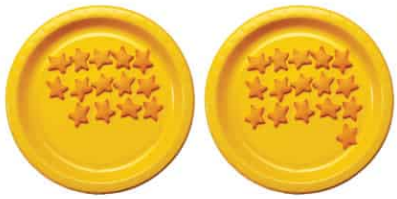

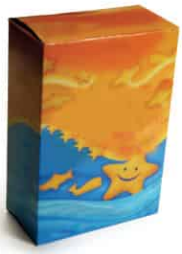

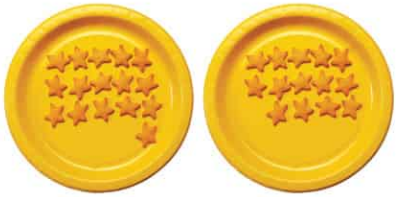

أَعُدُّ الأَعْدادَ حَتَّى ٢٠ وَأُقارِنُها لِتَحْديدِ أيِّ المَجْمُوعاتِ أَكْثَرُ عَدَدًا، وأيَّها أَقَلُّ عَدَدًا، وأيَّها لَهُ العَدَدُ نَفْسُهُ.

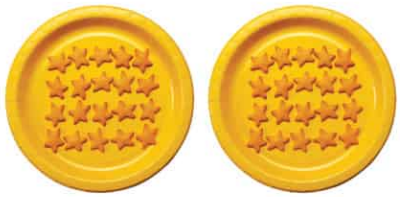

أَكْثَرُ مِنْ

أَقَلُّ مِنْ

يُسَاوِي

١

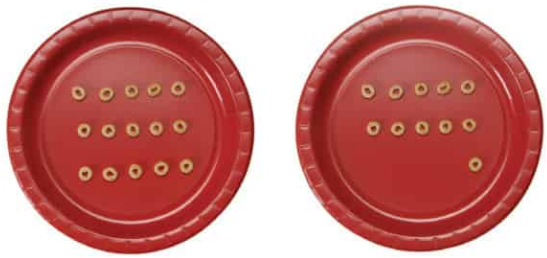

٢

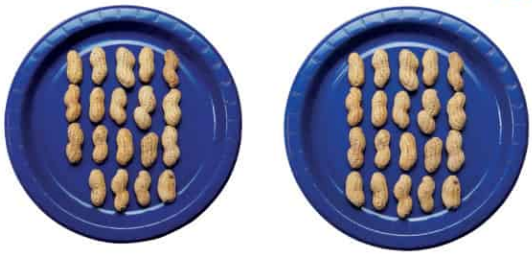

للمعلم :

١ - ٢ يعدّ الطالب الأشياء في كل طبق، ويكتب عددها، ثم يضع علامة × على العدد الذي يمثّل المجموعة الأكبر. وإذا تساوى عدد الأشياء في الطبقين، يحوط الطالب العددين المتساويين.

وزارة التعليم
Ministry of Education
2023 - 1445

٣

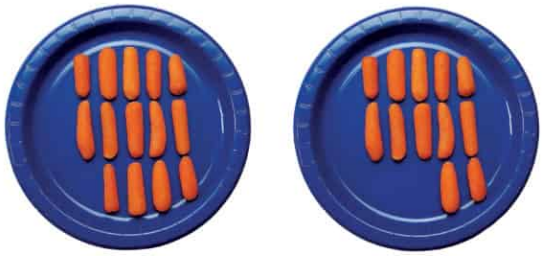

٤

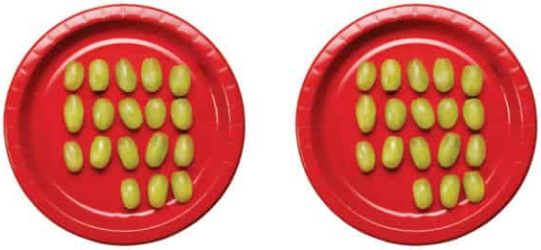

٥

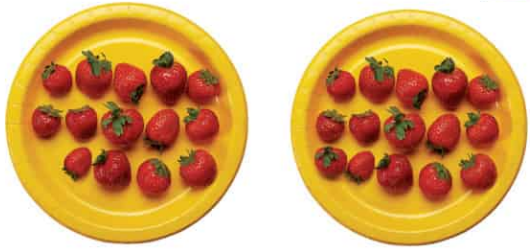

٦

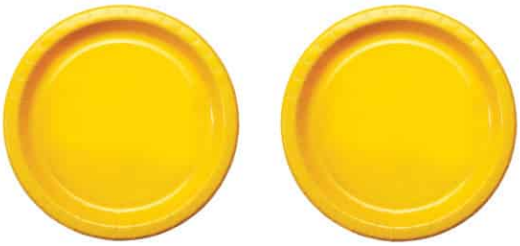

٨	١٠

للمعلم :

٣-٥ يعدّ الطالب الأشياء في كل طبق، ويكتب عددها، ثم يضع علامة × على العدد الأقل. وإذا تساوى عدد الأشياء في المجموعتين، يحوط الطالب العددين المتساويين.

٦- يرسم الطالب على الطبق بمقدار العدد المكتوب في الأسفل. ثم يضع علامة × على العدد الأقل.

نشاط منزلي

كَوِّنْ مجموعات من الأزرار، بحيث يكون عددها في كل مجموعة ضمن العدد ٢٠، ثم اطلب إلى طفلك أن يعدّ الأزرار في كل مجموعة، ثم يخبرك: أي المجموعات هي الأكثر عددًا، وأيها هي الأقل عددًا، وأي المجموعات متساوية؟

رابط الدرس الرقمي

www.ien.edu.sa

٥-٧ تَرْتيبُ الأَعْدادِ حَتّى ٢٠

فِكرَةُ الدرسِ

أُرَتِّبُ الأَعْدَادَ مِنْ صفر إِلَى ٢٠ بِاستِعمَالِ خَطِّ الأَعْدَادِ.

اَلْمُفْرَداتُ

بَيْنَ

خَطُّ الأَعْدَادِ

خَطُّ الأَعْدَادِ تَظْهَرُ فِيهِ الأَعْدَادُ مُرَتَّبَةً

١١ قَبلَ ١٢

١٣ بَعدَ ١٢

١٢ بَيْنَ ١١ وَ ١٣

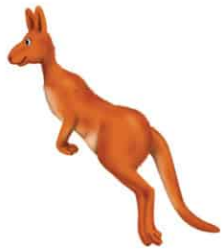

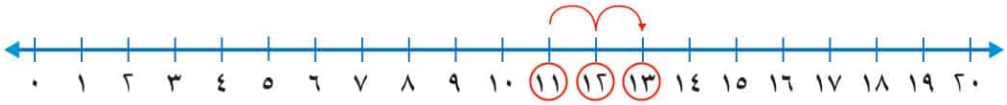

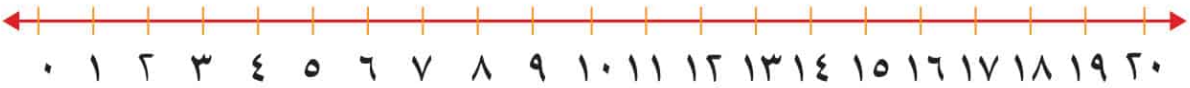

١

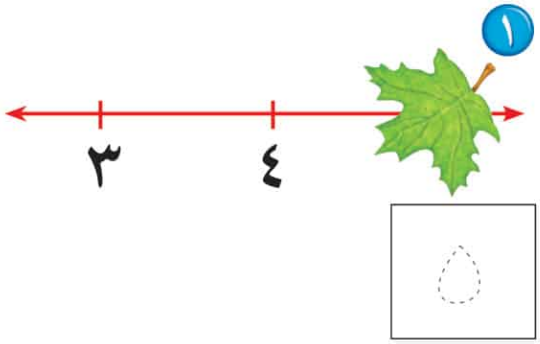

٢

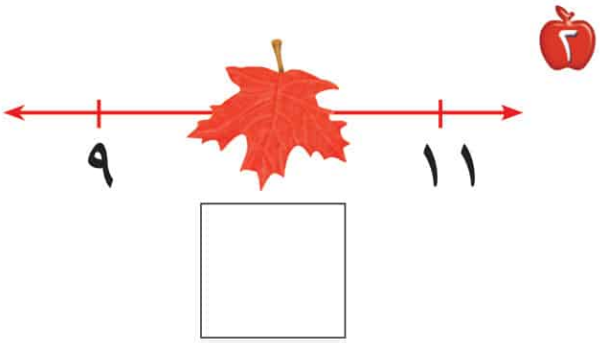

٣

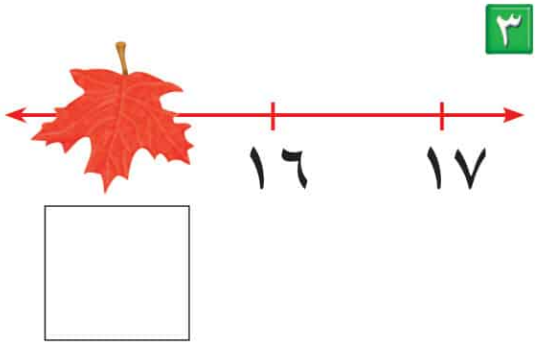

٤

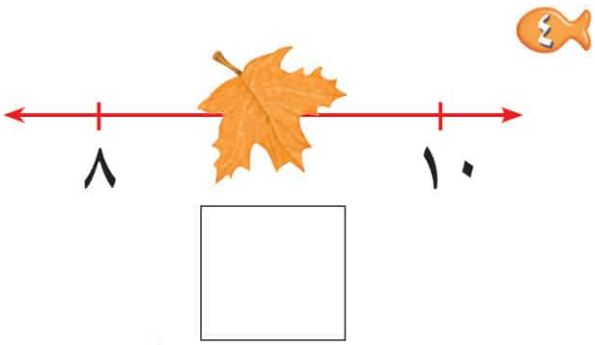

للمعلم :

١-٤ يكتب الطالب العدد المغطّى بورقة الشجر في الفراغ .

وزارة التعليم
Ministry of Education
2023 - 1445

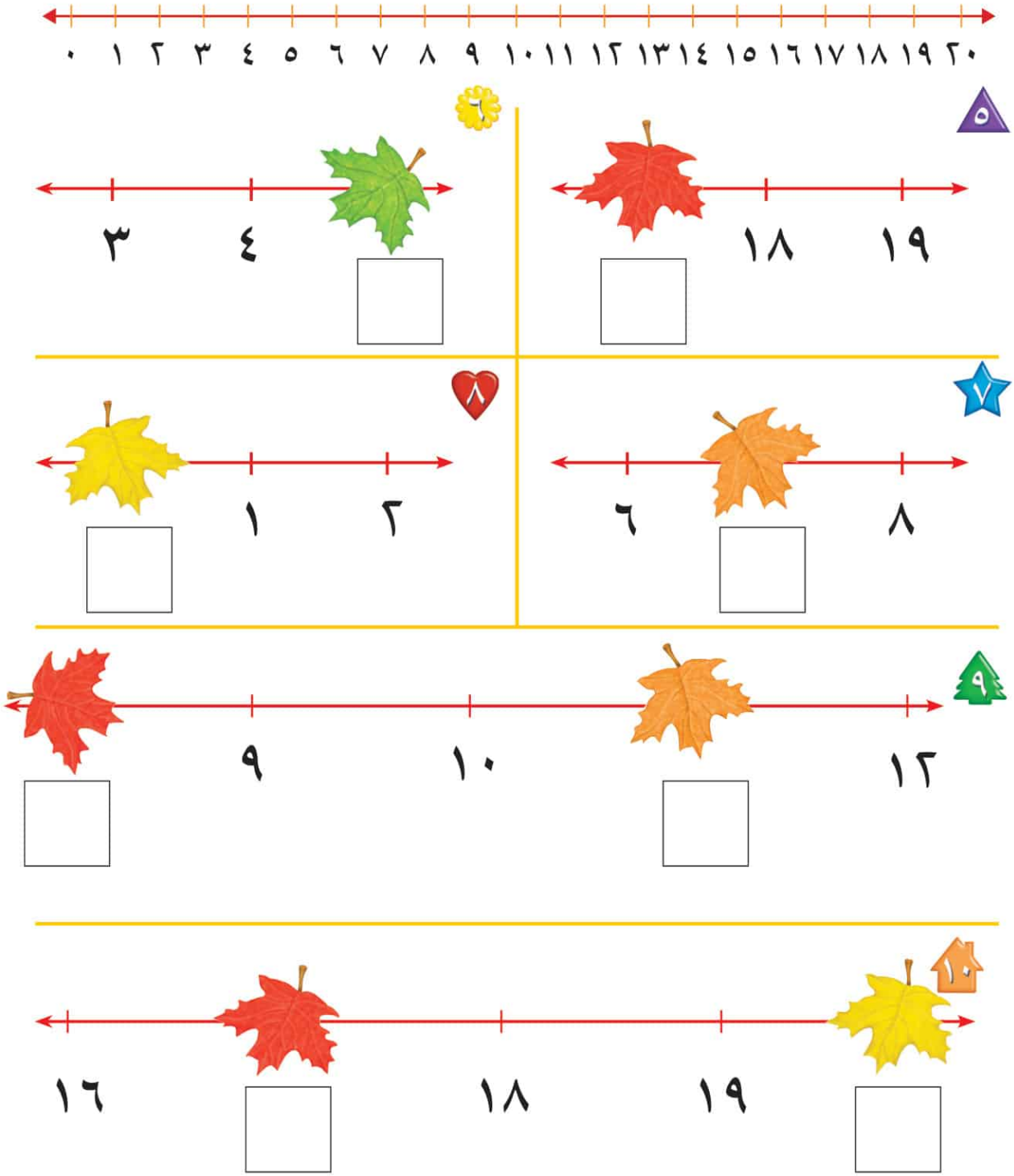

للمعلم :

٥-١٠ يكتب الطالب العدد المُغطَّى بورقة الشجر في الفراغ .

نشاط منزلي

قُصَّ مربعات صغيرة، ثم اطلب إلى طفلك أن يرقّمها بالأعداد من (٠ إلى ٢٠). واعرض عليه خمسة أعداد متتالية، ثم احذف أحدها، ثم اطلب إليه أن يجد العدد المفقود.

وزارة التعليم
Ministry of Education
2023 - 1445

هَيَّا بِنَا نَلْعَبْ

بُحَيْرَةُ الضَّفَادِعِ

تَمْييزُ الأَعْدادِ

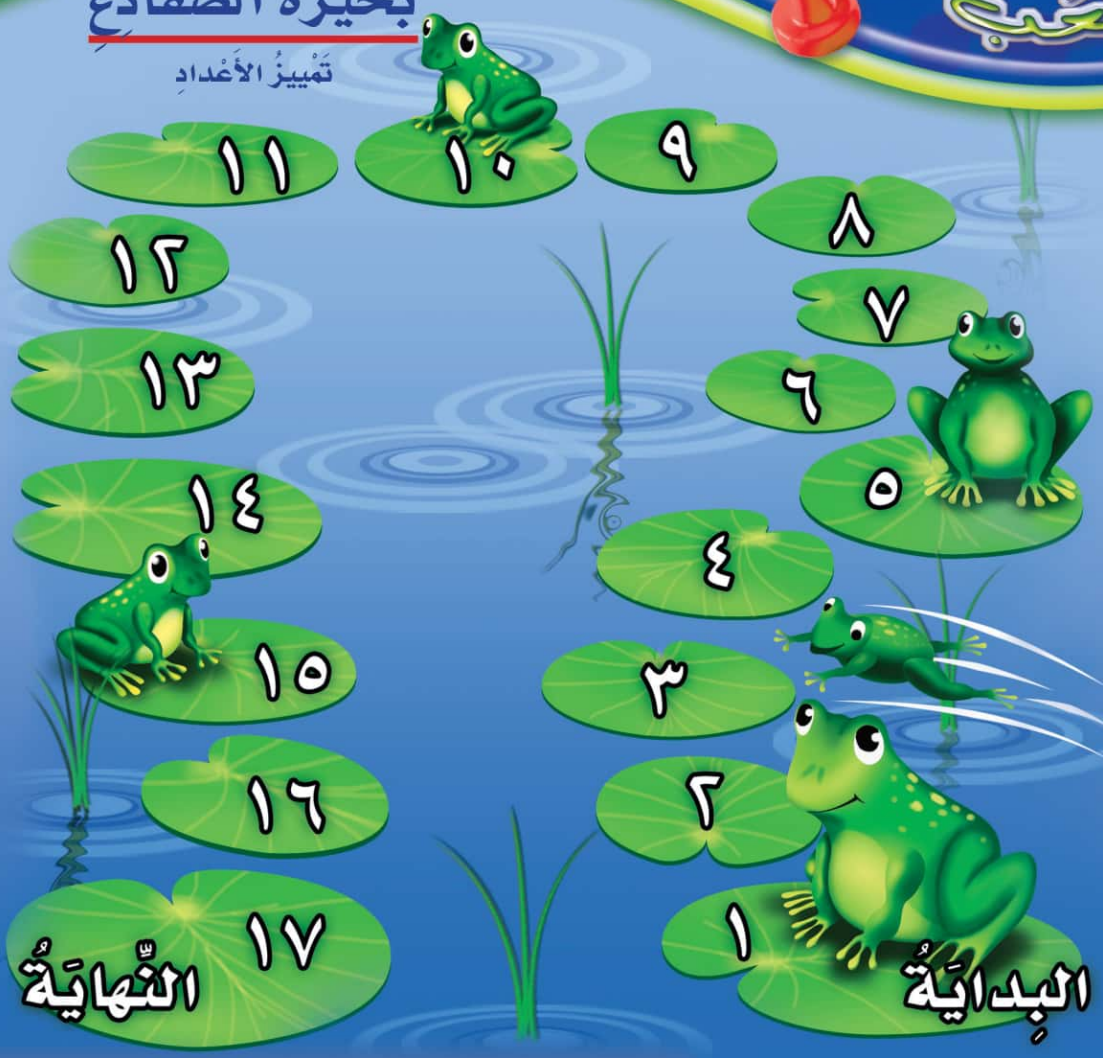

للمعلم :

اذكر قواعد اللعبة للطلاب، ثم اطلب إليهم أن ينفّذوا ما يأتي:

- العب مع زميلك ، وتبادل الأدوار معه.
- ضع عند نقطة البداية.
- ليختر أحدكما والآخر .
- اِرْمِ .
- حرّك مكعبك عددًا من الخطوات بمقدار العدد الظاهر على .
- إذا وصلت بمكعبك إلى الورقة التي وصل إليها زميلك أو إلى ورقة عليها ضفدع، فإنه يمكنك القفز إلى الورقة التالية.
- اللّاعب الذي يصل إلى العدد ١٧ أولًا يكون هو الفائز.

مَوَادُّ اللُّعْبَةِ

(مُرَقَّمٌ منْ ٠ إلَى ٥)

وزارة التعليم
Ministry of Education
2023 - 1445

اِخْتِبارُ الفَصْلِ ٥

١

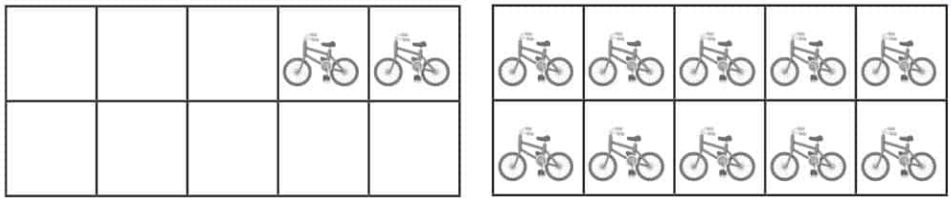

٢

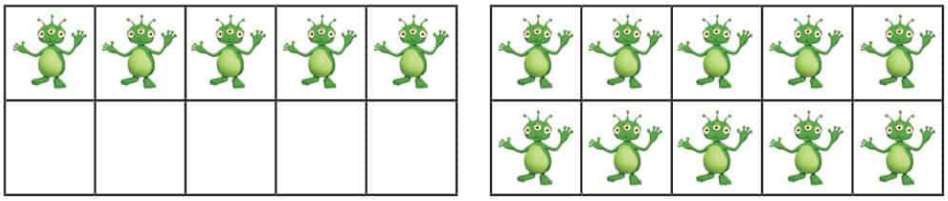

٣

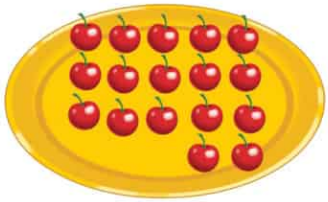

٤

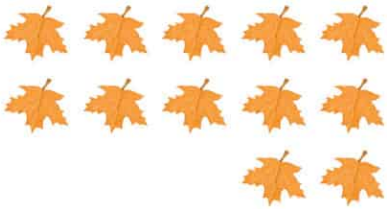

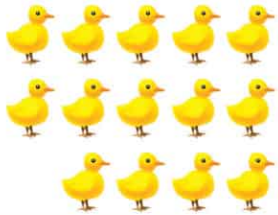

٥

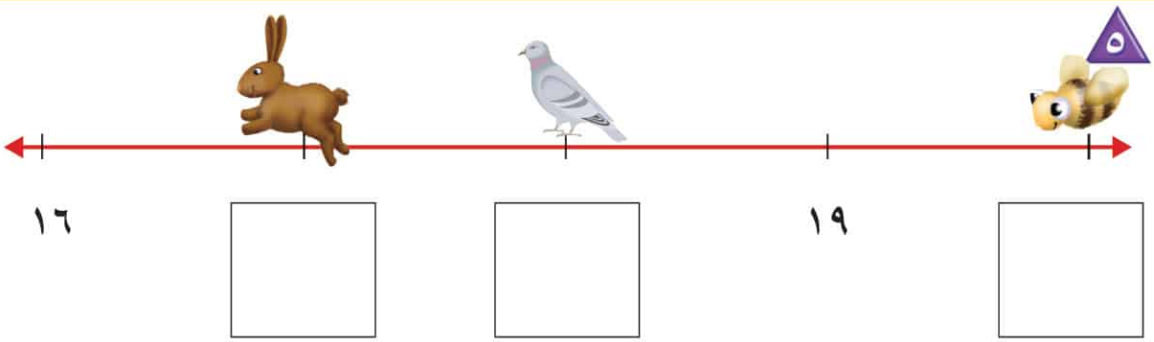

للمعلم :

١-٣ يعدّ الطالب الأشياءَ، ويكتب عددها.

٤- يعدّ الطالب الأشياء في كل مجموعة، ويكتب عددها، ثم يحوط المجموعة ذات العدد الأكبر.

٥- يكتب الطالب العدد المناسب في المربع.

الاخْتِبَارُ التَّرَاكُمِيُّ

١

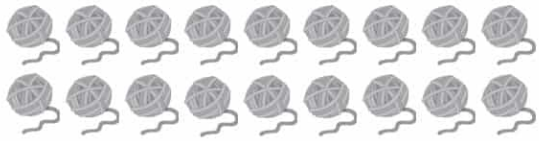

١٦ ○ ١٨ ○ ١٩ ○

٢

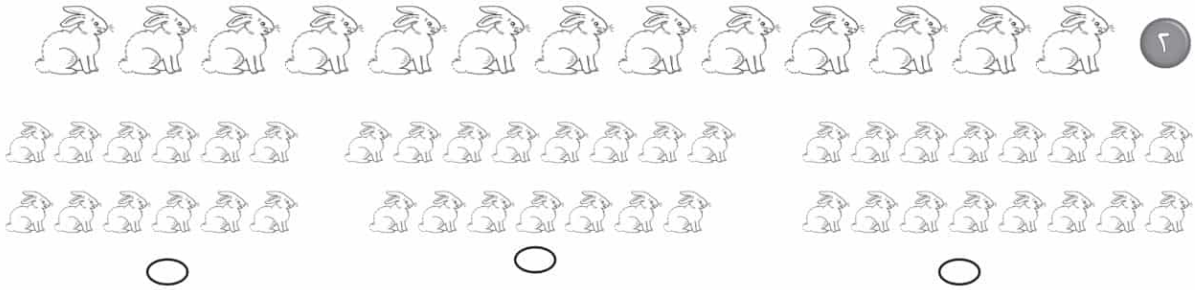

○ ○ ○

٣

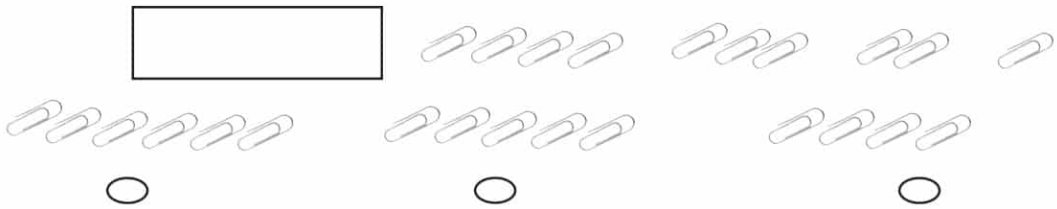

○ ○ ○

٤

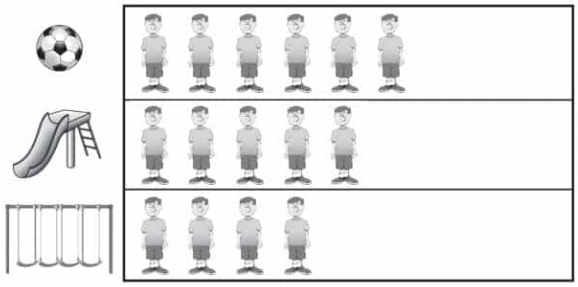

٤ ○ ٥ ○ ٦ ○

للمعلم:

١- ينظر الطالب إلى كرات الصوف ويعدّها، ثم يظلل العدد الذي يدل على عددها.

٢- ينظر الطالب إلى الأرانب ويعدّها، ثم يظلل المجموعة التي يزيد عددها عنها بمقدار (٢).

٣- يظلل الطالب مجموعة مشابك الورق التالية في النمط المعطى.

٤- ينظر الطالب إلى الصورة والتي تمثل عدد الأولاد الذين يفضلون بعض الألعاب، ثم يظلل عدد الأولاد الذين يفضلون كرة القدم.

وزارة التعليم
Ministry of Education
2023 - 1445

٥

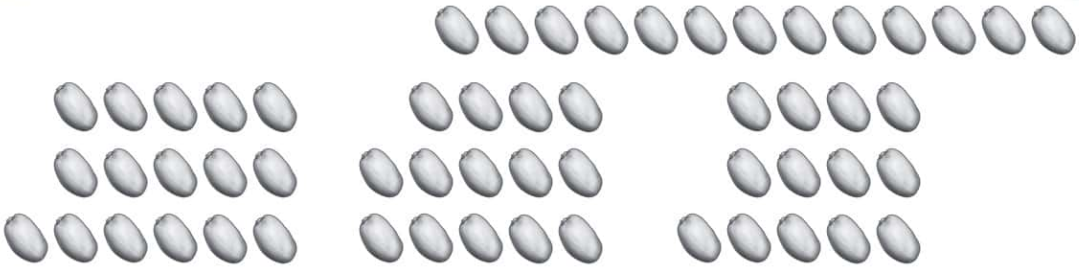

٦

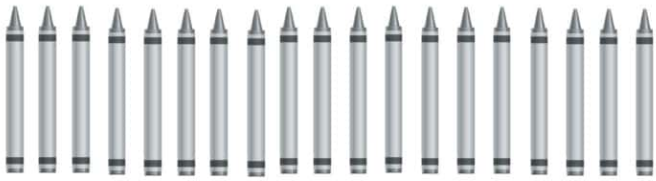

١٦ ١٨ ١٩

٧

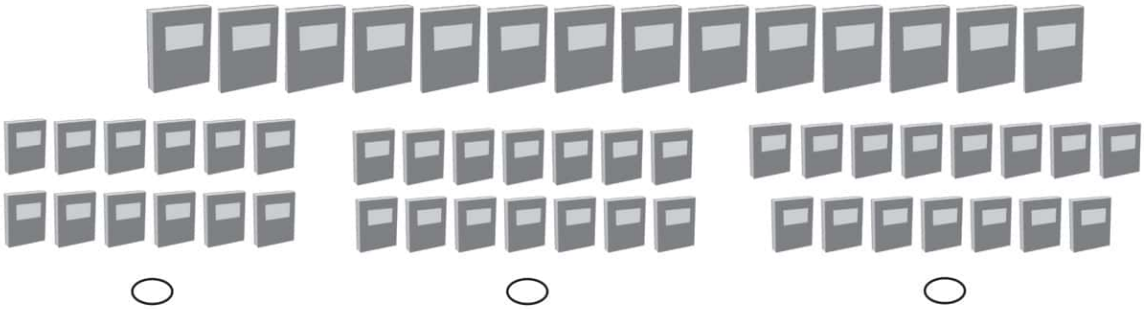

٨

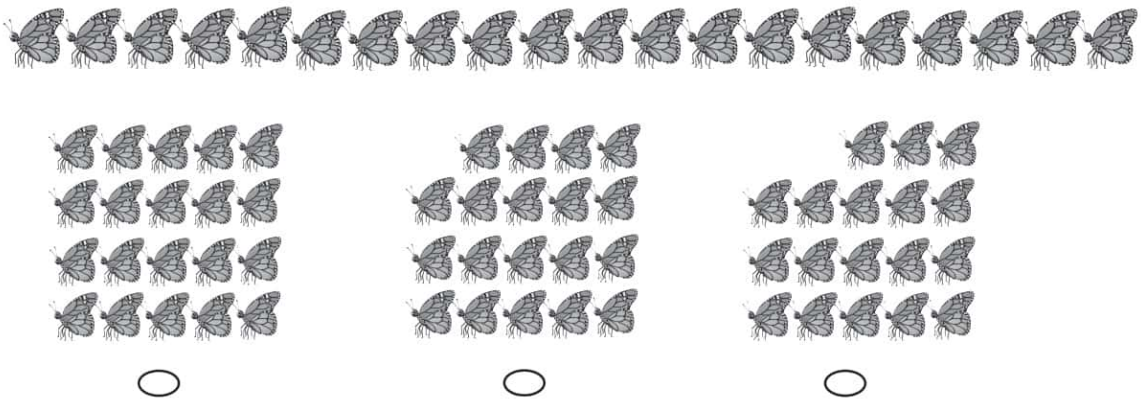

للمعلم:

٥- ينظر الطالب إلى حبات البلح ويعدّها، ثم يظلل المجموعة التي فيها عدد البلح نفسه.

٦- ينظر الطالب إلى أقلام التلوين ويعدّها، ثم يظلل العدد الذي يدل على عدد الأقلام.

٧- ينظر الطالب إلى الكتب ويعدّها، ثم يظلل المجموعة التي عدد الكتب فيها أقل.

٨- ينظر الطالب إلى الفراشات ويعدّها، ثم يظلل المجموعة التي فيها عدد الفراشات نفسه.

الفصل ٦

الْجَمْعُ

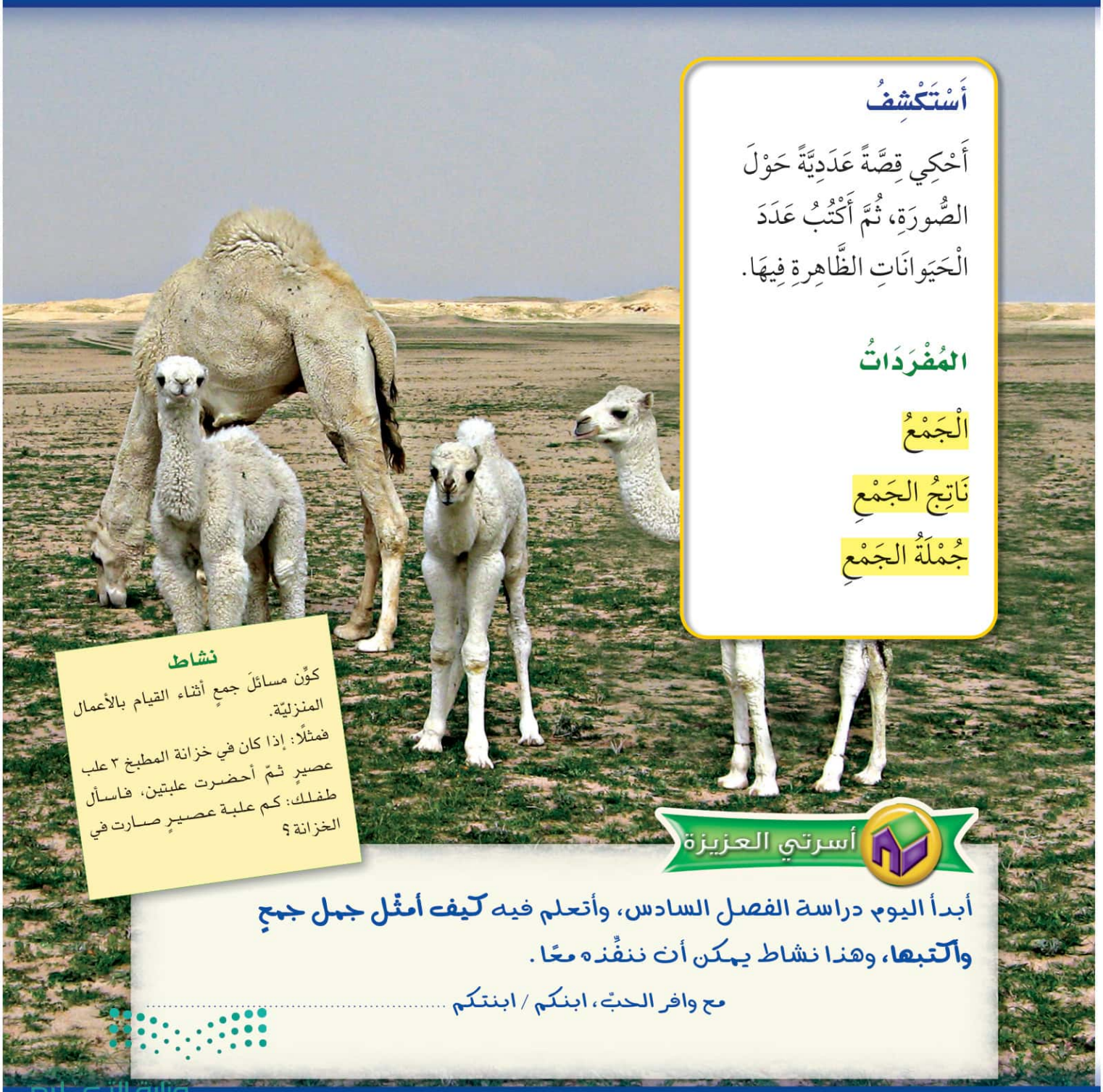

أَسْتَكْشِفُ

أَحْكِي قِصَّةً عَدَدِيَّةً حَوْلَ الصُّورَةِ، ثُمَّ أَكْتُبُ عَدَدَ الْحَيَوانَاتِ الظَّاهِرةِ فِيهَا.

المُفْرَدَاتُ

الْجَمْعُ

نَاتِجُ الجَمْعِ

جُمْلَةُ الجَمْعِ

نشاط

كوِّن مسائلَ جمعٍ أثناء القيام بالأعمال المنزليّة.

فمثلًا: إذا كان في خزانة المطبخ ٣ علب عصيرٍ ثمّ أحضرت علبتين، فاسأل طفلك: كم علبة عصيرٍ صارت في الخزانة؟

أسرتي العزيزة

أبدأ اليوم دراسة الفصل السادس، وأتعلم فيه **كيف أمثّل جمل جمعٍ وأكتبها**، وهذا نشاط يمكن أن ننفِّذه معًا.

مع وافر الحبّ، ابنكم / ابنتكم .....

وزارة التعليم
Ministry of Education
2023 - 1445

رابط الدرس الرقمي

www.ien.edu.sa

التَّهْيئةُ

١

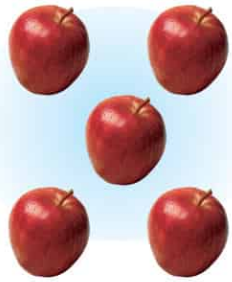

_____

٢

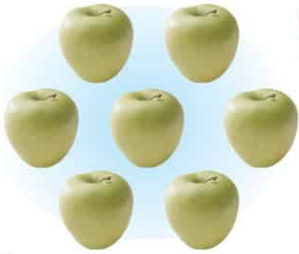

_____

٣ ٤

٤ ٧

٥ ٣

٦

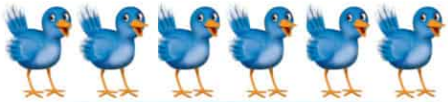

٦

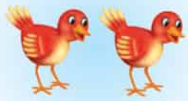

٢

_____

للمعلم:

١-٢ يكتب الطّالب عدد التّفّاحات الّتي يراها في كلٍّ من الصّورتين.

٣-٥ يرسم الطّالب دوائر ليمثل العدد المُعطَى.

٦ يستعمل الطّالب قطع العد ليمثل عدد الطّيور في المجموعتين، ثمّ يكتب العدد الكلّيّ لها.

وزارة التعليم
Ministry of Education
2023 - 1445

رابط الدرس الرقمي

www.ien.edu.sa

٦-١ قِصَصُ الْجَمْعِ

فِكْرَةُ الدَّرْسِ

أَسْتَعْمِلُ قِطَعَ العَدِّ لِتَوْضِيحِ قِصَصِ الجَمْعِ.

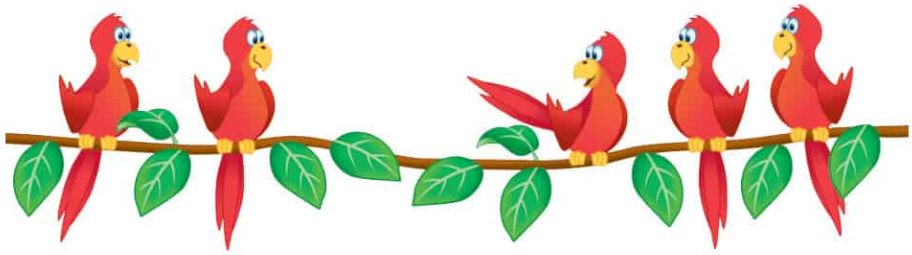

طُيُورٍ

١

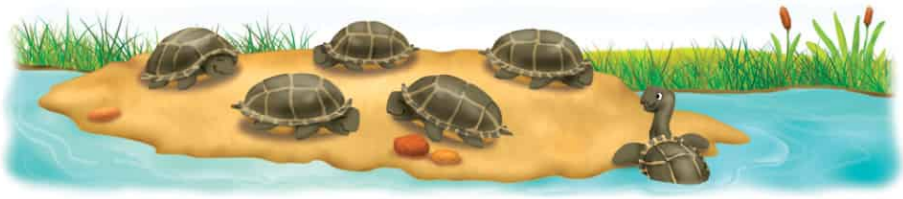

_____ سَلاحِفَ

٢

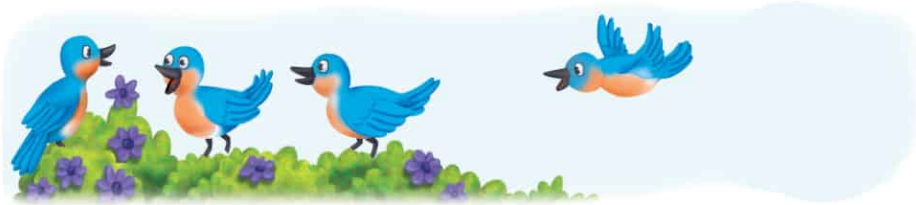

_____ عَصَافِيرَ

للمعلم:

١-٢ يحكي الطّالب قصة عددية مستعملًا قطع العدّ، ثمّ يكتب عدد الحيوانات.

وزارة التعليم
Ministry of Education
2023 - 1445

٣

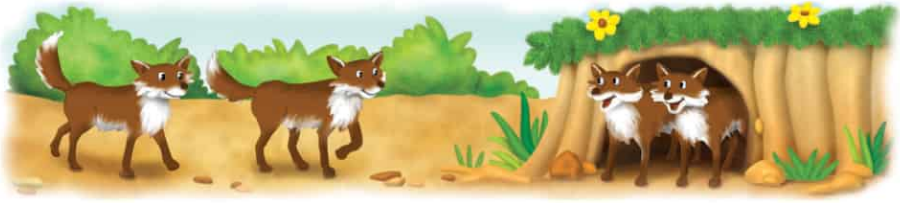

_____ ثَعالِبَ

٤

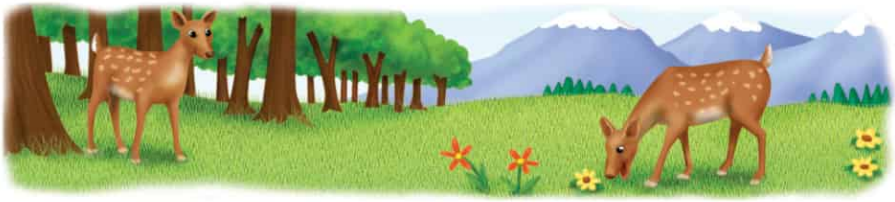

_____ غَزال

٥

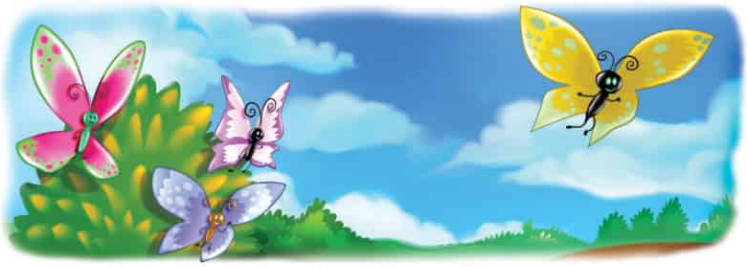

_____ فَرَاشَاتٍ

للمعلم:

٣-٥ يحكي الطّالب قصة عدديّةً مستعملًا قطع العدّ، ثمّ يكتب عدد الحيوانات.

نشاطٌ منزليٌّ

قُصَّ لطفلك قصصًا عَنْ الجمع، ثمّ اطلب إليه استعمال الأزرار أو قطع النّقد المعدنيّة لتمثيلها.

رابط الدرس الرقمي

www.ien.edu.sa

٦-٢ تَمْثيلُ الْجَمْعِ

فِكرَةُ الدرسِ

أَجْمَعُ بِضَمِّ مَجْمُوعَتَيْنِ.

الْمُفْرَداتُ

الْجَمْعُ

جُزْءٌ	جُزْءٌ
●●●●	●
الكُلُّ	

جُزْءٌ	جُزْءٌ
الكُلُّ	
●●●●●	

جُزْءٌ	جُزْءٌ
٤	١
الكُلُّ	

جُزْءٌ	جُزْءٌ
٤	١
الكُلُّ	
◌	

١

جُزْءٌ	جُزْءٌ
٢	١
الكُلُّ	
٣	

٢

جُزْءٌ	جُزْءٌ
٥	٣
الكُلُّ	

٣

جُزْءٌ	جُزْءٌ
٤	٣
الكُلُّ	

٤

جُزْءٌ	جُزْءٌ
٢	٢
الكُلُّ	

للمعلم:

١-٤ يستعمل الطّالب ورقة العمل (٣) وقطع العدّ ليجد الكل (المجموع).

وزارة التعليم
Ministry of Education
2023 - 1445

٥

جُزْءٌ	جُزْءٌ
٣	٢
الكُلُّ	

٦

جُزْءٌ	جُزْءٌ
٤	٥
الكُلُّ	

٧

جُزْءٌ	جُزْءٌ
٥	٢
الكُلُّ	

٨

جُزْءٌ	جُزْءٌ
٥	٥
الكُلُّ	

٩

جُزْءٌ	جُزْءٌ
١	٣
الكُلُّ	

١٠

جُزْءٌ	جُزْءٌ
٤	٢
الكُلُّ	

١١

جُزْءٌ	جُزْءٌ
١	٢
الكُلُّ	

١٢

جُزْءٌ	جُزْءٌ
٣	٣
الكُلُّ	

للمعلم:

٥-١٢ يستعمل الطّالب ورقة العمل (٣) وقطع العدّ ليجد الكل (المجموع).

نشاطٌ منزليٌّ

ارسم دائرتين حمراوين و٤ دوائر صفراء، ثم اطلب إلى طفلك إيجاد ناتج جمعها.

رابط الدرس الرقمي

www.ien.edu.sa

٦-٣ جُمَلُ الْجَمْعِ

فِكرَةُ الدرسِ

أَكْتُبُ جُمَلَ جَمْعٍ بِاسْتِعْمَالِ + وَ = .

الْمُفْرَداتُ

زائِدٌ (+)

يُسَاوِي (=)

جُمْلَةُ الجَمْعِ

نَاتِجُ الجَمْعِ

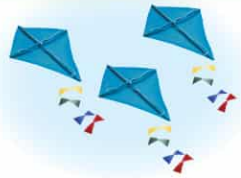

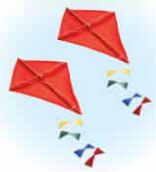

٣ زائِد ٢ يُسَاوِي ○

نَاتِجُ الجَمْعِ

٣ + ٢ = ○

جُمْلَةُ الجَمْعِ

١

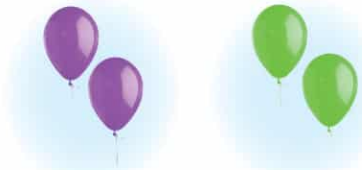

٢ + ٢ = ٤

٢

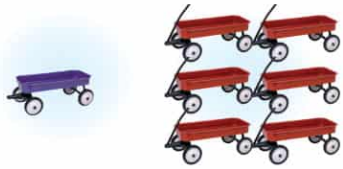

___ + ___ = ___

٣

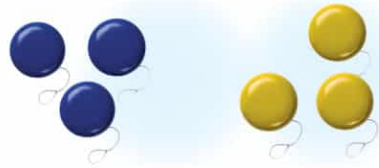

___ + ___ = ___

٤

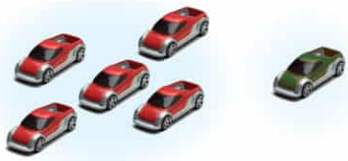

___ + ___ = ___

للمعلم:

١-٤ يستعمل الطّالب المكعبات ليمثل جملة الجمع ويكتبها.

وزارة التعليم
Ministry of Education
2023 - 1445

٥

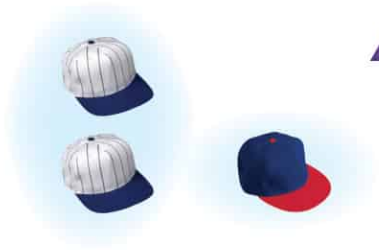

٦

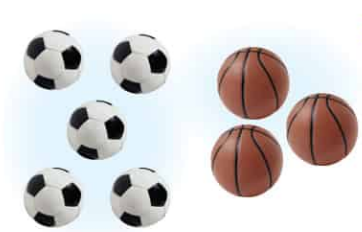

٧

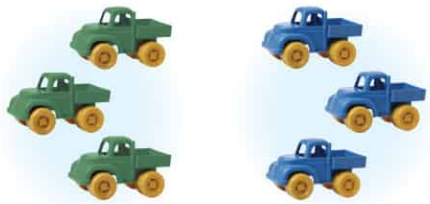

٨

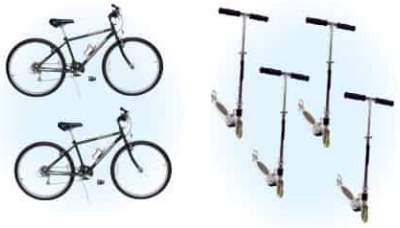

٩

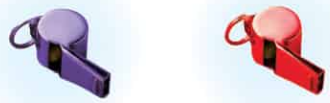

١٠

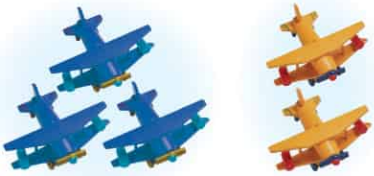

للمعلم:

٥-١٠ يستعمل الطّالب المكعبات ليمثل جملة الجمع ويكتبها.

نشاطٌ منزليٌّ

قُصّ لطفلك قصصًا عنِ الجَمْعِ، ثمّ اطلب إليه تمثيلها بالأزرار أو قطع النّقود المعدنيّة، ثم دعه يكتب جملة الجمع.

وزارة التعليم
Ministry of Education
2023 - 1445

رابط الدرس الرقمي

www.ien.edu.sa

٦-٤ الجَمْعُ إلى الصِّفْرِ

فِكْرَةُ الدَّرْسِ

أَجِدُ نَاتِجَ الجَمْعِ إلى الصِّفْرِ.

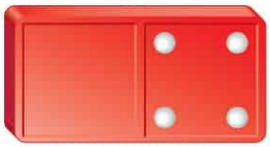

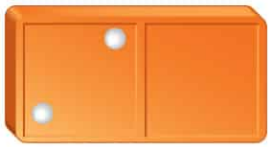

٤ + ٠ = ٤ ٠ + ٢ = ٢

١

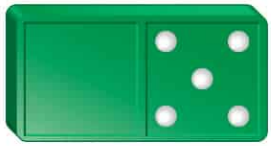

٥ + ٠ = _____

٢

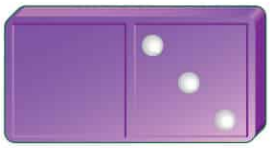

٣ + ٠ = _____

٣

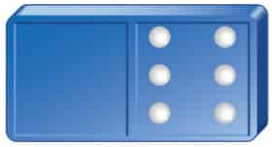

٦ + ٠ = _____

٤

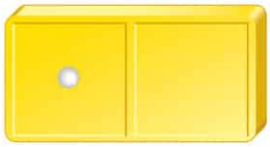

٠ + ١ = _____

للمعلم:

١-٤ يكتب الطالب ناتج الجمع.

وزارة التعليم
Ministry of Education
2023 - 1445

٥ 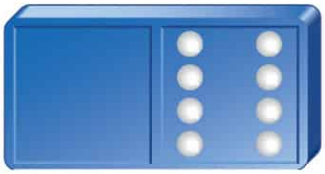

٨ + ٠ = _____

٦ 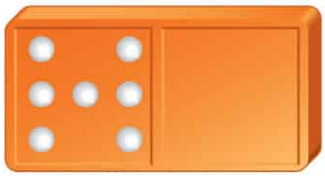

٠ + ٧ = _____

٧ 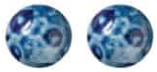

٢ + ٠ = _____

٨ 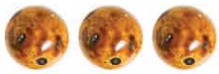

٠ + ٣ = _____

٩ ٧ + ٠ = _____

١٠ ٠ + ٨ = _____

١١ ٤ + ٢ = _____

١٢ ٣ + ١ = _____

١٣ ١ + ٢ = _____

١٤ ٠ + ٣ = _____

١٥ ٢ + ٢ = _____

١٦ ٠ + ٥ = _____

للمعلم:

٥-١٦ يكتب الطالب ناتج الجمع.

نشاطٌ منزليٌّ

ضع بعض الأزرار أو قطع النّقود المعدنيّة في إحدى كفيك، ثمّ أغلق الكفين. واطلب إلى طفلك أن يخمّن: أيّ الكفين لا تحمل شيئًا (صفرًا)؟

وزارة التعليم
Ministry of Education
2023 - 1445

اِخْتِبارُ مُنْتَصَفِ الفَصْلِ
الدُّرُوسُ ١ - ٤

١

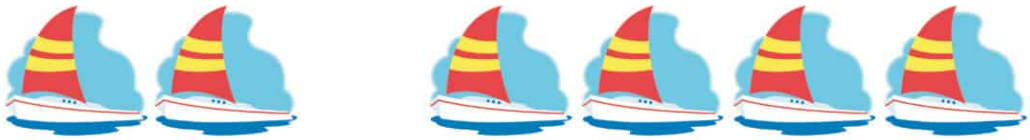

_____

_ _ _ _

_____

٢

جُزْءٌ	جُزْءٌ
١	٤
الكُلُّ	

جُزْءٌ	جُزْءٌ
٣	٥
الكُلُّ	

٣

٠ + ٢ = _____

٩ + ٠ = _____

١ + ٣ = _____

٣ + ٤ = _____

للمعلم:

١- يحكي الطالب قصة عددية مستعملًا قطع العد. ثم يكتب عدد القوارب.

٢- يستعمل الطالب قطع العد ليجد المجموع (الكُلَّ).

٣- يكتب الطالب ناتج الجمع.

وزارة التعليم
Ministry of Education
2023 - 1445

مُرَاجَعَةٌ تَرَاكُمِيَّةٌ الفُصُولُ ١-٦

١

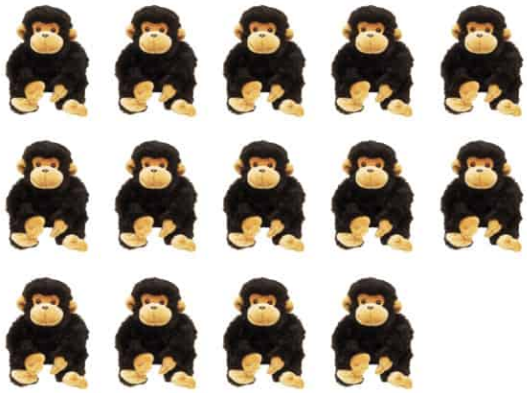

_____

_ _ _ _

_____

٢

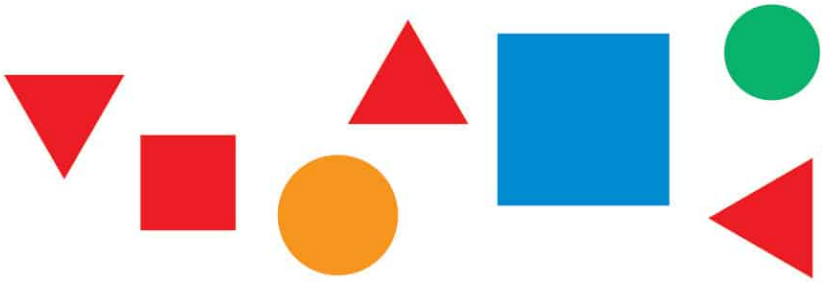

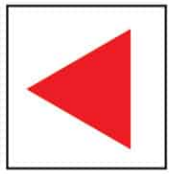

٣

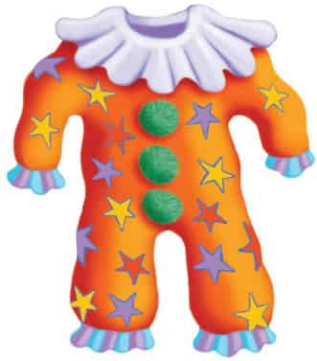

_____

_ _ _ _

_____

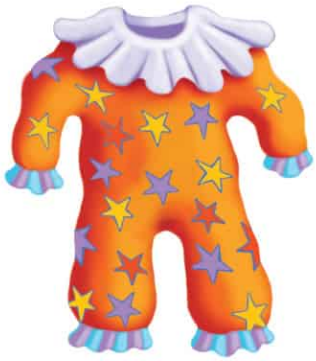

_____

_ _ _ _

_____

للمعلم:

١- يعُدُّ الطالب مجموعة الدمى، ثم يكتب العدد.

٢- يصف الطالب الشكل الملون داخل الإطار، ثم يحوِّط الشكل المماثل له، ويضع علامة × على الشكل المختلف عنه.

٣- يعُدُّ الطالب الأزرار الخضراء في كل زيّ مهرج، ثم يكتب العدد في الفراغ.

وزارة التعليم
Ministry of Education
2023 - 1445

رابط الدرس الرقمي

www.ien.edu.sa

٦-٥

أحلُّ المَسألَةَ

أُمَثِّلُهَا

فِكرَةُ الدرسِ

أحلُّ مَسائِلَ الجَمْعِ بالتَّمْثيلِ.

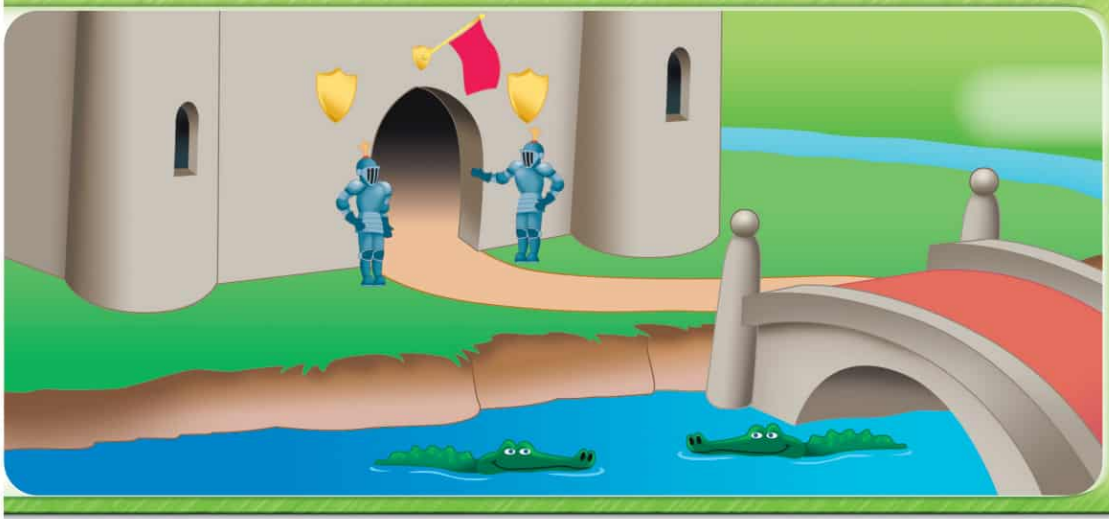

١

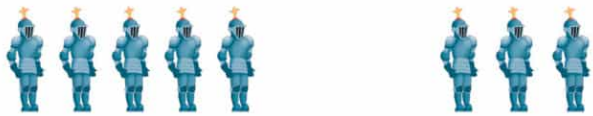

_____ + _____ = _____

٢

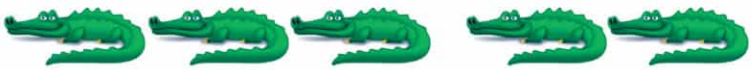

_____ + _____ = _____

٣

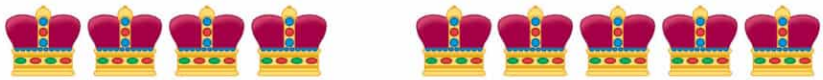

_____ + _____ = _____

للمعلم:

١-٣ يمثّل الطالب قصص الجمع أعلاه ليجد الناتج، ثمّ يكتب الأعداد في أماكنها.

وزارة التعليم
Ministry of Education
2023 - 1445

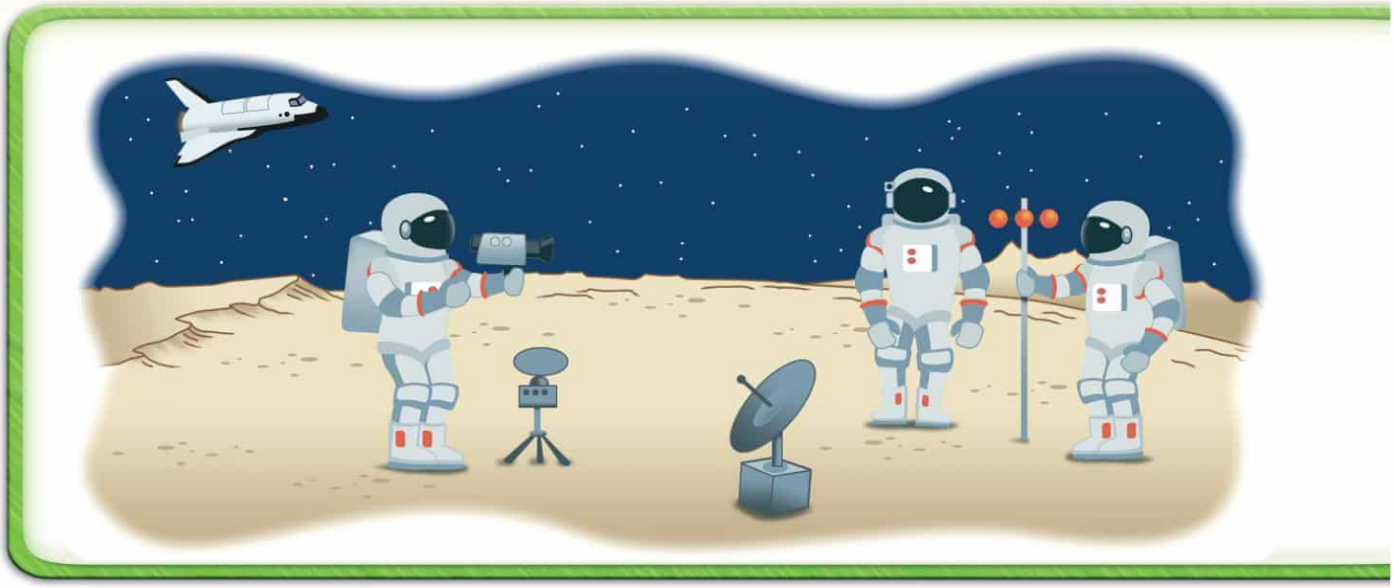

٤

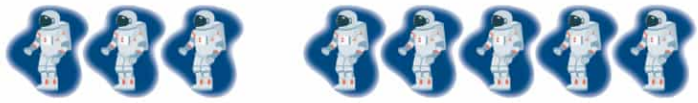

_____ + _____ = _____

٥

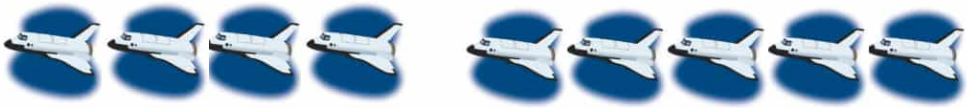

_____ + _____ = _____

٦

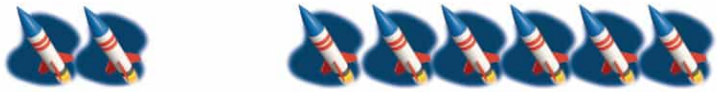

_____ + _____ = ٨

للمعلم:

٤-٥ يمثل الطّالب قصة الجمع، ليجد الناتج، ثم يكتب الأعداد في أماكنها.

٦- يمثل الطّالب قصة الجمع، ليجد الناتج، ثم يكتب الأعداد في أماكنها، بحيث يساوي الناتج ٨ .

نشاطٌ منزليّ

درّب طفلك على حلّ مسألة جمع بسيطة، من خلال الأنشطة المتكررة والمعتادة في حياته اليوميّة، ثمّ اطلب إليه حلَّها باستعمال التمثيل.

وزارة التعليم
Ministry of Education
2023 - 1445

رابط الدرس الرقمي

www.ien.edu.sa

٦-٦ تَكْوِينُ الأَعْدادِ: ٤، ٥، ٦

فِكْرَةُ الدَّرْسِ

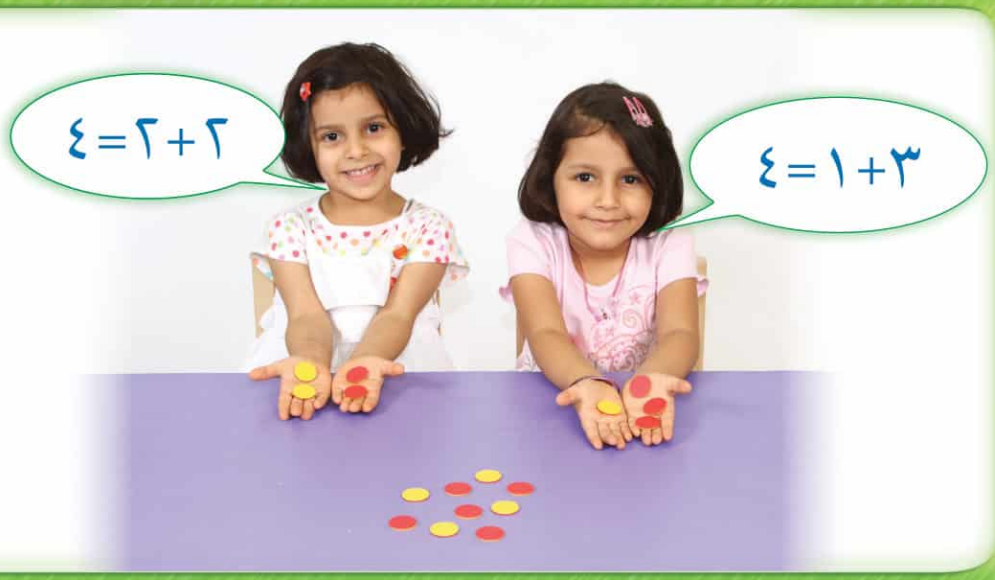

أَسْتَعْمِلُ قِطَعَ العَدِّ لأُكَوِّنَ مَجْمُوعًا يُسَاوِي ٤، ٥، ٦

تَكْوِينُ الْعَدَدِ ٤					
		زائِد		يُسَاوِي	النّاتِجُ
١		١	+	٣	=	٤
٢		___	+	___	=	٤
٣		___	+	___	=	٤

للمعلم:

١-٣ يستعمل الطّالب قطع العد ، ويضعها في مجموعتين ليكوّن العدد ٤، ثمّ يلوّن ويكتب الأعداد.

وزارة التعليم
Ministry of Education
2023 - 1445

تَكْوِينُ الْعَدَدِ ٥

			زائِد		يُسَاوِي	النّاتِجُ
٤	○○○○○	___	+	___	=	٥
٥	○○○○○	___	+	___	=	٥
٦	○○○○○	___	+	___	=	٥

تَكْوِينُ الْعَدَدِ ٦

			زائِد		يُسَاوِي	النّاتِجُ
٧	○○○○○○	___	+	___	=	٦
٨	○○○○○○	___	+	___	=	٦
٩	○○○○○○	___	+	___	=	٦

للمعلم:

٤-٦ يستعمل الطّالب قطع العد ، ويضعها في مجموعتين ليكوّن العدد ٥، ثمّ يلوّن ◯ ويكتب الأعداد.

٧-٩ يستعمل الطّالب قطع العد ، ويضعها في مجموعتين ليكوّن العدد ٦، ثمّ يلوّن ◯ ويكتب الأعداد.

نشاط منزلي

أعط طفلك ستّة أشياء، ثمّ اطلب إليه أن يوزّعها في مجموعتين، ثمّ يكوّن منها الأعداد: ٤ ثمّ ٥ ثمّ ٦.

رابط الدرس الرقمي

www.ien.edu.sa

٦-٧ تَكْوِينُ الأَعْدَادِ: ٧، ٨، ٩

فِكْرَةُ الدَّرْسِ

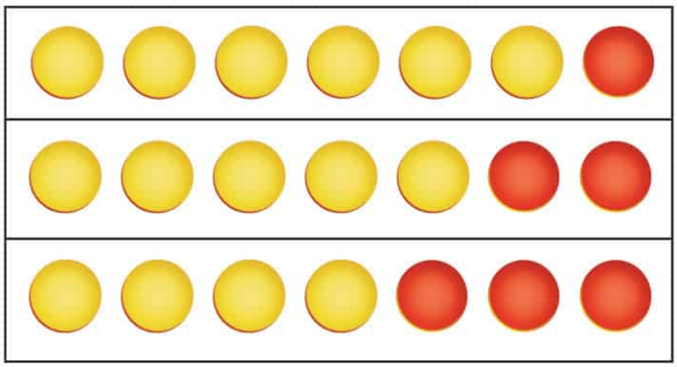

أَسْتَعْمِلُ قِطَعَ العَدِّ لأُكَوِّنَ مَجْمُوعًا يُسَاوِي ٧، ٨، ٩

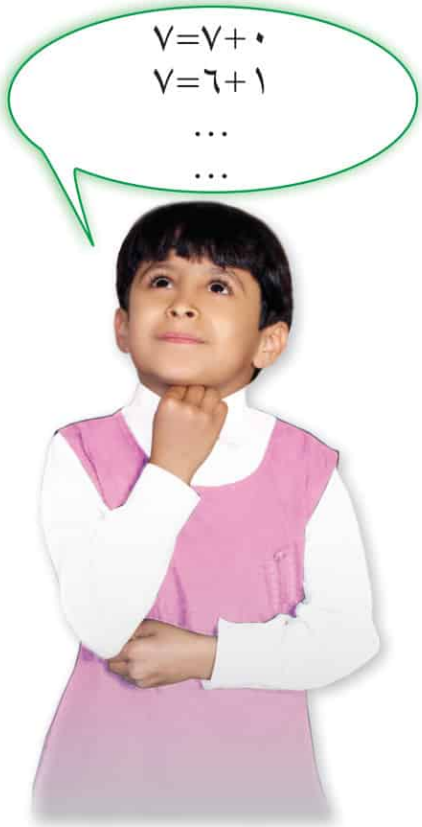

١ + ٦ = ٧

٢ + ٥ = ٧

٣ + ٤ = ٧

	تَكْوِينُ الْعَدَدِ ٧				
		زائِد		يُسَاوِي	النّاتِجُ
١	٠	+	٧	=	٧
٢	___	+	___	=	٧
٣	___	+	___	=	٧
٤	___	+	___	=	٧
٥	___	+	___	=	٧

للمعلم:

١-٥ يستعمل الطّالب قطع العد ، ويضعها في مجموعتين ليكوّن العدد ٧، ثمّ يكتب الأعداد.

وزارة التعليم
Ministry of Education
2023 - 1445

تَكْوِينُ الْعَدَدِ ٨

	زائِد		يُسَاوِي	النّاتِجُ
٦	___	+	___	= ٨
٧	___	+	___	= ٨
٨	___	+	___	= ٨
٩	___	+	___	= ٨
١٠	___	+	___	= ٨
١١	___	+	___	= ٨
١٢	___	+	___	= ٨

تَكْوِينُ الْعَدَدِ ٩

	زائِد		يُسَاوِي	النّاتِجُ
١٣	___	+	___	= ٩
١٤	___	+	___	= ٩
١٥	___	+	___	= ٩
١٦	___	+	___	= ٩
١٧	___	+	___	= ٩
١٨	___	+	___	= ٩
١٩	___	+	___	= ٩

للمعلم:

٦-١٢ يستعمل الطّالب قطع العد ، ويضعها في مجموعتين ليكوّن العدد ٨، ثمّ يكتب الأعداد.

١٣-١٩ يستعمل الطّالب قطع العد ، ويضعها في مجموعتين ليكوّن العدد ٩، ثمّ يكتب الأعداد.

نشاط منزلي

أعط طفلك ٩ أشياء، ثم اطلب إليه أن يوزّعها في مجموعتين، ثمّ يكوّن منها الأعداد: ٧ ثمّ ٨ ثمّ ٩.

رابط الدرس الرقمي

www.ien.edu.sa

٦-٨ تَكْوِينُ الأَعْدَادِ: ١٠ ، ١١ ، ١٢

فِكرَةُ الدرسِ

أَسْتَعْمِلُ قِطَعَ العَدِّ لأُكَوِّنَ مَجْمُوعًا يُسَاوِي ١٠، ١١، ١٢.

تَكْوِينُ الْعَدَدِ ١٠

زائِد		يُسَاوِي		النّاتِجُ
٤	+	٦	=	١٠

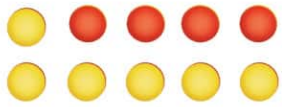

١

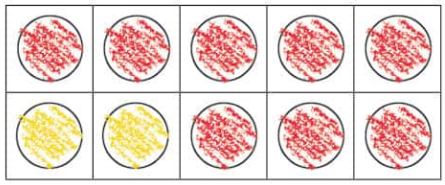

٨ + ٢ = ١٠

٢

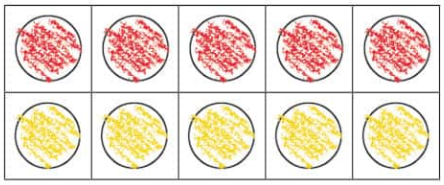

٥ + ٥ = ١٠

٣

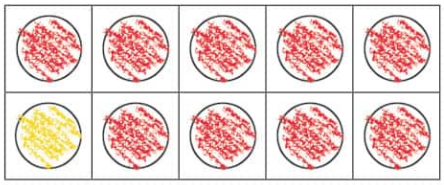

٩ + ٢ = ١١

٤

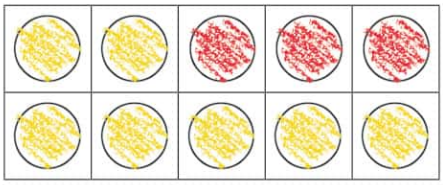

٣ + ٨ = ١١

٥

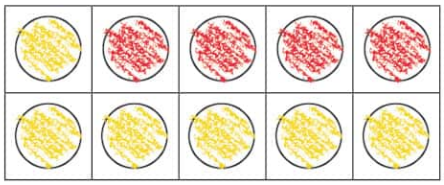

٤ + ٨ = ١٢

٦

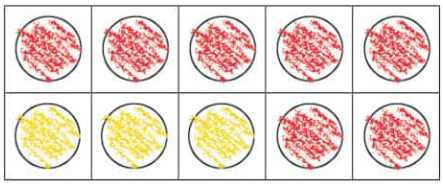

٧ + ٥ = ١٢

للمعلم:

٦-١ يستعمل الطّالب ورقة العمل (١) وقطع العد ؛ لتكوين الأعداد ١٠ ، ١١ ، ١٢ ثمّ يمرِّر قلمه على الأعداد.

وزارة التعليم
Ministry of Education
2023 - 1445

٧

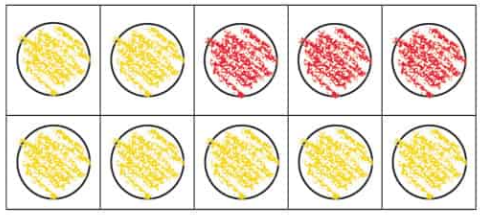

_____ + _____ = ١٠

٨

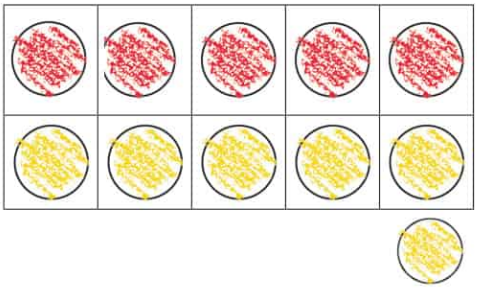

_____ + _____ = ١١

٩

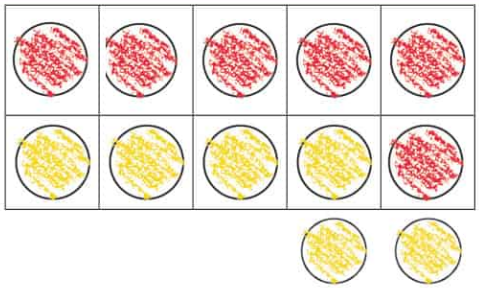

_____ + _____ = ١٢

١٠

_____ + _____ = ١٠

١١

_____ + _____ = ١١

١٢

_____ + _____ = ١٢

١٣

_____ + _____ = ١١

١٤

_____ + _____ = ١٢

للمعلم:

١٤-٧ يستعمل الطّالب ورقة العمل (١) وقطع العد ثمّ يرسم دوائر، ويكتب الأعداد.

نشاط منزلي

أعط طفلك ١٢ قطعة نقد معدنيةً، ثم اطلب إليه أن يوزعها في مجموعتين، ثمّ يكوّن منها الأعداد: ١٠ ثمّ ١١ ثمّ ١٢

وزارة التعليم
Ministry of Education
2023 - 1445

رابط الدرس الرقمي

www.ien.edu.sa

٦-٩ الْجَمْعُ الرَّأْسِيُّ

فِكْرَةُ الدَّرْسِ

أَجْمَعُ أُفُقِيًّا وَرَأْسِيًّا.

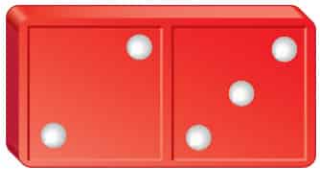

٣ + ٢ = ٥

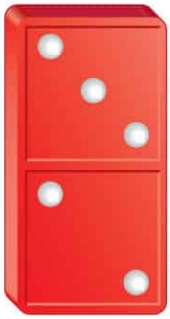

٣
+ ٢
٥ → نَاتِجُ الجَمْعِ

١

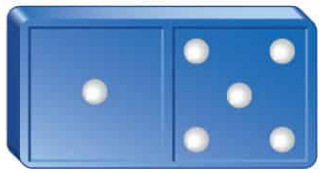

___ + ___ = ___

٢

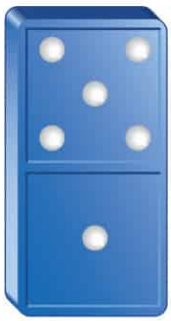

+

٣

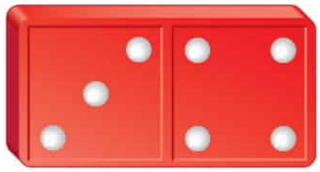

___ + ___ = ___

٤

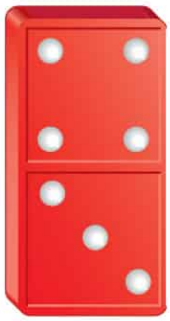

+

للمعلم:

١-٤ ينظر الطّالب إلى قطعة الدومينو ويكتب الأعداد، ثمّ يجد ناتج جمعها.

وزارة التعليم
Ministry of Education
2023 - 1445

٥

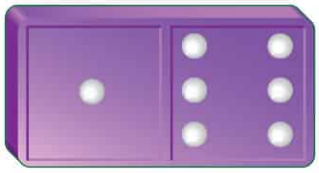

____ + ____ = ____

٦

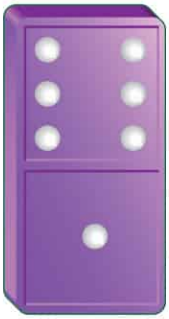

____ + ____ = ____

٧

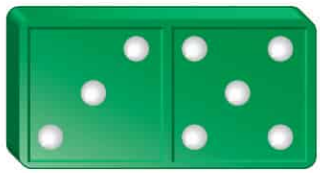

____ + ____ = ____

٨

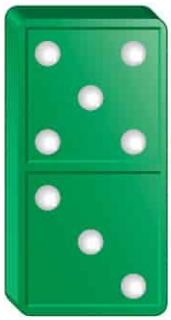

____ + ____ = ____

٩

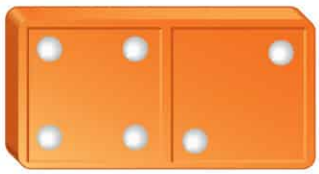

____ + ____ = ____

١٠

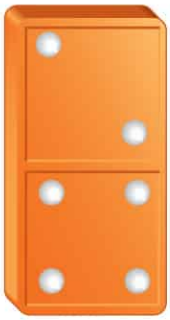

____ + ____ = ____

للمعلم:

٥-١٠ ينظر الطّالب إلى قطعة الدومينو ويكتب الأعداد، ثمّ يجد ناتج جمعها.

نشاط منزلي

أعط طفلك جملة جمع، ثم اطلب إليه أن يجمعها أفقيًّا ثمّ عموديا.

هيا بنا نلعب

أَلْعَبُ وأَجْمَعُ

الْجَمْعُ

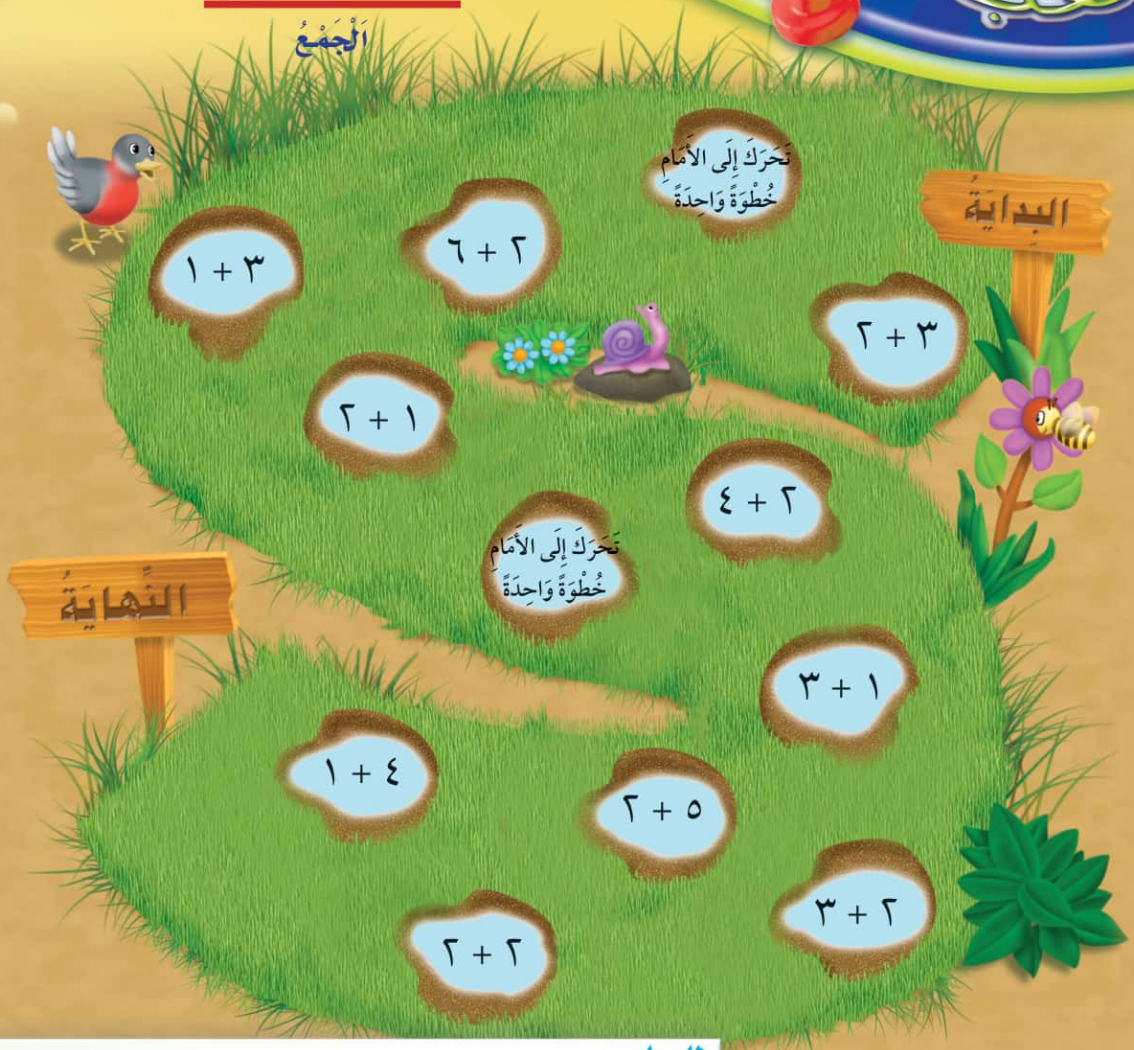

للمعلم:

اذكر للطلاب قواعد اللعبة، ثم اطلب إليهم أن ينفِّذوا ما يأتي:

- العب مع زميلك وتبادل الأدوار معه.
- يختار كلٌّ منكما ● ● الخاصة به.
- ضع ● ● على البداية.
- يرمي كلٌّ منكما ١ ٢ ٣ بالتناوب.
- حرِّك ● ● الخاصة بك خطواتٍ تُساوِي العدد الظاهر على المكعب المرقم.
- اجمع العددين الظاهرين في المكان الذي تصل إليه في ورقة منفردة.
- إذا أخطأ أحدكما في الجمع، يلعب زميله مرة أخرى.
- اللاعب الذي يصل إلى النهاية أولًا يكون هو الفائز.

مَوَادُّ اللُّعْبَةِ

● ●

١ ٢ ٣ (مُكَعَّبٌ مُرَقَّمٌ مِنْ ١ إِلَى ٦)

وزارة التعليم
Ministry of Education
2023 - 1445

اِخْتِبارُ الفَصْلِ ٦

١

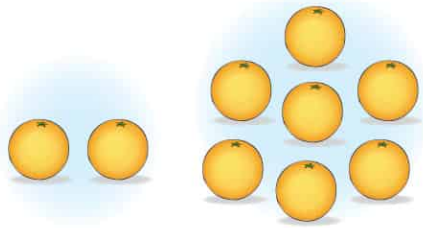

_____

٢

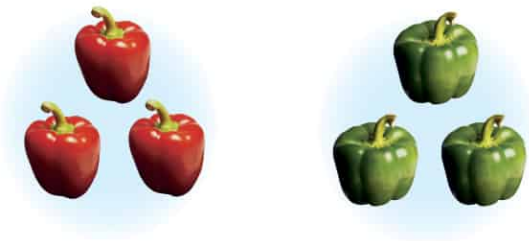

_____

٣ ١ + ٦ = _____

٤ ٩ + ٠ = _____

٥

٥
+ ٤
_____

٦

٣
+ ١
_____

٧

_____ + _____ = ١١

٨

_____ + _____ = ١٢

للمعلم:

١-٢ يكتب الطّالب العدد الذي يمثّل ناتج قصة الجمع الّتي تصف الصورة.

٣-٦ يكتب الطّالب ناتج الجمع.

٧- يرسم الطّالب دوائر ليكوِّن العدد ١١، ثم يكتب العددين.

٨- يرسم الطّالب دوائر ليكوِّن العدد ١٢، ثم يكتب العددين.

الاخْتِبَارُ التَّرَاكُمِيُّ

١

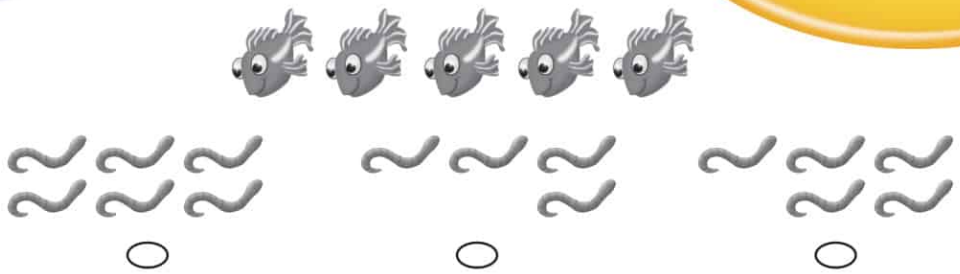

٢

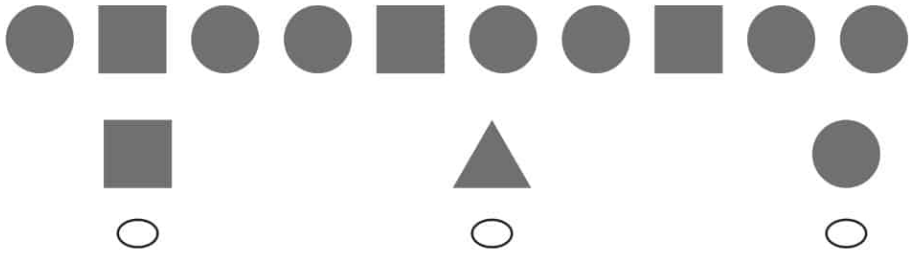

٣

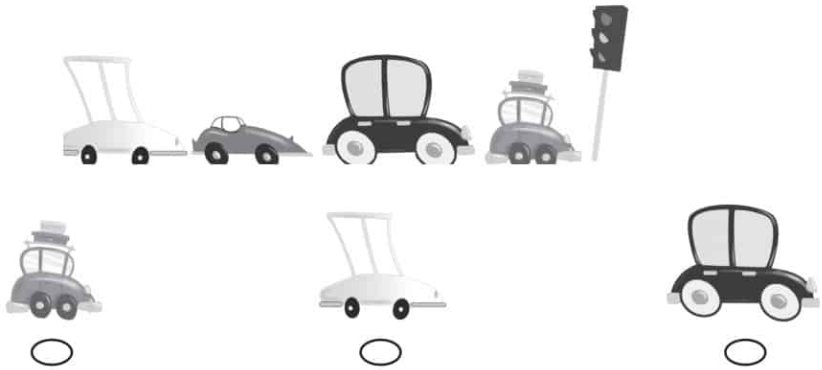

٤

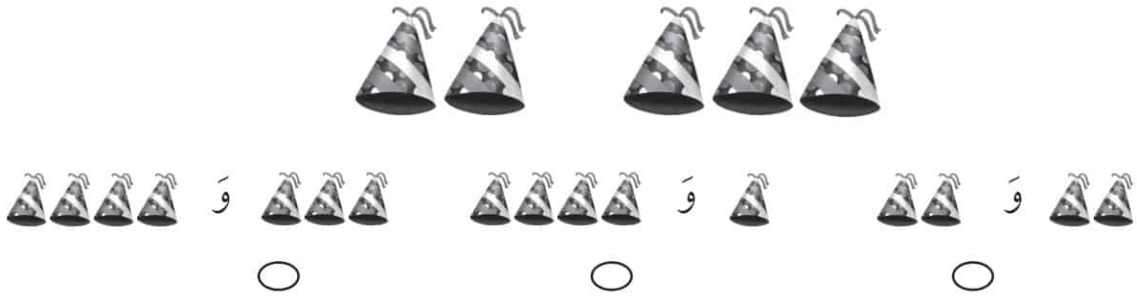

للمعلم:

١- يعدّ الطالب السمكات، ويظلل مجموعة الديدان التي لها عدد السمكات نفسه.

٢- ينظر الطالب إلى النمط، ويظلل الشكل التالي في هذا النمط.

٣- ينظر الطالب إلى السيارات، ويظلل السيارة التي ترتيبها الأول.

٤- ينظر الطالب إلى القبعات والتي تمثل طريقة لتكوين العدد ٥، ويظلل الطريقة الأخرى لتكوين العدد ٥.

وزارة التعليم
Ministry of Education
2023 - 1445

٥

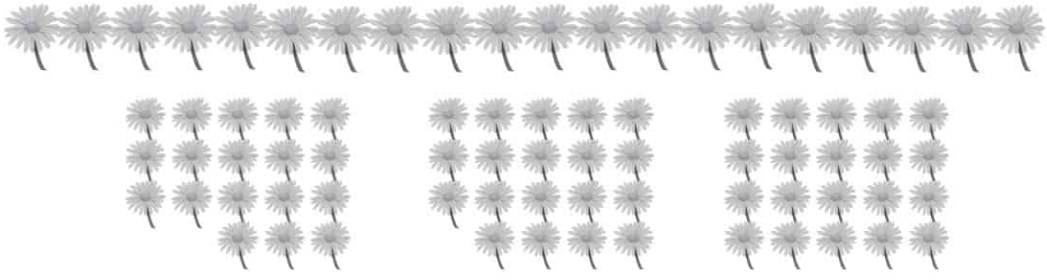

٦

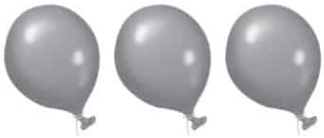

٣

١

٥ ٤ ٢

٧

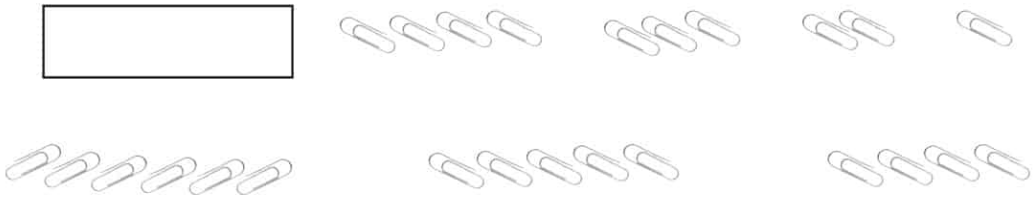

٨

٢ + ٤ = ☐

٢ ٤ ٦

٩

١١ + ٠

١١+١ ٧+٥ ٥+٦

للمعلم:

٥- ينظر الطالب إلى الزهرات، ويظلل المجموعة التي فيها عدد الزهرات نفسه.

٦- يستمع الطالب إلى القصة: مع سعاد ٣ بالونات، ومع نورة بالون واحد. ويظلل كم بالونًا معهما؟

٧- ينظر الطالب إلى نمط المشابك، ويظلل مجموعة المشابك التالية في هذا النمط.

٨- يظلل الطالب ناتج جمع ٢ وَ ٤.

٩- يظلل الطالب الطريقة الأخرى لتكوين ناتج الجمع.

الفصل ٧

الطَّرْحُ

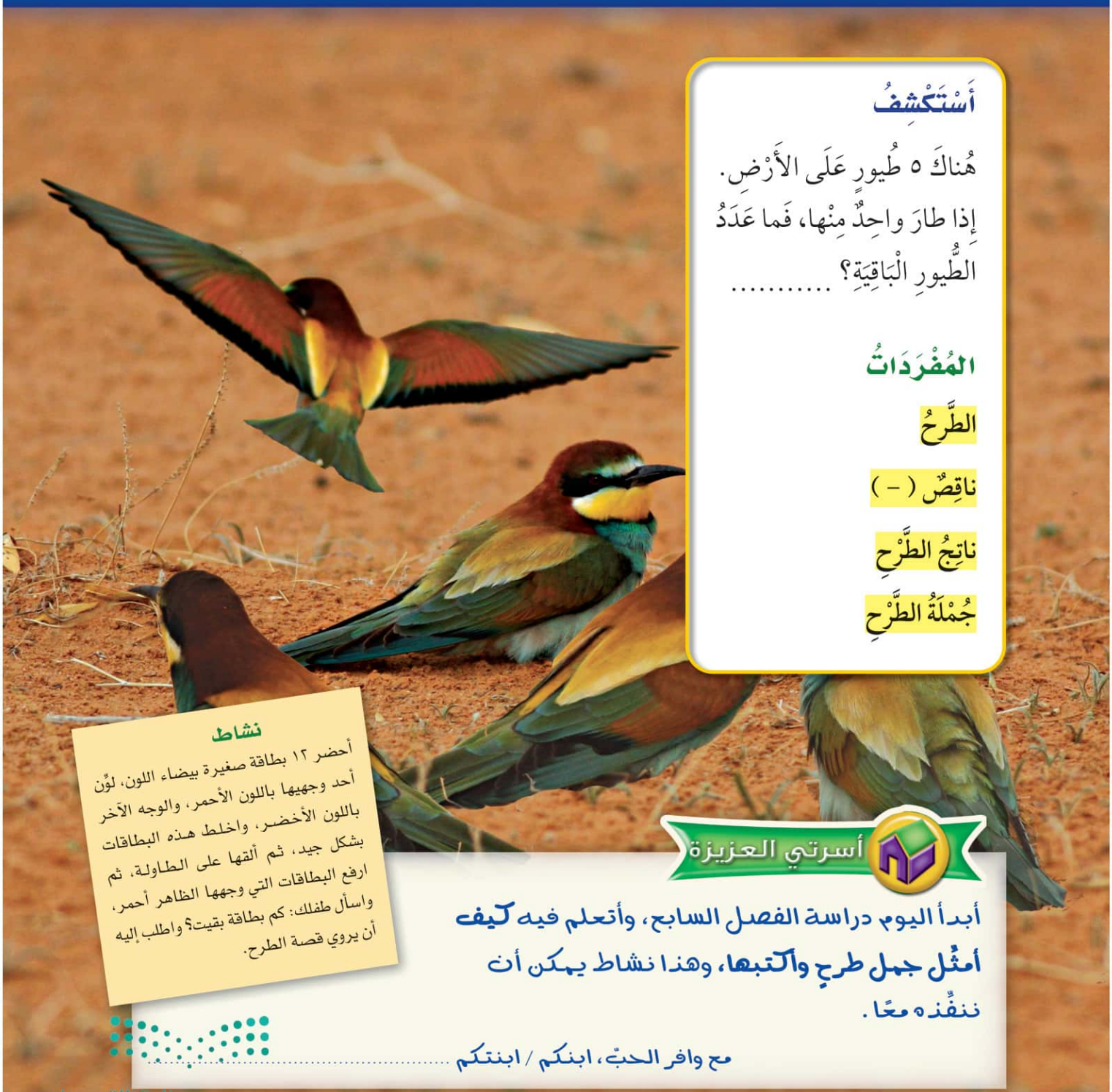

أَسْتَكْشِفُ

هُناكَ ٥ طُيورٍ عَلَى الأَرْضِ. إِذا طارَ واحِدٌ مِنْها، فَما عَدَدُ الطُّيورِ الْبَاقِيَةِ؟ .....

المُفْرَدَاتُ

الطَّرْحُ

ناقِصٌ (–)

ناتِجُ الطَّرْحِ

جُمْلَةُ الطَّرْحِ

نشاط

أحضر ١٢ بطاقة صغيرة بيضاء اللون، لوِّن أحد وجهيها باللون الأحمر، والوجه الآخر باللون الأخضر، واخلط هذه البطاقات بشكل جيد، ثم ألقها على الطاولة، ثم ارفع البطاقات التي وجهها الظاهر أحمر، واسأل طفلك: كم بطاقة بقيت؟ واطلب إليه أن يروي قصة الطرح.

أسرتي العزيزة

أبدأ اليوم دراسة الفصل السابع، وأتعلم فيه **كيف أمثِّل جمل طرحٍ وأكتبها**، وهذا نشاط يمكن أن ننفِّذه معًا.

مع وافر الحبّ، ابنكم / ابنتكم .....

وزارة التعليم
Ministry of Education
2023 - 1445

رابط الدرس الرقمي

www.ien.edu.sa

التَّهيئةُ

أَكْتُبُ عَدَدَ الأَشْياءِ:

١

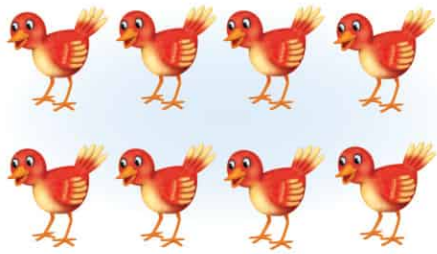

.....

٢

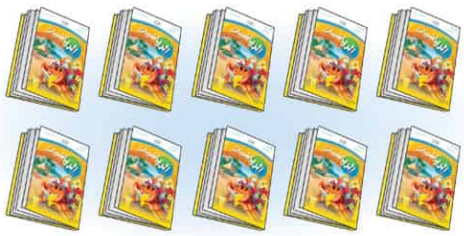

.....

أَرْسُمُ دَوائِرَ تُمَثِّلُ الأَعْدادَ الآتِيَةَ:

٣ ٦

٤ ٣

٥ ٤

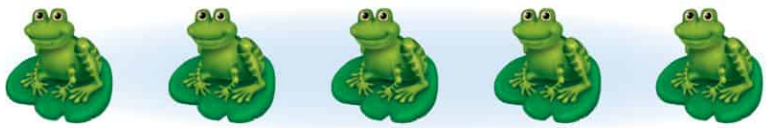

٦ أَضَعُ عَلامَةَ × عَلَى ضِفْدَعَيْنِ، ثُمَّ أَكْتُبُ عَدَدَ الضَّفادِعِ المُتَبَقِّيَةِ:

.....

وزارة التعليم
Ministry of Education
2023 - 1445

٧-١ قِصَصُ الطَّرْحِ

رابط الدرس الرقمي

www.ien.edu.sa

أَسْتَعِدُّ

فِكْرَةُ الدَّرْسِ

أَستَعمِلُ قِطَعَ العَدِّ لتَوضِيحِ قِصَصِ الطَّرْحِ.

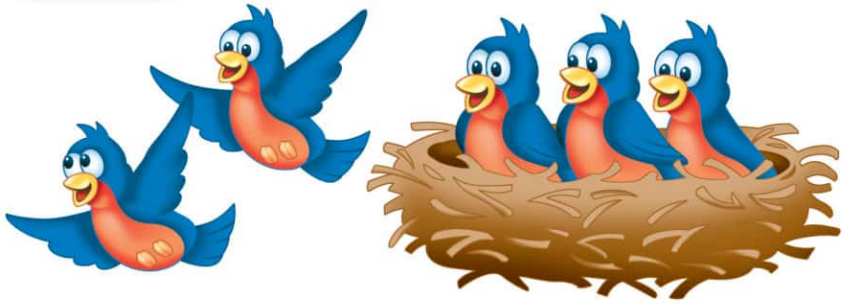

كَانَ في العُشِّ ٥ عَصافِيرَ، طَارَ مِنْها عُصْفُورانِ، فَبَقِيَ ٣ عَصَافِيرَ.

أَتَأَكَّدُ

أَسْتَعْمِلُ قِطَعَ العَدِّ لِتَمْثِيلِ قِصَّةِ الطَّرْحِ، وَأَكْتُبُ العَدَدَ المُتَبَقِّيَ:

١

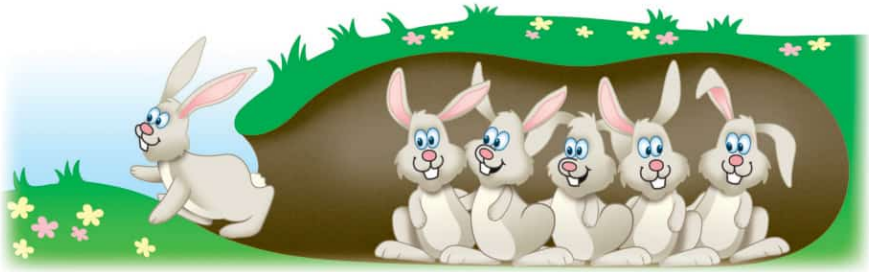

كَانَ فِي الجُحْرِ ٦ أَرانِبَ، خَرَجَ مِنْهُ أَرْنَبٌ وَاحِدٌ. كَمْ أَرْنَبًا بَقِيَ؟ ..... أَرَانِبَ.

٢

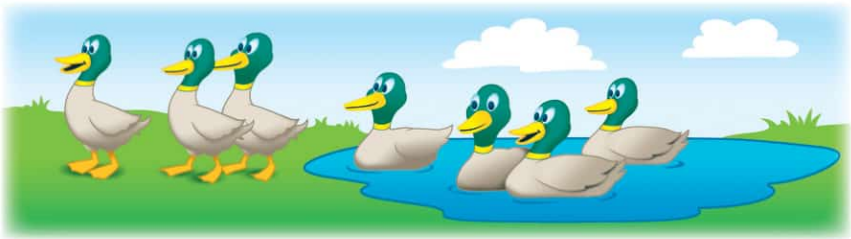

كَانَ فِي المَاءِ ٧ بَطَّاتٍ، ذَهَبَ ٣ مِنْها. كَمْ بَطَّةً بَقِيَتْ؟ ..... بَطَّاتٍ.

٣ **أَتَحَدَّثُ** مَا الفَرْقُ بَيْنَ قِصَّةِ الجَمْعِ وَقِصَّةِ الطَّرْحِ؟

وزارة التعليم
Ministry of Education
2023 - 1445

أَتَدَرَّبُ

أَسْتَعْمِلُ قِطَعَ العَدِّ لِتَمْثيلِ قِصَّةِ الطَّرْحِ، وَأَكْتُبُ العَدَدَ المُتَبَقِّيَ:

٤

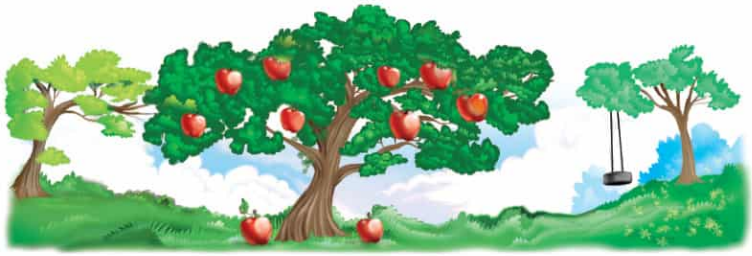

كَانَ عَلَى الشَّجَرَةِ ١٠ تُفَّاحاتٍ، سَقَطَتْ اثْنَتَانِ مِنْها. كَمْ تُفَّاحَةً بَقِيَتْ عَلَى الشَّجَرَةِ؟

..... تُفَّاحَاتٍ.

٥

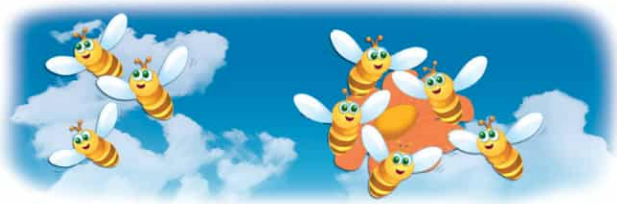

كَانَ عَلَى الزَّهْرَةِ ٨ نَحْلاتٍ، طَارَ ٣ مِنْهَا. كَمْ نَحْلَةً بَقِيَتْ؟

..... نَحْلَاتٍ.

٦

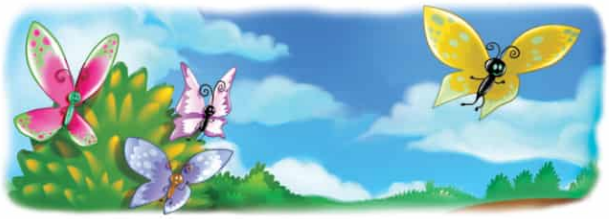

وَقَفَ عَلَى الشُّجَيْرَةِ ٤ فَرَاشَاتٍ، طَارَتْ وَاحِدَةٌ مِنْهَا. كَمْ فَرَاشَةً بَقِيَتْ؟

..... فَرَاشَاتٍ.

أَحُلُّ المَسْأَلَةَ

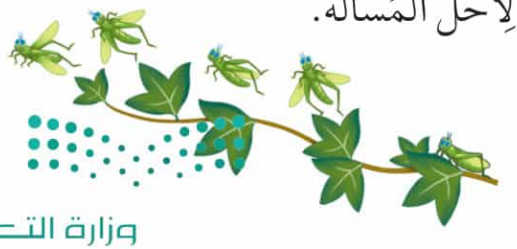

٧ **الحِسُّ العَدَدِيُّ:** أَسْتَعْمِلُ قِطَعَ العَدِّ لِأَحُلَّ المَسْأَلَةَ.

كَانَ عَلَى الغُصْنِ ٥ حَشَراتٍ، طَارَ ٤ مِنْهَا.

كَمْ حَشَرَةً بَقِيَتْ؟ ..... حَشَرَة.

نشاطٌ منزليٌّ

قصّ لطفلك قصصًا عن الطّرح، ثمّ اطلب إليه استعمال الأزرار أو قطع النّقد المعدنيّة لتمثيل القصة.

وزارة التعليم
Ministry of Education
2023 - 1445

٧-٢ تَمْثيلُ الطَّرْحِ

رابط الدرس الرقمي

www.ien.edu.sa

أَسْتَعِدُّ

فِكْرَةُ الدَّرْسِ

أَطْرَحُ مُسْتَعْمِلًا قِطَعَ العَدِّ.

المُفْرَداتُ

الطَّرْحُ

أَسْتَطيعُ **الطَّرْحَ** لِمَعْرِفَةِ الجُزْءِ المُتَبَقِّي، إِذا كانَ مَعْلومًا لَدَيَّ الكُلُّ وَالجُزْءُ.

جُزْءٌ	جُزْءٌ
.....	●●
الكُل	
●●●●●●●●●●	

جُزْءٌ	جُزْءٌ
●●●●●●●●	●●
الكُل	
●●●●●●●●●●	

جُزْءٌ ●	جُزْءٌ ●
.....	٢
الكُل	
٩	

جُزْءٌ ●	جُزْءٌ ●
٧	٢
الكُل	
٩	

أَتَأَكَّدُ

أَسْتَعْمِلُ الجَدْوَلَ التَّالِي وَقِطَعَ العَدِّ ● ● لِأَجِدَ الجُزْءَ المُتَبَقِّيَ:

١

جُزْءٌ ●	جُزْءٌ ●
٤	.....
الكُل	
٥	

٢

جُزْءٌ ●	جُزْءٌ ●
.....	٢
الكُل	
١٠	

٣

جُزْءٌ ●	جُزْءٌ ●
٦	.....
الكُل	
٩	

٤ **أَتَحَدَّثُ** مَعَ أَحْمَدَ ١٠ قِطَعِ عَدٍّ، ٣ مِنْهَا صَفْراءُ وَالبَاقِي حَمْراءَ. هَلْ مَعَ أَحْمَدَ ٧ قِطَعِ عَدٍّ حَمْراءَ؟ أُفَسِّرُ إِجابَتي.

وزارة التعليم
Ministry of Education
2023 - 1445

يدويات

أَتَدَرَّبُ

أَسْتَعْمِلُ الجَدْوَلَ التَّالِي وَقِطَعَ العَدِّ 🔴 🟡 لِأَجِدَ الجُزْءَ المُتَبَقِّيَ:

٥

🔴 جُزْءٌ	🟡 جُزْءٌ
٣	.....
الكُل	
٨	

٦

🔴 جُزْءٌ	🟡 جُزْءٌ
.....	٣
الكُل	
٧	

٧

🔴 جُزْءٌ	🟡 جُزْءٌ
٤	.....
الكُل	
٩	

٨

🔴 جُزْءٌ	🟡 جُزْءٌ
.....	١
الكُل	
٤	

٩

🔴 جُزْءٌ	🟡 جُزْءٌ
٤	.....
الكُل	
٦	

١٠

🔴 جُزْءٌ	🟡 جُزْءٌ
.....	٣
الكُل	
٥	

١١

🔴 جُزْءٌ	🟡 جُزْءٌ
٦	.....
الكُل	
٧	

١٢

🔴 جُزْءٌ	🟡 جُزْءٌ
.....	٥
الكُل	
٧	

١٣ **أَكْتُبُ** كَمْ يَبْقَى إِذَا أخذتُ ١٠ كُراتٍ مِنْ ١٠ كُراتٍ؟ أُفسِّرُ إِجابَتي.

.....

نشاطٌ منزليٌّ

اطلب إلى طفلك استعمال أشياء صغيرةٍ؛ كالقطع النّقديّة، والأزرار؛ لتمثيل مسائل في الطّرح.

٧-٣ جُمَلُ الطَّرْحِ

رابط الدرس الرقمي

www.ien.edu.sa

أَسْتَعِدُّ

فِكْرَةُ الدَّرْسِ

أَكْتُبُ جُمَلَ الطَّرْحِ بِاسْتِعْمَالِ – ، =

المُفْرَداتُ

ناقِصٌ (–)

ناتِجُ الطَّرْحِ

جُمْلَةُ الطَّرْحِ

٥ – ٢ = ٣ تُسَمَّى **جُمْلَةَ الطَّرْحِ**، والعَدَدُ ٣ **نَاتِجَ الطَّرْحِ**.

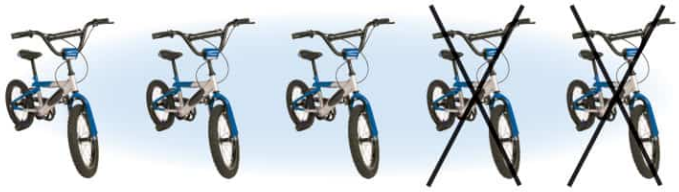

أُمَثِّلُ:

أَقْرَأُ: ٥ ناقِص ٢ يُسَاوِي ٣

أَكْتُبُ: ٥ – ٢ = ٣

أَتَأَكَّدُ

أَكْتُبُ جُمْلَةَ الطَّرْحِ:

١

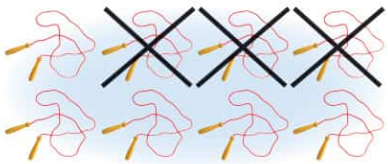

٨ ناقِص ٣ يُسَاوِي ○

..... ٨ (---) ٣ (---) ○ .....

٢

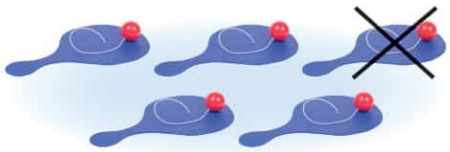

..... (---) ..... (---) .....

٣

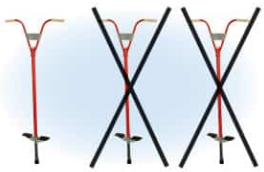

..... (---) ..... (---) .....

٤

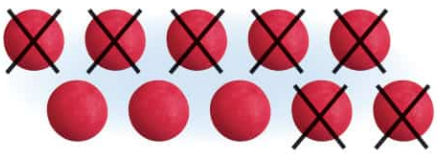

..... (---) ..... (---) .....

٥ **أَتَحَدَّثُ** مَاذا تَعْنِي إِشارَةُ (–)؟

وزارة التعليم
Ministry of Education
2023 - 1445

أَتَدَرَّبُ

أَكْتُبُ جُمْلَةَ الطَّرْحِ:

٦ 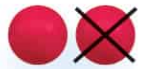

..... --- ..... --- .....

٧ 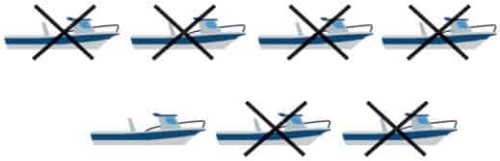

..... --- ..... --- .....

٨ 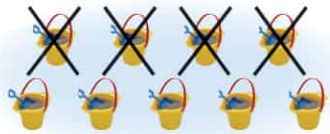

..... --- ..... --- .....

٩ 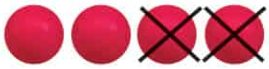

..... --- ..... --- .....

١٠ 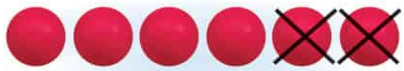

..... --- ..... --- .....

١١ 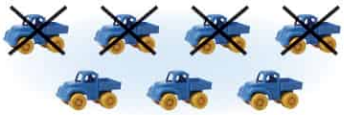

..... --- ..... --- .....

١٢ 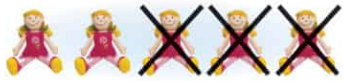

..... --- ..... --- .....

١٣ 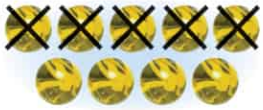

..... --- ..... --- .....

مَسَائِلُ مهاراتِ التَّفْكيرِ العُلْيَا

١٤ **التَّفْكِيرُ الرِّيَاضِيُّ:** كَانَ في الحَافِلَةِ ١٠ طُلَّابٍ، غَادَرَ ٦ مِنْهُم.

كَمْ طَالِبًا بَقِيَ فِي الحَافِلَةِ؟ ..... طُلَّابٍ.

أَكْتُبُ جُمْلَةَ الطَّرْحِ ..... --- ..... --- ..... طُلَّابٍ.

نشاطٌ منزليٌّ

اطلب إلى طفلك كتابة جمل طرح تمثّل قصصًا بسيطةً، مستعملًا الأزرار، أو قطع النّقد المعدنيّة.

وزارة التعليم
Ministry of Education
2023 - 1445

٧-٤ طَرْحُ الصِّفْرِ والكُلِّ

رابط الدرس الرقمي

www.ien.edu.sa

أَسْتَعِدُّ

فِكْرَةُ الدَّرْسِ

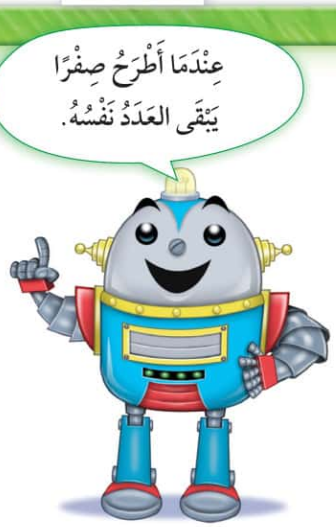

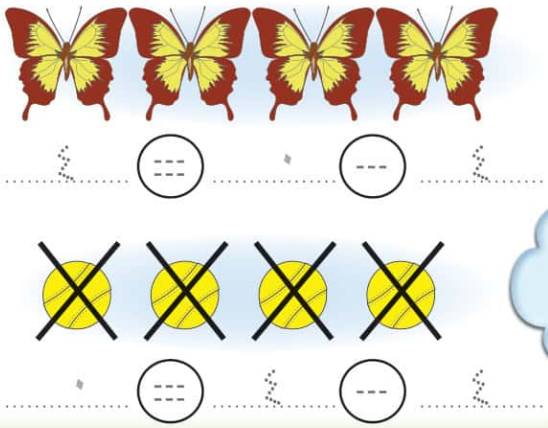

أَطْرَحُ الصِّفْرَ أَوِ الكُلَّ.

عِنْدَمَا أَطْرَحُ الكُلَّ يَبْقى صِفْرٌ.

أَتَأَكَّدُ

أَكْتُبُ جُمْلَةَ الطَّرْحِ:

١

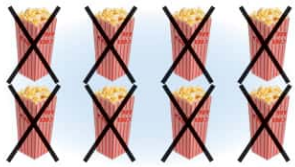

٢

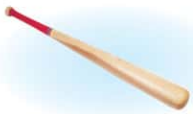

٣

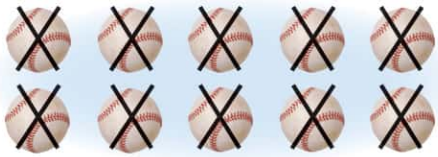

٤

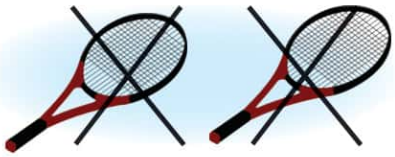

٥ أَتَحَدَّثُ لِماذَا أَحْصُلُ عَلَى صِفْرٍ عِنْدَمَا أَطْرَحُ الكُلَّ؟

وزارة التعليم
Ministry of Education
2023 - 1445

أَتَدَرَّبُ

أَكْتُبُ جُمْلَةَ الطَّرْحِ:

٦ 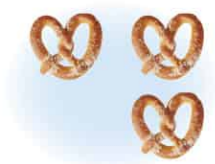

..... --- ..... --- .....

٧ 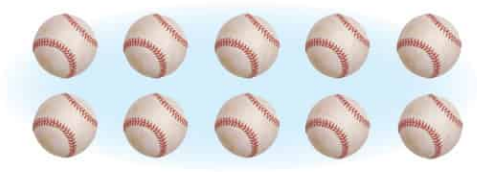

..... --- ..... --- .....

٨ 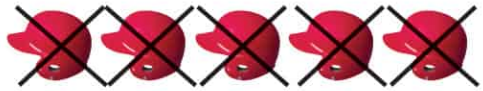

..... --- ..... --- .....

٩ 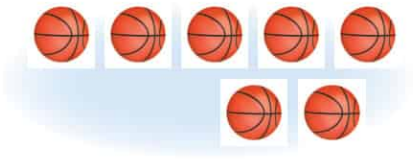

..... --- ..... --- .....

أَسْتَعْمِلُ قِطَعَ العَدِّ ● ● لِأَجِدَ ناتِجَ الطَّرْحِ:

١٠ ١ − ٠ = ...

١١ ٩ − ٩ = ...

١٢ ٤ − ٤ = ...

١٣ ٣ − ٠ = ...

١٤ ٦ − ٦ = ...

١٥ ٢ − ٠ = ...

أَحُلُّ المَسْأَلَةَ

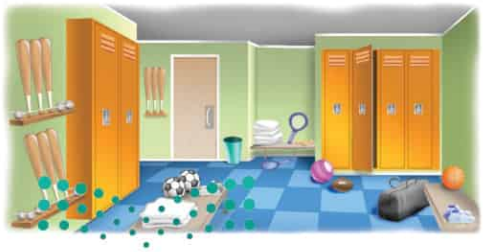

١٦ **الحِسُّ العَدَدِيُّ:** أَكْتُبُ جُمْلَةَ الطَّرْحِ.

كَانَ فِي غُرْفَةِ التَّرْبِيَةِ البَدَنِيَّةِ ٩ طُلَّابٍ، غَادَرُوا جَمِيعُهُم إِلَى المَلْعَبِ. كَمْ بَقِيَ فِي الغُرْفَةِ؟

..... --- ..... --- .....

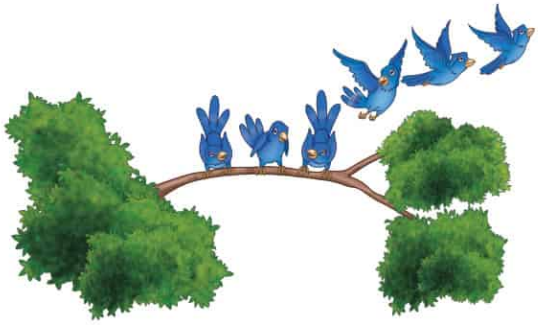

نشاطٌ منزليٌّ

أعطِ طفلك ثلاثة أشياء (أزرارًا أو قطع نقودٍ معدنيّةٍ)، واطلب إليه أن يستعمل تلك الأشياء؛ لكي يجد ناتج طرح ٣−٠ و ٣−٣ .

١ أَسْتَعْمِلُ قِطَعَ العَدِّ لِتَمْثيلِ قِصَّةِ الطَّرْحِ وَأَكْتُبُ العَدَدَ المُتَبَقِّيَ.

كَانَ عَلَى الغُصْنِ ٦ عَصَافِيرَ، طَارَ ٣ مِنْهَا.
كَمْ عُصفُورًا بَقِيَ عَلَى الغُصْنِ؟ ..... عَصَافِيرَ.

أَكْتُبُ العَدَدَ المُنَاسِبَ فِي الفَراغِ:

٢

جُزْءٌ	جُزْءٌ
٧	.....
الكُلّ	
٨	

٣

جُزْءٌ	جُزْءٌ
.....	٤
الكُلّ	
٧	

أَكْتُبُ جُمْلَةَ الطَّرْحِ:

٤

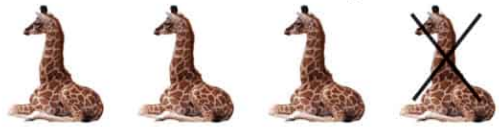

..... ◯ ..... ◯ .....

٥

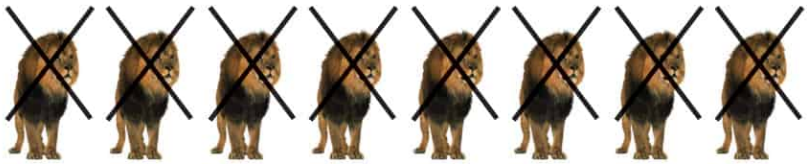

..... ◯ ..... ◯ .....

٦

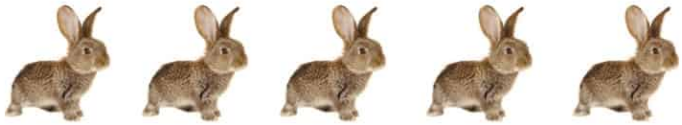

..... ◯ ..... ◯ .....

وزارة التعليم
Ministry of Education
2023 - 1445

مُرَاجَعَةٌ تَرَاكُمِيَّةٌ الفصل ٧

أَكْتُبُ العَدَدَ المُنَاسِبَ فِي الفَراغِ:

١

جُزْءٌ	جُزْءٌ
٥	.....
الكُلّ	
١٠	

٢

جُزْءٌ	جُزْءٌ
.....	٤
الكُلّ	
٤	

أَكْتُبُ جُمْلَةَ الطَّرْحِ:

٣

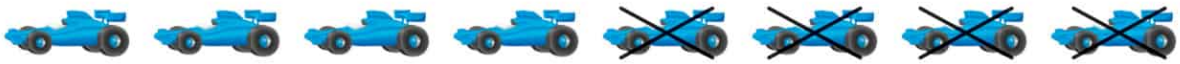

..... --- ..... --- .....

٤

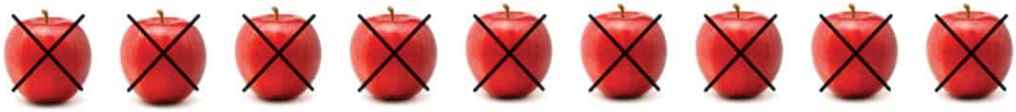

..... --- ..... --- .....

٥

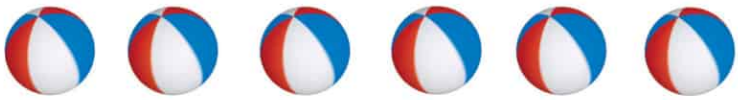

..... --- ..... --- .....

٦ كَانَ فِي الحَدِيقَةِ ٧ أَطْفَالٍ يَلْعَبونَ. رَجَعَ ٣ مِنْهُم إِلَى مَنَازِلِهِمْ.

كَمْ طِفْلًا بَقِيَ فِي الحَدِيقَةِ؟ ..... أَطْفَالٍ.

وزارة التعليم
Ministry of Education
2023 - 1445

رابط الدرس الرقمي
www.ien.edu.sa

٧–٥

أَحُلُّ الْمَسْأَلَةَ

أَرْسُمُ صُورَةً

فِكْرَةُ الدَّرْسِ

أَرْسُمُ صُورَةً؛ لِأَحُلَّ المَسْأَلَةَ.

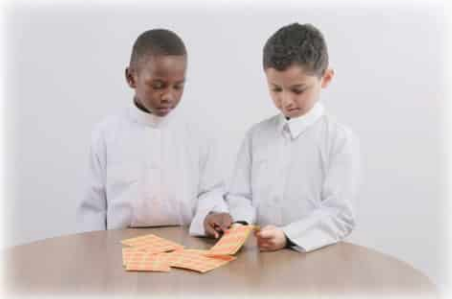

مَعَ سَعْدٍ ٥ وَرَقاتٍ لاصِقَةٍ، أَعْطَى صَدِيقَهُ أَنَسًا ٣ مِنْهَا.
كَمْ وَرَقَةً لاصِقَةً بَقِيَتْ مَعَ سَعْدٍ؟

أَفْهَمُ

ما المَطْلُوبُ مِنَ المَسْأَلَةِ؟ أُحَوِّطُهُ.

ما مُعْطَيَاتُ المَسْأَلَةِ؟ أَضَعُ خَطًّا تَحْتَهَا.

أُخَطِّطُ

كَيْفَ سَأَحُلُّ المَسْأَلَةَ؟ أَرْسُمُ صُورَةً.

أَحُلُّ

أَرْسُمُ صُورَةً.

أَتَحَقَّقُ

هَلْ إِجَابَتِي مَعْقُولَةٌ؟

وزارة التعليم
Ministry of Education
2023 - 1445

أَتَذَكَّرُ
أَفْهَمُ
أُخَطِّطُ
أَحُلُّ
أَتَحَقَّقُ

أُحاوِلُ

أَرْسُمُ صورةً لِأَحُلَّ المَسْأَلَةَ:

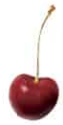

١ لَدَى يُوسُفَ ٦ حَبَّاتٍ مِنَ الكَرَزِ، أَكَلَ ٣ مِنْهَا.
كَمْ حَبَّةً بَقِيَتْ؟

..... كَرَزاتٍ.

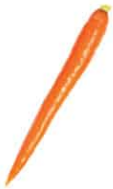

٢ لَدَى ناصِرٍ ٧ جَزَراتٍ، أَعْطَى صَدِيقَهُ بَعْضًا مِنْهَا، فَبَقِيَ مَعَهُ ٣ جَزَراتٍ. كَمْ جَزَرَةً أَعْطَى صَدِيقَهُ؟

..... جَزَراتٍ.

أَتَدَرَّبُ

أَرْسُمُ صورةً لِأَحُلَّ المَسْأَلَةَ:

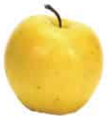

٣ فِي الطَّبَقِ ٧ تُفَّاحاتٍ، أَكَلَ مُحَمَّدٌ وَاحِدَةً مِنْهَا.
كَمْ تُفَّاحَةً بَقِيَتْ؟

..... تُفَّاحاتٍ.

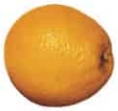

٤ فِي الصُّنْدُوقِ ٦ بُرْتُقالاتٍ، أَكَلَ حَمَدٌ بُرْتُقالَتَيْنِ مِنْها. كَمْ بُرْتُقالَةً بَقِيَتْ؟

..... بُرْتُقالاتٍ.

نشاطٌ منزليٌّ

قدِّم لطفلك مسائل طرح بسيطة مشابهة لما قدم في هذا الدرس، واطلب إليه أن يرسم صورة كي يحلها.

وزارة التعليم
Ministry of Education
2023 - 1445

٧-٦ الطَّرْحُ مِنَ الأَعْدادِ ٤ ، ٥ ، ٦

رابط الدرس الرقمي

www.ien.edu.sa

أَسْتَعِدُّ

فِكْرَةُ الدَّرْسِ

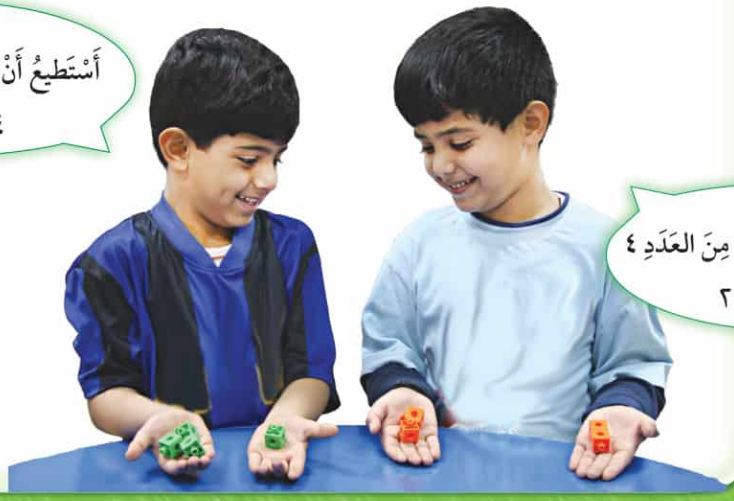

أَطْرَحُ مِنَ الأَعْدادِ ٤، ٥، ٦

أَتَأَكَّدُ

أَبْدَأُ بِـ ٤ ثُمَّ أَحْذِفُ مِنْهَا بَعْضَ المُكَعَّباتِ.

أَضَعُ عَلامَةَ × عَلَى المُكَعَّباتِ المَحْذُوفَةِ، ثُمَّ أَكْتُبُ الأَعْدادَ:

		ناقِص		يُساوِي	النّاتِج
١	٤	−	١	=	٣
٢	٤	−	٢	=	.....
٣	٤	−	.....	=	.....
٤	٤	−	.....	=	.....

٥ **أَتَحَدَّثُ** مَاذا يَعْني النَّاتِجُ فِي الطَّرْحِ؟

وزارة التعليم
Ministry of Education
2023 - 1445

يدويات

أَتَدَرَّبُ

أَسْتَعْمِلُ ، لأَطْرَحَ مِنْ ٥ ومِنْ ٦، ثُمَّ أَجِدُ النَّاتِجَ وَأُكْمِلُ جُمَلَ الطَّرْحِ:

	أَطْرَحُ مِنْ ٥				
		ناقِص		يُساوِي	النّاتِج
٦	٥	−	.....	=	.....
٧	٥	−	.....	=	.....
٨	٥	−	.....	=	.....
٩	٥	−	.....	=	.....

	أَطْرَحُ مِنْ ٦				
		ناقِص		يُساوِي	النّاتِج
١٠	٦	−	.....	=	.....
١١	٦	−	.....	=	.....
١٢	٦	−	.....	=	.....
١٣	٦	−	.....	=	.....

أَسْتَعْمِلُ قِطَعَ العَدِّ لِأَجِدَ ناتِجَ الطَّرْحِ:

١٤ ٦ − ١ = ...

١٥ ٤ − ٠ = ...

١٦ ٥ − ٢ = ...

١٧ ٥ − ٥ = ...

١٨ ٤ − ٢ = ...

١٩ ٦ − ٠ = ...

مَسَائِلُ مهاراتِ التَّفْكيرِ العُلْيَا

٢٠ **أُصَحِّحُ الخَطَأَ:** كَتَبَتْ هِنْدُ جُمْلَةَ الطَّرْحِ المُجَاوِرَةَ. فِيمَ أَخْطَأَتْ هِنْدُ؟ أَكْتُبُ الجُمْلَةَ الصَّحِيحَةَ.

٦ − ٢ = ٥

.....

.....

نشاطٌ منزليٌّ

أعطِ طفلك ستّة أشياء، ثمّ اطلب إليه أن يطرح أعدادًا مختلفةً من: ٤ ، ٥ ، ٦، ثم يكتب ناتج الطّرح.

٧-٧ الطَّرْحُ مِنَ الأَعْدادِ ٧ ، ٨ ، ٩

رابط الدرس الرقمي

www.ien.edu.sa

أَسْتَعِدُّ

فِكْرَةُ الدَّرْسِ

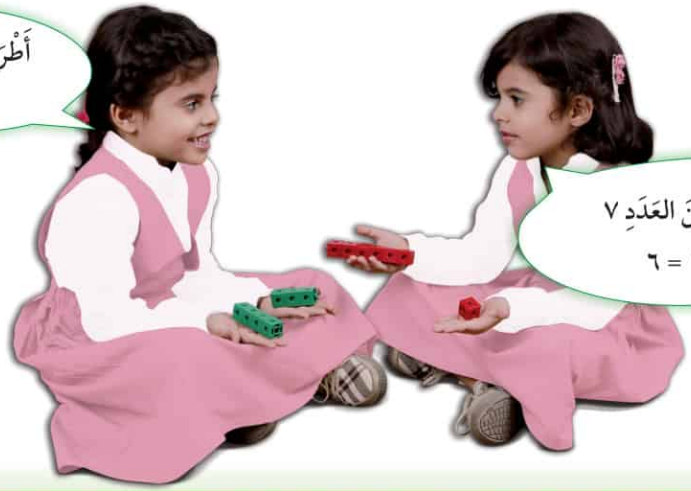

أَطْرَحُ مِنَ الأَعْدادِ ٧، ٨، ٩

أَتَأَكَّدُ

أَبْدَأُ بِـ ٧ ثُمَّ أَحْذِفُ مِنْهَا بَعْضَ المُكَعَّباتِ. أَجِدُ النَّاتِجَ، ثُمَّ أُكْمِلُ جُمَلَ الطَّرْحِ:

	أَطْرَحُ مِنْ ٧				
		ناقِص		يُساوِي	النَّاتِج
١	٧	−		=	
٢	٧	−		=	.....
٣	٧	−	.....	=	.....
٤	٧	−	.....	=	.....
٥	٧	−	.....	=	.....

٦ **أَتَحَدَّثُ** كَيْفَ أَسْتَعْمِلُ لِتَمْثِيلِ الطَّرْحِ؟

وزارة التعليم
Ministry of Education
2023 - 1445

يدويات

أَتَدَرَّبُ

أَسْتَعْمِلُ ، لأَطْرَحَ مِنْ ٨ وَمِنْ ٩، ثُمَّ أَجِدُ النَّاتِجَ وَأُكْمِلُ جُمَلَ الطَّرْحِ:

	أَطْرَحُ مِنْ ٨				
		ناقِص		يُسَاوِي	النَّاتِج
٧	٨	−	.....	=	.....
٨	٨	−	.....	=	.....
٩	٨	−	.....	=	.....
١٠	٨	−	.....	=	.....
١١	٨	−	.....	=	.....
١٢	٨	−	.....	=	.....
١٣	٨	−	.....	=	.....

	أَطْرَحُ مِنْ ٩				
		ناقِص		يُسَاوِي	النَّاتِج
١٤	٩	−	.....	=	.....
١٥	٩	−	.....	=	.....
١٦	٩	−	.....	=	.....
١٧	٩	−	.....	=	.....
١٨	٩	−	.....	=	.....
١٩	٩	−	.....	=	.....
٢٠	٩	−	.....	=	.....

أَسْتَعْمِلُ قِطَعَ العَدِّ لِأَجِدَ ناتِجَ الطَّرْحِ:

٢١ ٨ − ٧ = ...

٢٢ ٧ − ٤ = ...

٢٣ ٩ − ٨ = ...

٢٤ ٧ − ٥ = ...

٢٥ ٩ − ٤ = ...

٢٦ ٨ − ٣ = ...

مَسَائِلُ مهاراتِ التَّفْكيرِ العُلْيَا

٢٧ **التَّبْرِيرُ المَنْطِقِيُّ:** لِماذا يُسَمَّى النَّاتِجُ فِي الطَّرْحِ فَرْقًا؟

.....

نشاطٌ منزليٌّ

أعطِ طفلك ٨ أشياء، واطلب إليه أن يطرح أعدادًا مختلفةً منها، ثم يذكر ناتج الطَّرح أو الفرق بينهما.

وزارة التعليم
Ministry of Education
2023 - 1445

٧-٨ الطَّرْحُ مِنَ الأَعْدادِ ١٠ ، ١١ ، ١٢

رابط الدرس الرقمي

www.ien.edu.sa

أَسْتَعِدُّ

فِكْرَةُ الدَّرْسِ

أَطرَحُ مِنَ الأَعْدادِ ١٠، ١١، ١٢

أَطْرَحُ مِنَ الأَعْدَادِ ١٠ ، ١١ ، ١٢

هَذِهِ إِحْدَى حقائق الطَّرْحِ من ١٠

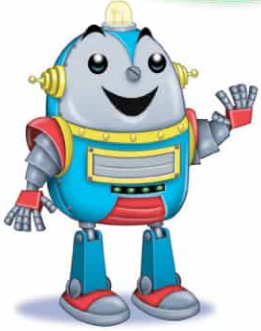

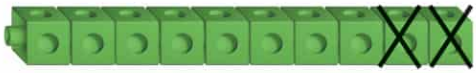

١٠ − ٢ = ٨

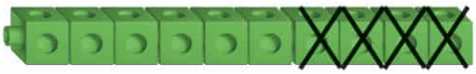

١٠ − ٤ = ٦

وهَذِهِ حَقِيقَةٌ أُخْرَى للطَّرْحِ من ١٠

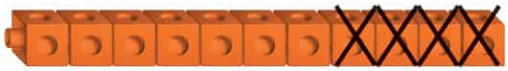

١١ − ٤ = ٧

هَاتَانِ حَقِيقَتَانِ لِلطَّرْحِ مِنَ العَدَدِ ١١

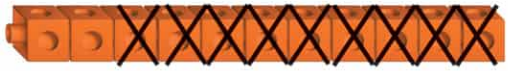

١١ − ٩ = ٢

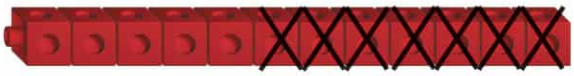

١٢ − ٧ = ٥

هَاتَانِ حَقِيقَتَانِ لِلطَّرْحِ مِنَ العَدَدِ ١٢

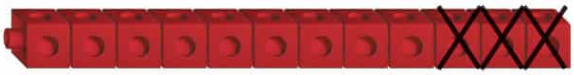

١٢ − ٣ = ٩

وزارة التعليم
Ministry of Education
2023 - 1445

يدويات

أتأكد

أَسْتَعْمِلُ ◻ لِأُمَثِّلَ جُمْلَةَ الطَّرْحِ:

١ ١٠ − ٥ = ٥

٢ ١٢ − ٤ = ٨

أَطْرَحُ وَأَكْتُبُ جُمْلَةَ الطَّرْحِ:

٣

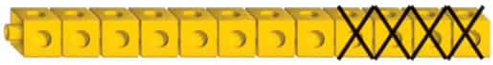

..... ◯ ..... ◯ .....

٤

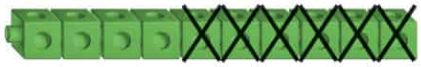

..... ◯ ..... ◯ .....

٥

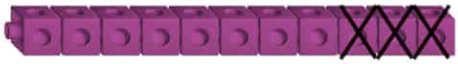

..... ◯ ..... ◯ .....

أَطْرَحُ:

٦ ١٠ − ٩ = ...

٧ ١٢ − ٩ = ...

٨ ١١ − ٦ = ...

٩ **أَتَحَدَّثُ** مَا نَاتِجُ الطَّرْحِ عِنْدَمَا تَطْرَحُ الصِّفْرَ مِنْ الأَعْدَادِ ١٠، ١١، ١٢؟

وزارة التعليم
Ministry of Education
2023 - 1445

أَتَدَرَّبُ

أَسْتَعْمِلُ لِأُمَثِّلَ جُمْلَةَ الطَّرْحِ:

١٠ ١٢ − ٦ = ٦ ١١ ١١ − ٧ = ٤ ١٢ ١٠ − ١ = ٩

أَطْرَحُ وَأَكْتُبُ جُمْلَةَ الطَّرْحِ:

١٣

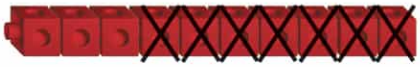

..... ◯ ..... ◯ .....

١٤

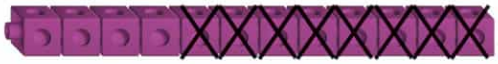

..... ◯ ..... ◯ .....

أَطْرَحُ:

١٥ ٦ − ٤ = ... ١٦ ١١ − ٥ = ... ١٧ ١٠ − ٣ = ...

مِلَفُّ البَيَانَاتِ

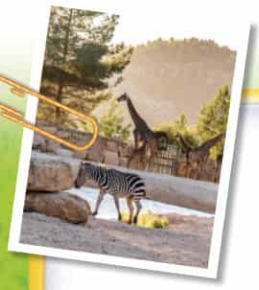

فِي حَدِيقَةِ الحَيَوانَاتِ أَفْيَالٌ وَأُسُودٌ وَزَرَافَاتٌ وَحَيَوانَاتٌ أُخْرَى.
أَكْتُبُ جُمْلَةَ الطَّرْحِ الَّتِي تُمَثِّلُ الصُّورَةَ.

١٨

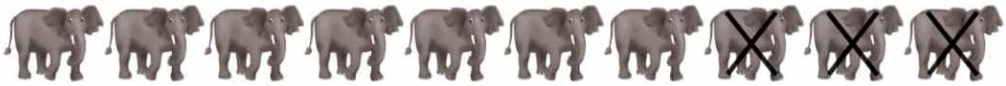

..... ◯ ..... ◯ .....

نشاطٌ منزليٌّ

أعطِ طفلك ١٢ قلمًا، ثمّ اطلب إليه استعمالها في تمثيل الطرح من الأعداد ١٠ ، ١١ ، ١٢ .

وزارة التعليم
Ministry of Education
2023 - 1445

هيا بنا نلعب

أَلْعَبُ وَأَطْرَحُ

الطَّرْحُ

البِدايَةُ

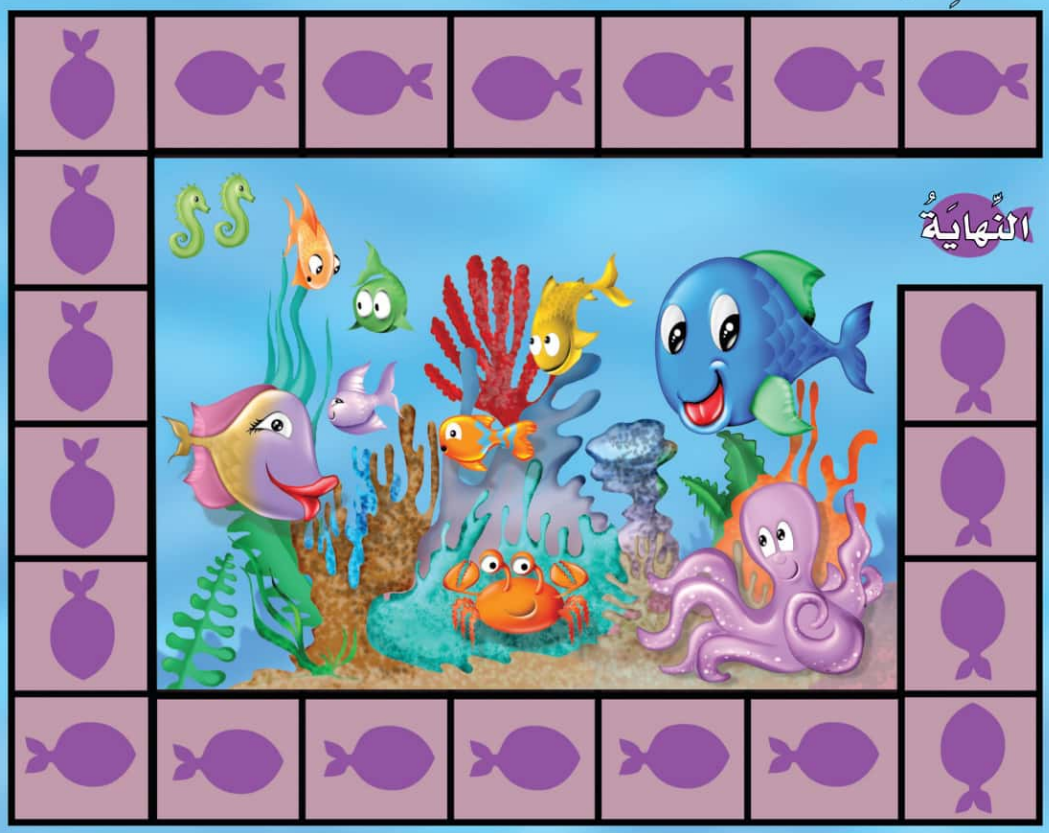

للمعلم:

اذكر قواعد اللعبة للطلاب، واطلب إليهم أن ينفِّذوا ما يأتي:

- العب مع زميلك، وتبادل الأدوار معه.
- يلقي أحد اللاعبين ٣ ٥ ٧ ٥.
- يطرح اللاعب العدد الظاهر على ٣ ٥ من العدد الظاهر على ٧ ٥ مستعملًا ٦.
- يحرك اللاعب بحسب ناتج الطرح.
- اللاعب الذي يصل إلى النهاية أولًا يكون فائزًا.

مَوادُّ اللُّعْبَةِ

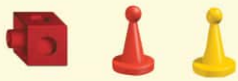

٣ ٥ (مُرَقَّمٌ مِنْ ٠ إلى ٥)

٧ ٥ (مُرَقَّمٌ مِنْ ٥ إلى ١٠)

وزارة التعليم
Ministry of Education
2023 - 1445

٧-٩ الطَّرْحُ الرَّأْسِيُّ

رابط الدرس الرقمي

www.ien.edu.sa

أَسْتَعِدُّ

فِكْرَةُ الدَّرْسِ

أَكْتُبُ جُمْلَةَ الطَّرْحِ أُفُقيًّا و رَأْسِيًّا.

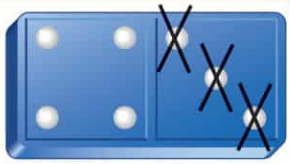

٧ − ٣ = ...

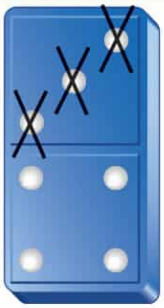

٧
− ٣
...

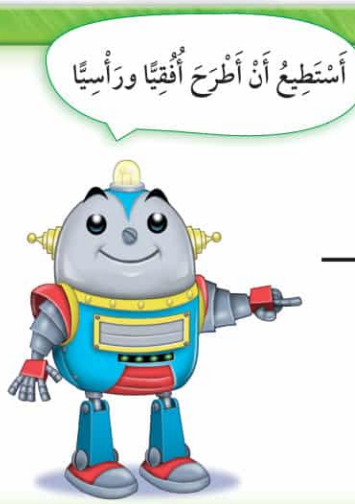

أَتَأَكَّدُ

أَضَعُ عَلامَةَ × عَلَى النِّقاطِ المَطْروحَةِ لِأَجِدَ نَاتِجَ الطَّرْحِ رَأْسِيًّا وَأُفُقِيًّا:

١

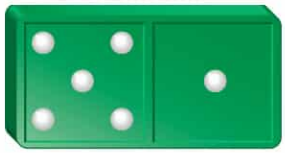

٦ − ١ = ...

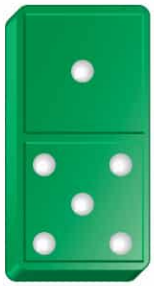

٦
− ١
□

٢

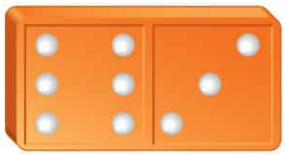

٩ − ٣ = ...

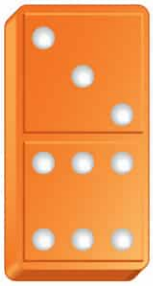

٩
− ٣
□

٣ أَتَحَدَّثُ كَيْفَ يُشْبِهُ الطَّرْحُ الرَّأْسِيُّ الطَّرْحَ الأُفُقِيَّ؟

وزارة التعليم
Ministry of Education
2023 - 1445

أَتَدَرَّبُ

أَضَعُ عَلامَةَ × عَلَى النِّقاطِ المَطْروحَةِ لِأَجِدَ نَاتِجَ الطَّرْحِ رَأْسِيًّا وَأُفُقِيًّا:

٤

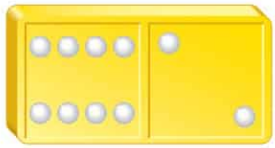

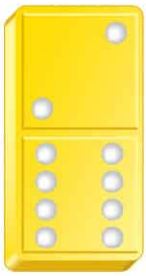

١٠ − ٢ = ...

١٠
− ٢
□

٥

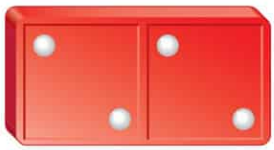

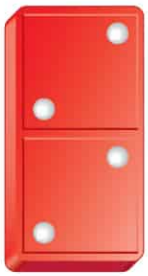

٤ − ٢ = ...

٤
− ٢
□

٦

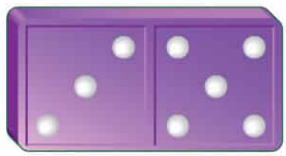

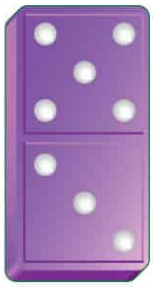

٨ − ٥ = ...

٨
− ٥
□

أَحُلُّ المَسْأَلَةَ

٧ **التَّفْكيرُ النَّاقِدُ:** أَرْسُمُ صُورَةً لِأَحُلَّ المَسْأَلَةَ، ثُمَّ أَكْتُبُ جُمْلَةَ الطَّرْحِ.
يُوجَدُ ١٠ بُرْتُقالاتٍ في السَّلَّةِ، أَكَلَ أَنَسٌ ٣ مِنْهَا. كَمْ بَقِيَ فِي السَّلَّةِ؟

..... --- ..... --- .....

نشاطٌ منزليٌّ

استعمل ١٢ شيئًا؛ كالأزرار، أو قطع النّقد المعدنيّة، أو غيرهما، ومثّل مسألة طرح بوضع بعض هذه الأشياء جانبًا، ثمّ اطلب إلى طفلك كتابة جملة الطّرح الصّحيحة (أفقيًا ورأسيًا).

اخْتِبارُ الفَصْلِ ٧

أَكْتُبُ العَدَدَ المُنَاسِبَ في الفَراغِ:

١

جُزْءٌ	جُزْءٌ
.....	٥
الكُل	
٦	

٢

جُزْءٌ	جُزْءٌ
٢	.....
الكُل	
٨	

أَكْتُبُ جُمْلَةَ الطَّرْحِ:

٣

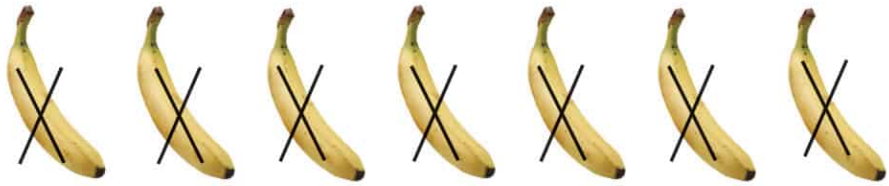

..... ◯ ..... ◯ .....

٤

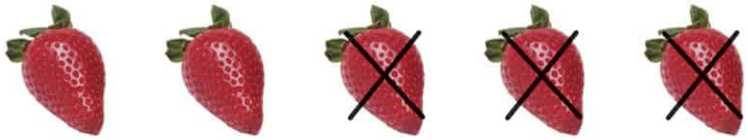

..... ◯ ..... ◯ .....

أَطْرَحُ:

٥ ٨ − ١ = ...

٦ ٥ − ١ = ...

٧ ٤ − ١ = ...

٨ ٧ − ٣ = ...

٩ ١٠ − ٦ = ...

١٠ ١١ − ٣ = ...

١١ ٦ − ٦ = ...

١٢ ٩ − ٦ = ...

١٣ ١٢ − ١٢ = ...

وزارة التعليم
Ministry of Education
2023 - 1445

أَطْرَحُ:

١٤ ٧ − ٢ = ____

١٥ ٣ − ١ = ____

١٦ ١١ − ٤ = ____

أَكْتُبُ جُمْلَةَ الطَّرْحِ:

١٧

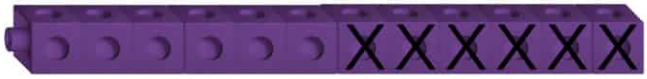

..... ◯ ..... ◯ .....

١٨

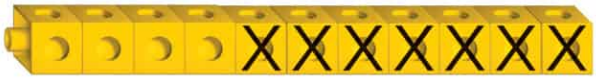

..... ◯ ..... ◯ .....

أَحُلُّ الْمَسْأَلَةَ

١٩ لَدَى بِلَالٍ ٣ تُفَّاحَاتٍ، أَعْطَى صَدِيقَهُ تُفَّاحَةً وَاحِدَةً. كَمْ تُفَّاحَةً بَقِيَتْ مَعَهُ؟

..... تُفَّاحَةً.

٢٠ فِي الحَظِيرَةِ ٧ خِرَافٍ، خَرَجَ ٣ مِنْهَا. كَمْ خَرُوفًا بَقِيَ؟

..... خِرَافٍ.

وزارة التعليم
Ministry of Education
2023 - 1445

أَخْتَارُ الإِجَابَةَ الصَّحِيحَةَ:

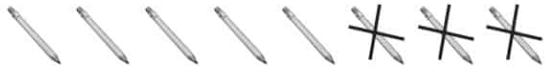

١ مَعَ سامِي ٨ أَقْلام، أَعْطَى صَدِيقَهُ ٣ مِنْها. كَمْ قَلَمًا بَقِيَ مَعَ سامِي؟

٨ − ٣ =

٣	٤	٥	٦
○	○	○	○

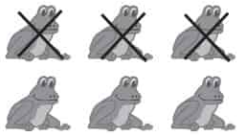

٢ يُوجَدُ ٦ ضَفادِعَ عَلَى شاطِئِ البُحَيْرَة، قَفَزَ ٣ مِنْها داخِلَ البُحَيْرَةِ. كَمْ ضِفْدَعًا بَقِيَ عَلَى الشّاطِئِ؟

٦ − ٣ =

٢	٣	٤	٩
○	○	○	○

٣ ٤ − ٤ = ☐

٠	١	٢	٣
○	○	○	○

٤

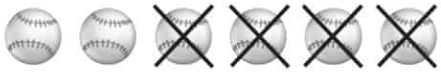

٦ − ٤ = ☐

٢	٤	٦	١٠
○	○	○	○

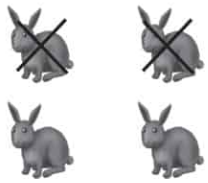

٥ فِي المَزْرَعَةِ ٤ أَرانِبَ، رَكَضَ ٢ مِنْها إِلَى الحَظِيرَةِ. كَمْ أَرْنَبًا بَقِيَ؟

٤ − ٢ =

١	٢	٣	٤
○	○	○	○

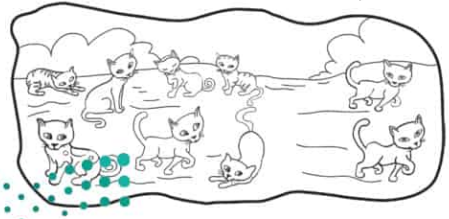

٦ خَرَجَتْ ٩ قِطَطٍ لِتَلْعَبَ فِي الشَّمْسِ. إِذا عادَتْ مِنْها قِطَّتانِ، فَكَمْ قِطَّةً بَقِيَتْ؟

٤	٦	٧	١١
○	○	○	○

وزارة التعليم
Ministry of Education
2023 - 1445

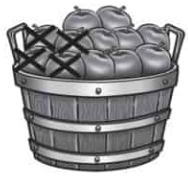

٧ فِي سَلَّةٍ كَبِيرَةٍ ١٢ تُفّاحَةً. وَضَعَتْ مَها ٤ مِنْها فِي سَلَّةٍ صَغِيرَةٍ. ما عَدَدَ التُّفّاحَ الْمُتَبَقِّيَ فِي السَّلَّةِ الْكَبِيرَةِ ؟

١٦ - ١٢ = ٤ ○

١٢ - ٤ = ٨ ○

٨ + ٤ = ١٢ ○

١٢ + ٤ = ١٦ ○

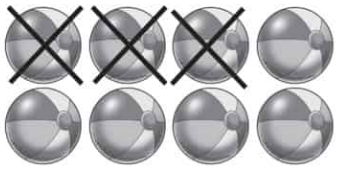

٨ الجُمْلَةُ الَّتي تُمَثِّلُ الشَّكْلَ هِيَ:

٨ - ٦ = ٢ ○

٨ - ٣ = ٥ ○

٢ + ٦ = ٨ ○

٤ + ٤ = ٨ ○

٩ مَا الصُّورَةُ الَّتِي تُمَثِّلُ الجُمْلَةَ العَدَدِيَّةَ: ٩ - ٣ = ٦ ؟

○ 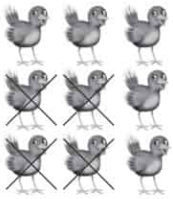

○ 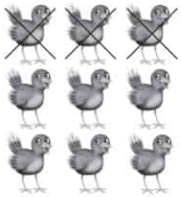

○ 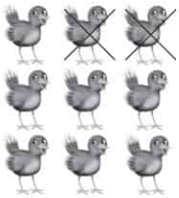

١٠ تَقِفُ ٦ طيورٍ عَلَى غُصْنِ شَجَرَةٍ. طَارَتْ كُلُّهَا عَنِ الغُصْنِ. كَمْ طَائِرًا بَقِيَ عَلَى الشَّجَرَةِ؟

..... طائرًا.

١١ فِي الحَافِلَةِ ١٠ أَشْخاصٍ نَزَلَ مِنْهُمْ ٤. كَمْ شَخْصًا بَقِيَ فِي الحَافِلَةِ؟

..... أَشْخاصٍ.

الفصل ٨

طَرَائِقُ الجَمعِ وَالطَّرْحِ

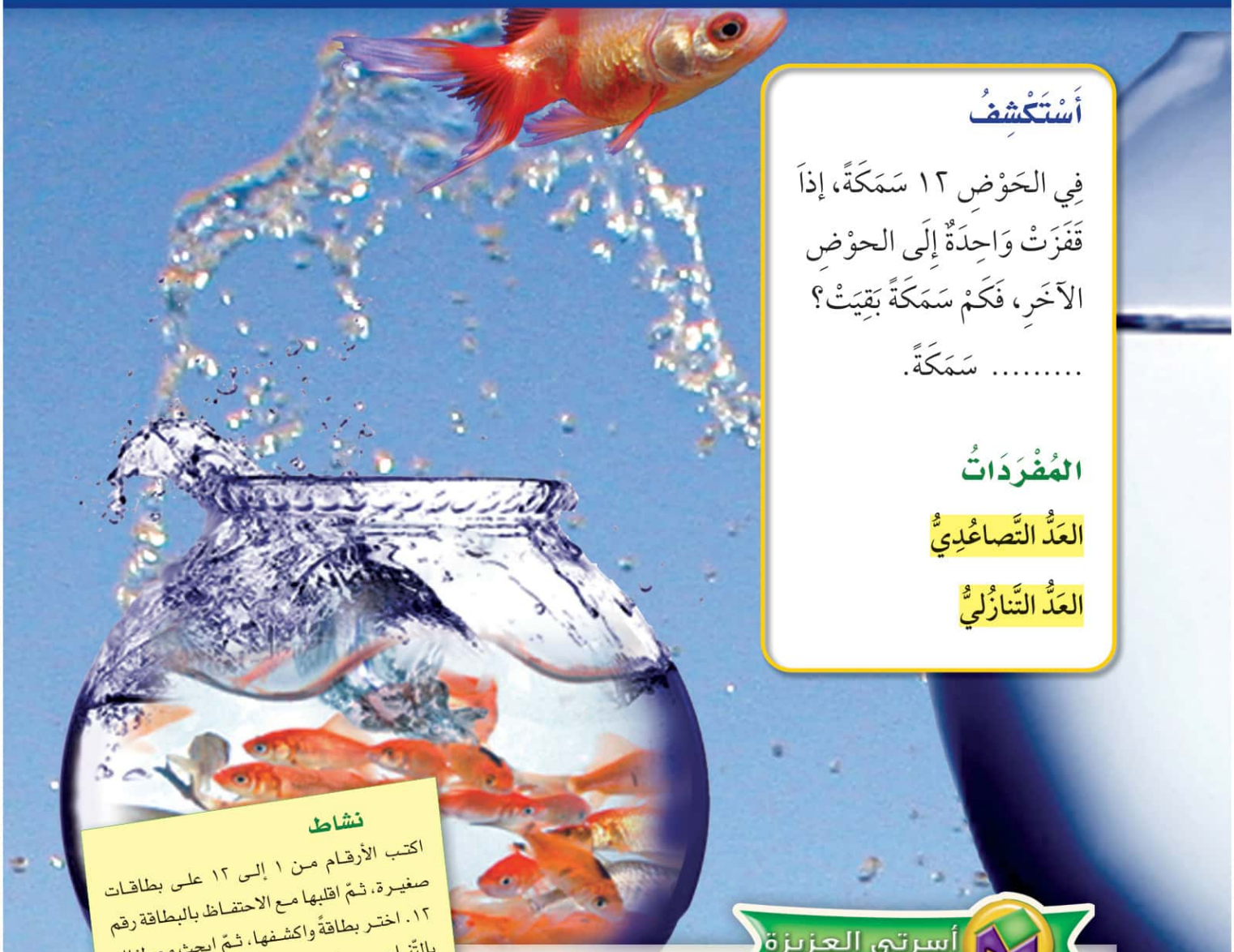

أَسْتَكْشِفُ

فِي الحَوْضِ ١٢ سَمَكَةً، إذاَ قَفَزَتْ وَاحِدَةٌ إِلَى الحوْضِ الآخَرِ، فَكَمْ سَمَكَةً بَقِيَتْ؟

..... سَمَكَةً.

المُفْرَدَاتُ

العَدُّ التَّصاعُدِيُّ

العَدُّ التَّنازُلِيُّ

نشاط

اكتب الأرقام من ١ إلى ١٢ على بطاقات صغيرة، ثمّ اقلبها مع الاحتفاظ بالبطاقة رقم ١٢. اختر بطاقةً واكشفها، ثمّ ابحث مع طفلك بالتّناوب عن البطاقة الّتي فيها الرّقم الّذي إذا أضفته إلى البطاقة الأولى يكون النّاتج ١٢. اطلب إليه أن يكتب جملة الطّرح الّتي تمثّل ذلك.

أسرتي العزيزة

أبدأ اليوم دراسة الفصل الثامن، وأتعلم فيه **طرائقَ مختلفةً لجمع الأعداد وطرحها**، وهذا نشاط يمكن أن ننفِّذه معًا.

مع وافر الحبّ، ابنكم / ابنتكم .....

وزارة التعليم
Ministry of Education
2023 - 1445

رابط الدرس الرقمي
www.ien.edu.sa

التَّهيئة

أُحَوِّطُ الإِشارةَ الصَّحِيحَةَ:

١ إِشَارَةُ الجَمْعِ: + − =

٢ إِشَارَةُ الطَّرْحِ: + − =

٣ إِشَارَةُ المُساوَاةِ: + − =

أَجْمَعُ أَو أَطْرَحُ:

٤
٤
+ ٠

٥
٦
− ٠

٦
٤
+ ١

٧
٩
− ٤

٨
٦
+ ٣

٩
٥
− ٤

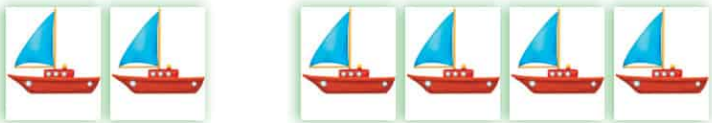

١٠ أَكْتُبُ جُمْلَةَ الجَمْعِ الَّتِي تُمَثِّلُ الصُّورَةَ:

..... ○ ..... ○ .....

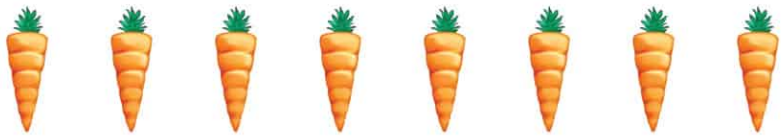

١١ أَضَعُ عَلامَةَ × عَلَى ٤ جَزَراتٍ ، ثُمَّ أَكْتُبُ جُمْلَةَ الطَّرْحِ:

..... ○ ..... ○ .....

وزارة التعليم
Ministry of Education
2023 - 1445

رابط الدرس الرقمي

www.ien.edu.sa

٨-١ الجَمْعُ بِالعَدِّ التَّصاعُدِيِّ

أَسْتَعِدُّ

فِكْرَةُ الدَّرْسِ

أَجِدُ نَاتِجَ الجَمْعِ بِالعَدِّ التَّصاعُدِيِّ.

المُفْرَداتُ

العَدُّ التَّصاعُدِيُّ

أَجْمَعُ بِطَرِيقَةِ **العَدِّ التَّصاعُدِيِّ**.

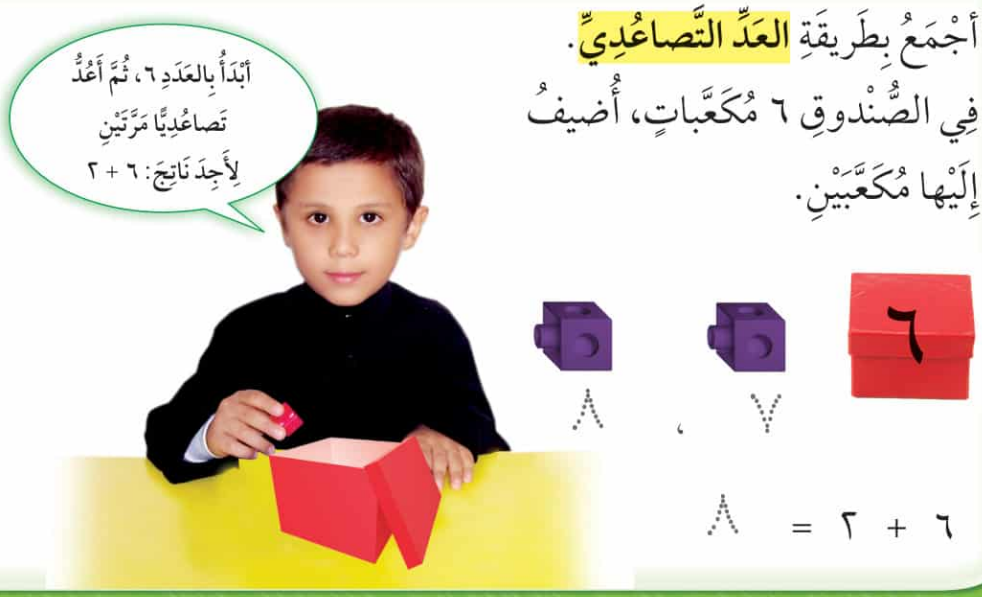

فِي الصُّنْدوقِ ٦ مُكَعَّباتٍ، أُضيفُ إِلَيْها مُكَعَّبَيْنِ.

٦ + ٢ = ٨

أَتَأَكَّدُ

أَسْتَعْمِلُ ، وَأَبْدَأُ بِالعَدَدِ الأَكْبَرِ، ثُمَّ أَعُدُّ تَصاعُدِيًّا لِأَجِدَ ناتِجَ الجَمْعِ:

١

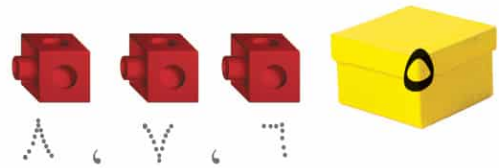

٥ + ٣ = ...

٢

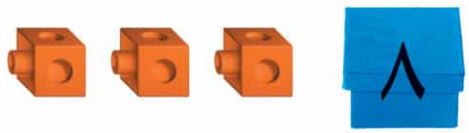

..... ، ..... ، .....

٣ + ٨ = ...

٣

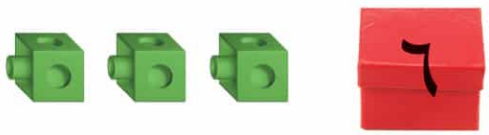

..... ، ..... ، .....

٣ + ٦ = ...

٤

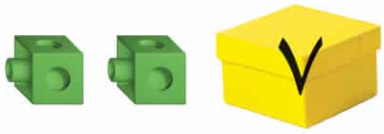

..... ، .....

٧ + ٢ = ...

٥ **أَتَحَدَّثُ** لِمَاذَا أَبْدَأُ بِالعَدَدِ الأَكْبَرِ عِنْدَمَا أَجْمَعُ بِطَرِيقَةِ العَدِّ التَّصاعُدِيِّ؟

وزارة التعليم
Ministry of Education
2023 - 1445

أَتَدَرَّبُ

أَسْتَعْمِلُ ، وَأَبْدَأُ بِالعَدَدِ الأَكْبَرِ، ثُمَّ أَعُدُّ تَصاعُدِيًّا لأَجِدَ ناتِجَ الجَمْعِ:

٦ ٩ + ٢ = ...	٧ ٤ + ٨ = ...	٨ ١ + ٨ = ...
٩ ٢ + ٣ = ...	١٠ ٩ + ١ = ...	١١ ١ + ٧ = ...
١٢ ٨ + ٢	١٣ ١ + ٤	١٤ ٥ + ٢
١٥ ٣ + ٩	١٦ ١ + ٢	١٧ ٤ + ٣

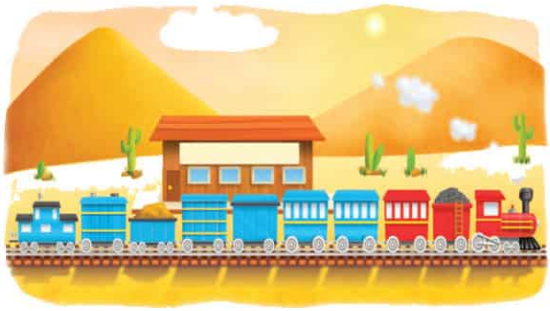

١٨ **أَكْتُبُ** أُوَضِّحُ كَيْفَ أَعُدُّ تَصاعُدِيًّا؛ لِأَجِدَ ناتِجَ ٣ + ٧ بالعَدِّ التَّصاعُدِيِّ.

.....

.....

نشاطٌ منزليٌّ

اطلب إلى طفلك أن يشرح لك كيف يجمع ٦ و ٣.

رابط الدرس الرقمي

www.ien.edu.sa

٨-٢ الجَمْعُ بِاسْتِعْمَالِ خَطِّ الأَعْدادِ

أَسْتَعِدُّ

فِكْرَةُ الدَّرْسِ

أَسْتَعْمِلُ خَطَّ الأَعْدادِ، لِأَجِدَ ناتِجَ الجَمْعِ.

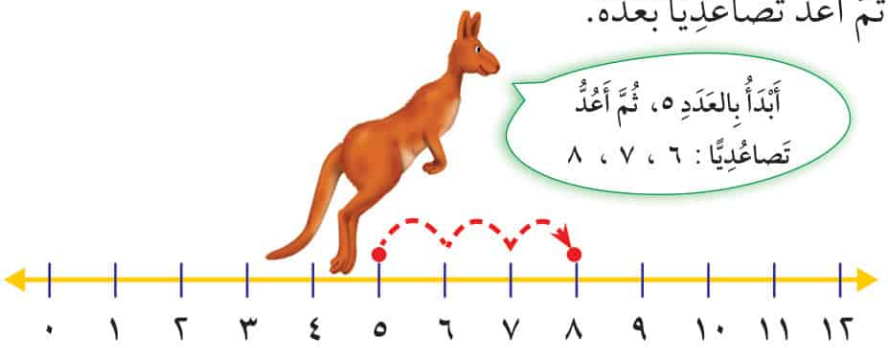

أَسْتَعملُ خَطَّ الأَعْدادِ لِأَجْمَعَ، أَبْدَأُ بِالعَدَدِ الأَكْبَرِ، ثُمَّ أَعُدُّ تَصاعُدِيًّا بَعْدَهُ.

٥ + ٣ = ٨

أَتَأَكَّدُ

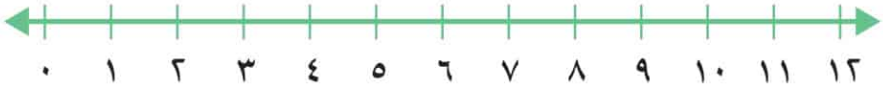

أَسْتَعْمِلُ خَطَّ الأَعْدادِ لِأَجِدَ ناتِجَ الجَمْعِ:

١ ٢ + ٦ = ٨

٢ ٨ + ٢ = ...

٣ ٤ + ١ = ...

٤ ٣ + ٦ = ...

٥ ٧ + ٣

٦ ٦ + ١

٧ ٨ + ٣

٨ ١ + ٩

٩ **أَتَحَدَّثُ** كَيْفَ أَسْتَعْمِلُ خَطَّ الأَعْدادِ فِي عَمَلِيَّةِ الجَمْعِ؟

وزارة التعليم
Ministry of Education
2023 - 1445

أَتَدَرَّبُ

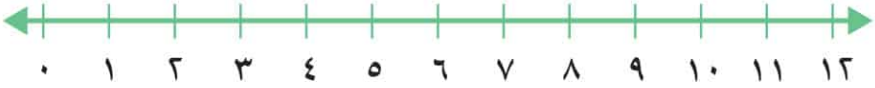

أَسْتَعْمِلُ خَطَّ الأَعْدادِ لأَجِدَ ناتِجَ الجَمْعِ:

١٠ ١ + ٤	١١ ٢ + ٧	١٢ ٩ + ٣	١٣ ٥ + ٢
١٤ ٤ + ٨	١٥ ١ + ٧	١٦ ٤ + ٢	١٧ ٦ + ٣

١٨ ٢ + ٣ = ... ١٩ ٣ + ٥ = ... ٢٠ ٢ + ٩ = ...

٢١ ١ + ٨ = ... ٢٢ ٤ + ٣ = ... ٢٣ ٣ + ٨ = ...

أَحُلُّ الْمَسْأَلَةَ

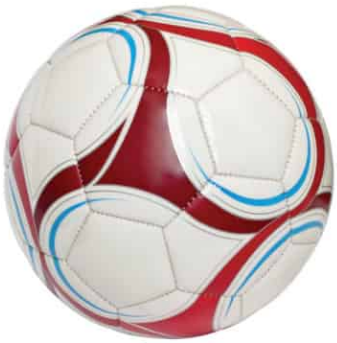

٢٤ **الحِسُّ العَدَدِيُّ:** مَعَ عمْرانَ ٧ كُراتِ قَدَمٍ، واشْتَرى كُرَتَيْنِ جَديدَتَيْنِ. كَمْ كُرَةً مَعَ عمْرانَ الآنَ؟

..... كُراتٍ.

نشاطٌ منزليٌّ

اطلب إلى طفلك أن يستعمل خطّ الأعداد ليجد ناتج ٥ + ٧ .

رابط الدرس الرقمي

www.ien.edu.sa

٨-٣ الطَّرْحُ بالعَدِّ التَّنازُلِيِّ

أَسْتَعِدُّ

فِكْرَةُ الدَّرْسِ

أَجِدُ نَاتِجَ الطَّرْحِ بِالعَدِّ التَّنازُلِيِّ.

المفردات

العَدُّ التَّنازُلِيُّ

أَطْرَحُ **بِالعَدِّ التَّنازُلِيِّ**.

٦ − ٢ = ؟

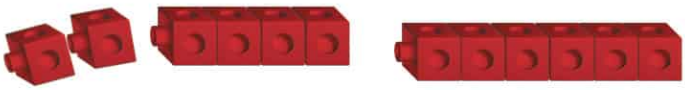

أَبْدَأُ العَدَّ بـ ٦، ثُمَّ أَعُدُّ مَرَّتَيْنِ تَنازُلِيًّا:

٦ ، ٥ ، ٤

أَتَأَكَّدُ

أَسْتَعْمِلُ ، وَأَعُدُّ تَنازُلِيًّا لِأَجِدَ نَاتِجَ الطَّرْحِ:

١ ٨ − ٣ = ○

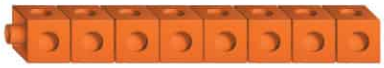

٨

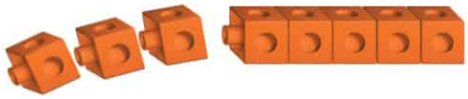

٨ ، ٧ ، ٦ ، ٥

٢ ٧ − ١ = ...

٧ ، .....

٣ ٤ − ٢ = ...

٤ ، ..... ، .....

٤ ٥ − ١ = ...

٥ ٧ − ٣ = ...

٦ ٨ − ٢ = ...

٧ ٥ − ٢ = ...

٨ **أَتَحَدَّثُ** لِمَاذَا أَعُدُّ تَنازُلِيًّا عِنْدَما أَطْرَحُ؟

وزارة التعليم
Ministry of Education
2023 - 1445

أَتَدَرَّبُ

أَسْتَعْمِلُ ، وَأَعُدُّ تَنَازُلِيًّا لِأَجِدَ نَاتِجَ الطَّرْحِ:

٩ ٦ − ٣ = ...

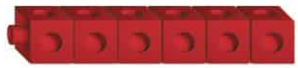

٦

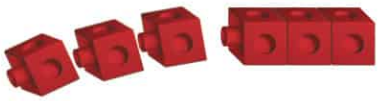

٦ ، ..... ، ..... ، .....

١٠ ١١ − ٢ = ...	١١ ١٢ − ٣ = ...	١٢ ٩ − ١ = ...
١٣ ١٠ − ٣ = ...	١٤ ٤ − ٣ = ...	١٥ ٦ − ١ = ...
١٦ ١١ − ٣ = ...	١٧ ٩ − ٣ = ...	١٨ ٣ − ٢ = ...

١٩ ١٠ − ١ = ☐	٢٠ ١٠ − ٢ = ☐	٢١ ٩ − ٢ = ☐	٢٢ ٨ − ١ = ☐

أَحُلُّ الْمَسْأَلَةَ

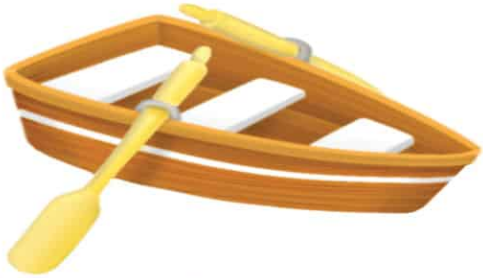

٢٣ **الحِسُّ العَدَدِيُّ:** فِي المِينَاءِ ١١ قَارِبًا.
إِذَا غَادَرَ ٥ مِنْها، فَكَمْ قَارِبًا بَقِيَ فِي المِينَاءِ؟

..... ◯ ..... ◯ .....

نشاطٌ منزليٌّ

اكتب الجملة ١٢ − ٤ = ... ثمَّ اطلب إلى طفلك أن يستعمل العد التنازلي ليجد ناتج الطرح.

أَسْتَعْمِلُ ، وَأَبْدَأُ بِالعَدَدِ الأَكْبَرِ، ثُمَّ أَعُدُّ تَصاعُدِيًّا لأَجِدَ ناتِجَ الجَمْعِ:

١ ٩ + ٤ = ...

٢ ٤ + ٣ = ...

أَسْتَعْمِلُ ، وأعُدُّ تَنازُلِيًّا لِأَجِدَ نَاتِجَ الطَّرْحِ:

٣ ٣ − ١ = ...

٤ ٧ − ٤ = ...

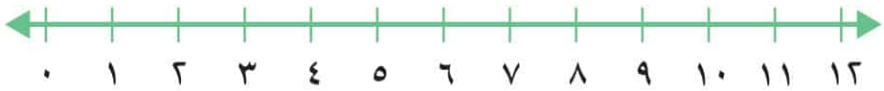

أَسْتَعْمِلُ خَطَّ الأَعْدَادِ لِأَجِدَ نَاتِجَ الجَمْعِ:

٥
٣
+ ٩
□

٦
٢
+ ٦
□

٧
٨
+ ١
□

٨ اشْتَرَى فَيصَلٌ ٧ قِصَصٍ، ثُمَّ اشْتَرَى أَخُوهُ ٣ قِصَصٍ أُخْرَى. كَمْ قِصَّةً اشْتَرَى فَيصَلٌ وَأَخُوه؟

..... ◯ ..... ◯ ..... قِصَصٍ.

٩ مَعَ نايفٍ ٦ رِيالاتٍ، أَعْطَى أَخَاهُ الصَّغيرَ ٣ مِنْها. كَمْ رِيالًا بَقِيَ مَعَهُ؟

..... ◯ ..... ◯ ..... رِيالاتٍ.

وزارة التعليم
Ministry of Education
2023 - 1445

مُرَاجَعَةٌ تَرَاكُمِيَّةٌ الفصلان ٧، ٨

أَكْتُبُ العَدَدَ المُنَاسِبَ في الفَراغِ:

١

جُزْءٌ	جُزْءٌ
.....	٨
الكُل	
١٠	

٢

جُزْءٌ	جُزْءٌ
٣	.....
الكُل	
٩	

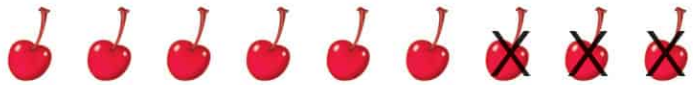

٣ أَكْتُبُ جُمْلَةَ الطَّرْحِ:

..... ◯ ..... ◯ ..... كرزاتٍ.

٤ عَلَى طَاوِلَةِ الطَّعَامِ طَبَقٌ فِيهِ ٦ حَبَّاتِ كَرَزٍ، أَكَلَتْ هِنْدُ حَبَّتَيْنِ مِنْهَا. كَمْ حَبَّةَ كَرَزٍ بَقِيَتْ فِي الطَّبَقِ؟ ..... حَبَّاتٍ.

أَكْتُبُ جُمْلَةَ الطَّرْحِ ..... ◯ ..... ◯ .....

أَطْرَحُ:

٥ ٨ − ٣ = ...

٦ ٧ − ٧ = ...

٧ ٦ − ٠ = ...

٨ ١٢ − ٤ = ...

٩
١١
− ٣

١٠
٦
− ١

وزارة التعليم
Ministry of Education
2023 - 1445

رابط الدرس الرقمي

www.ien.edu.sa

٨-٤

أَحُلُّ الْمَسْأَلَةَ
أَكْتُبُ جُمْلَةً عَدَدِيَّةً

فِكْرَةُ الدَّرْسِ

أَكْتُبُ جُمْلَةً عَدَدِيَّةً لِأَحُلَّ المَسْأَلَةَ.

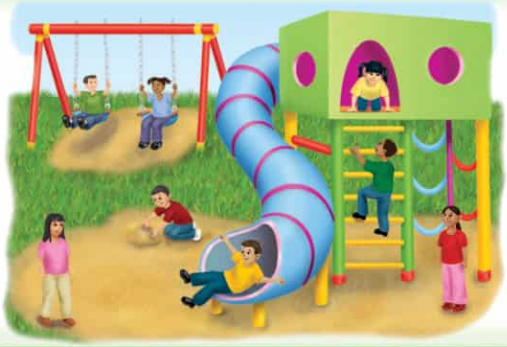

فِي الحَدِيقَةِ ٨ أَطْفالٍ.
عادَ ٥ مِنْهُمْ إِلى بُيُوتِهِمْ.
كَمْ طِفْلًا بَقِيَ فِي الحَدِيقَةِ؟

أَفْهَمُ

ما مُعْطَياتُ المَسْأَلَةِ؟ أَضَعُ خطًّا تَحْتَها.

مَا المَطْلوبُ مِنَ المَسْأَلَةِ؟ أُحوِّطُهُ.

أُخَطِّطُ

كَيْفَ سَأَحُلُّ المَسْأَلَةَ؟ أَكْتُبُ جُمْلَةً عَدَدِيَّةً.

أَحُلُّ

أَكْتُبُ جُمْلَةً عَدَدِيَّةً لِأَحُلَّ المَسْأَلَةَ.

بَقِيَ فِي الحَدِيقَةِ ..... أَطْفالٍ.

أَتَحَقَّقُ

هَلْ إِجابَتِي مَعْقُولَةٌ؟

وزارة التعليم
Ministry of Education
2023 - 1445

أَتَذَكَّرُ
أَفْهَمُ
أَخَطِّطُ
أَحُلُّ
أَتَحَقَّقُ

أُحاوِلُ

أَكْتُبُ الجُمْلَةَ العَدَدِيَّةَ لِأَحُلَّ المَسْأَلَتَينِ:

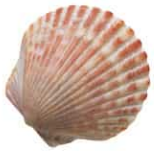

١ عَلَى الشّاطِئِ ١٢ مَحارَةً، سَحَبَتِ المِياهُ ٦ مِنْها.
كَمْ مَحارَةً بَقِيَتْ عَلَى الشّاطِئِ؟

..... ◯ ..... ◯ ..... مَحاراتٍ.

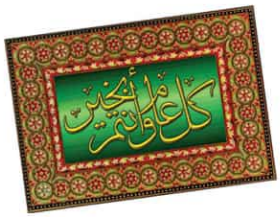

٢ مَعَ عَبْدِالعَزِيزِ ٩ بِطَاقَاتِ تَهْنِئَةٍ، أَعْطاهُ أَخُوهُ ٣ بِطَاقاتٍ.
كَمْ بِطَاقَةً أَصْبَحَتْ مَعَهُ؟

..... ◯ ..... ◯ ..... بِطاقَةً.

أَتَدَرَّبُ

أَكْتُبُ الجُمْلَةَ العَدَدِيَّةَ لِأَحُلَّ المَسْأَلَتَينِ:

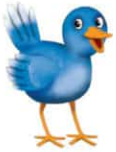

٣ عَلَى الشَّجَرَةِ ٥ طُيُورٍ ، انضَمَّ إِلَيْها ٦ طيور أُخْرى.
مَا عَدَدُ الطُّيُورِ عَلى الشَّجَرةِ؟

..... ◯ ..... ◯ ..... طَائِرًا.

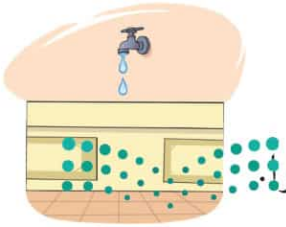

٤ تَسْتَهْلِكُ أُسْرَةٌ ١٢لِتْرًا مِنَ المَاءِ فِي السَّاعَةِ الوَاحِدَةِ، ثم قَرَّرَتْ أَنْ تَقْتَصِدَ بِحَيْثُ تَسْتَهْلِكُ ٩ لترات من المَاءِ فِي السَّاعَةِ الوَاحِدَةِ، كَمْ لِتْرًا وَفَّرَتْ؟

..... ◯ ..... ◯ ..... لترًا.

نشاطٌ منزليٌّ

أعطِ طفلك مسائل طرحٍ عن أشياء في المنزل، ثمّ اطلب إليه كتابة الجملة العدديّة المناسبة لحلِّ تلك المسائل.

رابط الدرس الرقمي

www.ien.edu.sa

٨-٥ الطَّرْحُ بِاسْتِعْمالِ خَطِّ الأَعْدادِ

أَسْتَعِدُّ

فِكْرَةُ الدَّرْسِ

أَسْتَعْمِلُ خَطَّ الأَعْدادِ لأَجِدَ ناتِجَ الطَّرْحِ.

أَسْتَعْمِلُ خَطَّ الأَعدادِ لأَطْرَحَ.

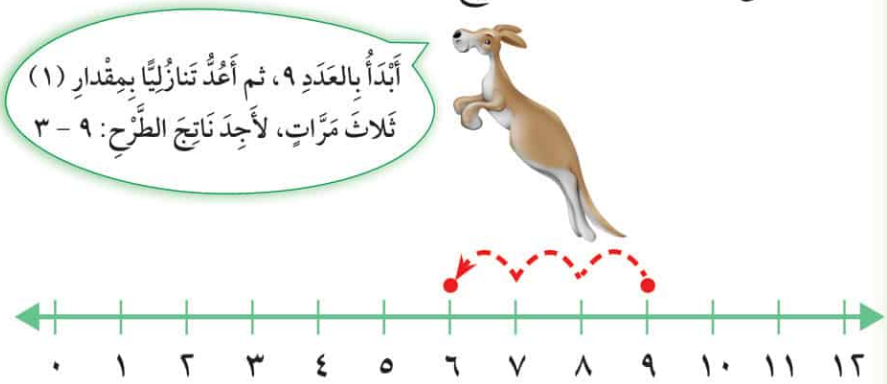

٩ - ٣ = ...

أَتَأَكَّدُ

أَسْتَعْمِلُ خَطَّ الأَعْدادِ لأَجِدَ ناتِجَ الطَّرْحِ:

١ ٨ - ٢ = ...

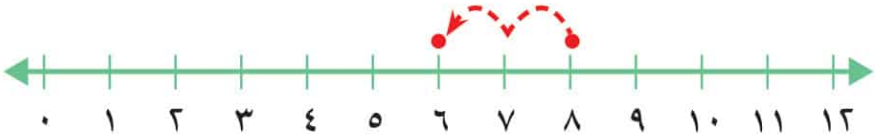

٢ ١٠ - ٣ = ...

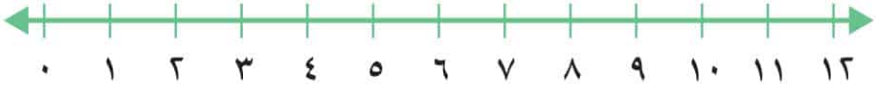

٣ ٥ - ١ = ...

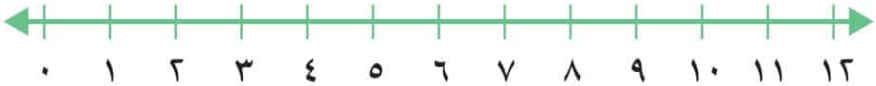

٤ **أَتَحَدَّثُ** كَيْفَ أَسْتَعْمِلُ خَطَّ الأَعدادِ فِي عَمَلِيَّةِ الطَّرْحِ؟

وزارة التعليم
Ministry of Education
2023 - 1445

يدويات

أَتَدَرَّبُ

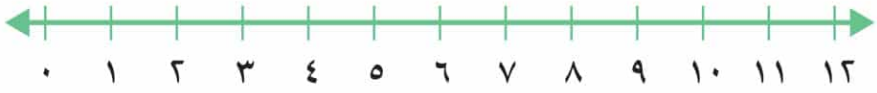

أَسْتَعْمِلُ خَطَّ الأَعْدادِ لأَجِدَ ناتِجَ الطَّرْحِ:

٥ ٥ − ٣ =

٦ ٨ − ١ =

٧ ١٠ − ٢ =

٨ ٧ − ٣ =

٩ ١١ − ٢ =

١٠ ٤ − ٣ =

١١ ٧ − ٢ = ...

١٢ ٩ − ١ = ...

١٣ ١٢ − ٢ = ...

مِلَفُّ البَيَانَاتِ

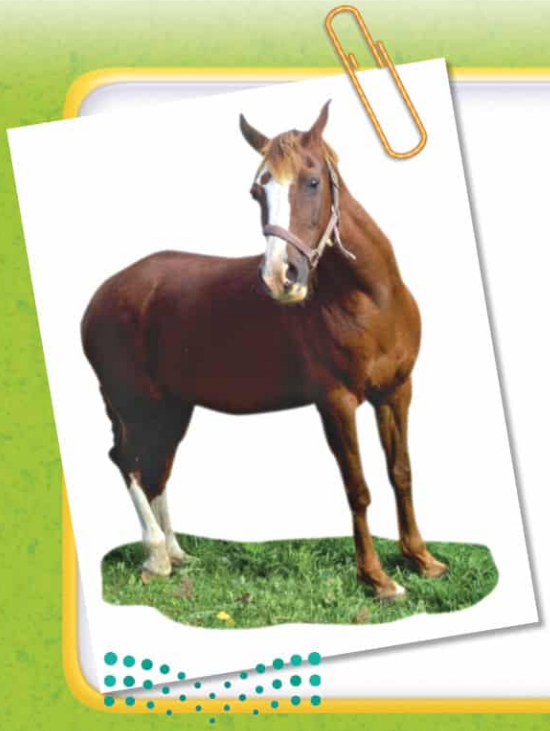

يَمْتازُ الحِصانُ العَرَبِيُّ بِالجَمالِ وَالشَّجاعَةِ وَالرَّشاقَةِ، فَضْلًا عَنِ الوَجْهِ الصَّغيرِ الجَميلِ، وَالعَيْنَيْنِ الواسِعَتَيْنِ، وَالأُذُنَيْنِ الصَّغيرَتَيْنِ.

١٤ فِي أَحَدِ الحُقولِ ١٢ حِصانًا، ٣ مِنْها بُنِّيَّةُ اللَّوْنِ. ما عَدَدُ الأَحْصِنَةِ غَيْرِ البُنِّيَّةِ؟

..... − ..... = ...

نشاطٌ منزليٌّ

اطلب إلى طفلك أن يستعمل خطَّ الأعداد ليجد ناتج الطرح ١٢−٦

وزارة التعليم
Ministry of Education
2023 - 1445

هيّا بنا نلعب

أَلْعَبُ مَعَ الجَمْعِ وَالطَّرْحِ

الجَمْعُ وَالطَّرْحُ

مَوادُّ اللُّعْبَةِ

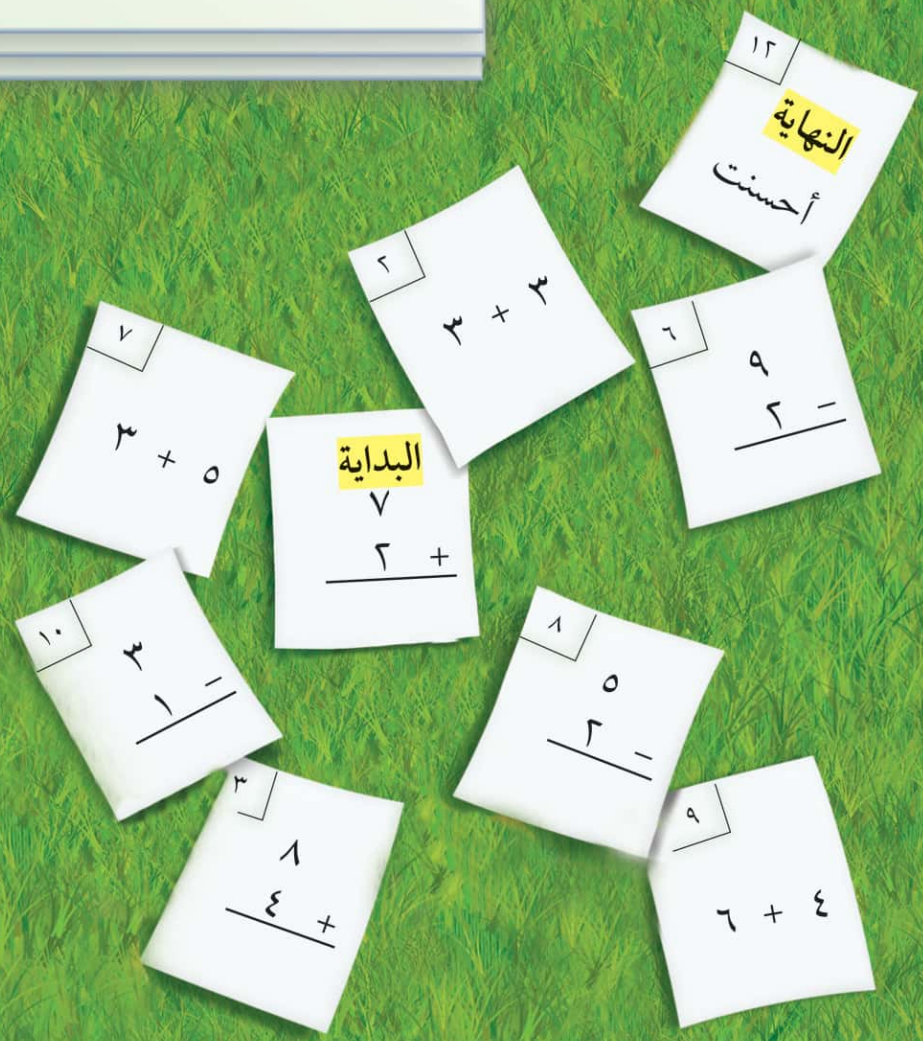

أَلْعَبُ مَعَ زَمِيلِي

- أَضْغَطُ المُؤَقِّتَ.
- أَخْتَارُ أَوْ وَأَضَعُهَا عَلَى بِطَاقَةِ البِدَايَةِ، ثُمَّ أَجِدُ النَّاتِجَ.
- أَبْحَثُ عَنِ النَّاتِجِ فِي الزَّوَايَا العُلْوِيَّةِ اليُسْرَى مِنَ البِطَاقَاتِ الأُخْرَى.
- أُحَرِّكُ أَوْ إِلَى البِطَاقَةِ الجَدِيدَةِ، ثُمَّ أَجِدُ النَّاتِجَ.
- أُكَرِّرُ الخُطُوَاتِ السَّابِقَةَ، حَتَّى أَصِلَ إِلَى بِطَاقَةِ النِّهَايَةِ.
- الفَائِزُ مَنْ يَصِلُ إِلَى بِطَاقَةِ النِّهَايَةِ فِي وَقْتٍ أَقْصَرَ.

وزارة التعليم
Ministry of Education
2023 - 1445

أَبْدَأُ بِالعَدَدِ الأَكْبَرِ، ثُمَّ أَعُدُّ تَصاعُدِيًّا لِأَجِدَ ناتِجَ الجَمْعِ، أو أَعُدُّ تَنازُلِيًّا لِأَجِدَ نَاتِجَ الطَّرْحِ:

١ ٢ + ٥ = ☐

٢ ٥ + ٤ = ☐

٣ ٧ + ٣ = ☐

٤ ١٠ − ٣ = ☐

٥ ٩ + ٢ = ☐

٦ ١١ − ٢ = ☐

٧ ٢ + ٦ = ☐

٨ ٤ + ٢ = ☐

٩ ٦ − ٢ = ☐

١٠ ٣ + ٨ = ☐

١١ ٦ + ١ = ☐

١٢ ٢ + ٧ = ☐

١٣ ٩ − ١ = ☐

١٤ ٥ − ٣ = ☐

وزارة التعليم
Ministry of Education
2023 - 1445

اخْتِبارُ الفَصْلِ ٨

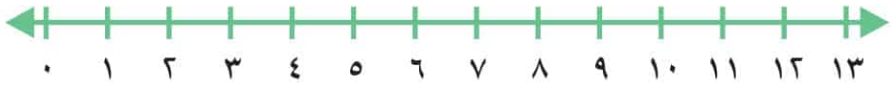

أَسْتَعْمِلُ خَطَّ الأَعْدادِ لِأَجِدَ ناتِجَ الجَمْعِ:

١ ٣ + ٧ = ☐

٢ ٤ + ٩ = ☐

٣ ٨ + ٥ = ☐

أُحَوِّطُ العَدَدَ الأَكْبَرَ، ثُمَّ أَجْمَعُ العَدَدَيْنِ بِالعَدِّ التَّصاعُدِيِّ:

٤ ٢ + ٥ = ...

٥ ٩ + ٣ = ...

٦ ٢ + ٨ = ...

أَطْرَحُ بِالعَدِّ التَّنازُلِيِّ:

٧ ٧ − ٦ = ...

٨ ٩ − ٢ = ...

٩ ٨ − ١ = ...

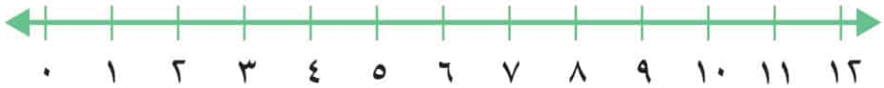

أَسْتَعْمِلُ خَطَّ الأَعْدادِ لِأَجِدَ ناتِجَ الطَّرْحِ:

١٠ ٥ − ٢ = ...

١١ ٨ − ٤ = ...

١٢ ٧ − ١ = ...

١٣ ١٠ − ٥ = ...

١٤ ٥ − ٢ = ...

١٥ ١٢ − ٦ = ...

وزارة التعليم
Ministry of Education
2023 - 1445

أَجْمَعُ أَوْ أَطْرَحُ:

١٦ ٤ + ٤	١٧ ١٠ − ٤	١٨ ٥ + ٦
١٩ ١١ − ٤	٢٠ ٦ + ٧	٢١ ٨ − ٣

أَحُلُّ الْمَسْأَلَةَ

أَكْتُبُ الجُمْلَةَ العَدَدِيَّةَ لِأَحُلَّ المَسْأَلَتَيْنِ:

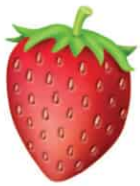

٢٢ فِي الطَّبَقِ ٦ حَبَّاتِ فَراولَةٍ ، أَكَلَتْ لَيْلَى ٣ مِنْهَا. كَمْ حَبَّةً بَقِيَتْ؟

..... ◯ ..... ◯ .....

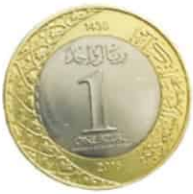

٢٣ مَعَ عَائِشَةَ ٩ رِيَالَاتٍ، وأَعْطَاهَا أَبُوهَا ٣ رِيَالَاتٍ. كم رِيَالًا أَصْبَحَ مَعَهَا ؟

..... ◯ ..... ◯ .....

وزارة التعليم
Ministry of Education
2023 - 1445

أَخْتَارُ الإِجَابَةَ الصَّحِيحَةَ:

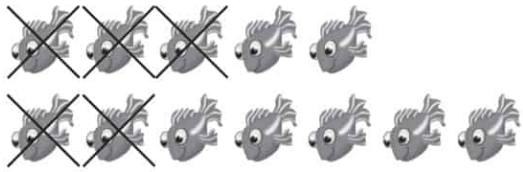

١ الجُمْلَةُ الَّتي تُمَثِّلُ الشَّكْلَ هِيَ:

○ ١٢ − ٥ = ٧ ○ ١١ − ٥ = ٦

○ ١٢ − ٣ = ٩ ○ ٧ + ٥ = ١٢

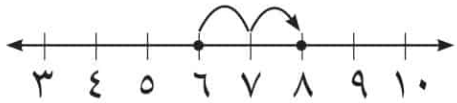

٢ الجُمْلَةُ الَّتي تُمَثِّلُ الشَّكْلَ هِيَ:

○ ٦ + ٣ = ٩ ○ ٢ + ٨ = ١٠

○ ٧ + ٢ = ٩ ○ ٦ + ٢ = ٨

٣ الشَّكْلُ الَّذي يُمَثِّلُ الجُمْلَةَ ٥ − ٠ = ٥ هُوَ:

○ 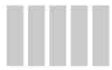 ○ 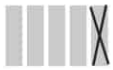

○ 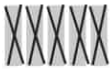 ○ 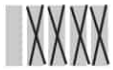

٤ العَدَدُ النَّاقِصُ هَوَ:

جُزْءٌ	جُزْءٌ
٧	.....
الكُل	
١٠	

○ ٣ ○ ٤

○ ٧ ○ ١٠

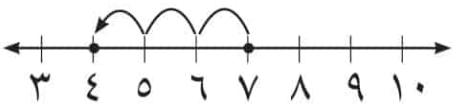

٥ الجُمْلَةُ الَّتي تُمَثِّلُ الشَّكْلَ هِيَ:

○ ٤ − ٣ = ١ ○ ٥ − ١ = ٤

○ ٧ − ٣ = ٤ ○ ٧ − ٤ = ٣

٦ ٣ + ٢ = _____

٣ ٤ ٥ ٦

○ ○ ○ ○

وزارة التعليم
Ministry of Education
2023 - 1445

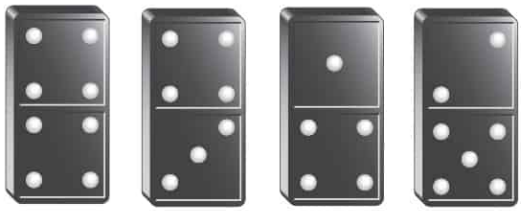

٧ الشَّكْلُ الَّذي يُمَثِّلُ الجُمْلَةَ
١ + ٤ = ٥ هُوَ:

٨ ٣ + ٦ = _____

٧ ٨ ٩ ١٠

٩ ٨
− ٥
□

٣ ٤ ٥ ٦

١٠ ٩ − ٣ = □

٣ ٤ ٥ ٦

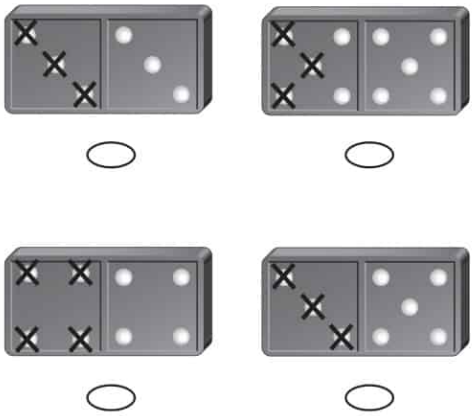

١١ الشَّكْلُ الَّذي يُمَثِّلُ الجُمْلَةَ
٨ − ٤ = ٤ هُوَ:

١٢ لَدَى هِنْدَ ٥ دَفَاتِرَ، وَلَدَى رَنَا دَفْتَرانِ. مَا عَدَدُ الدَّفَاتِرِ جَمِيعِهِا؟

..... دَفَاتِرٍ.

١٣ فِي الطَّبَقِ ٨ بَيْضَاتٍ، كُسِرَ مِنْها ٣ بَيْضَاتٍ. كَمْ بَيْضَةً بَقِيَتْ؟

..... بيضات.

وزارة التعليم
Ministry of Education
2023 - 1445